Endarko, dkk.

FISIKA

JILID 3

untuk
Sekolah Menengah Kejuruan
Teknologi

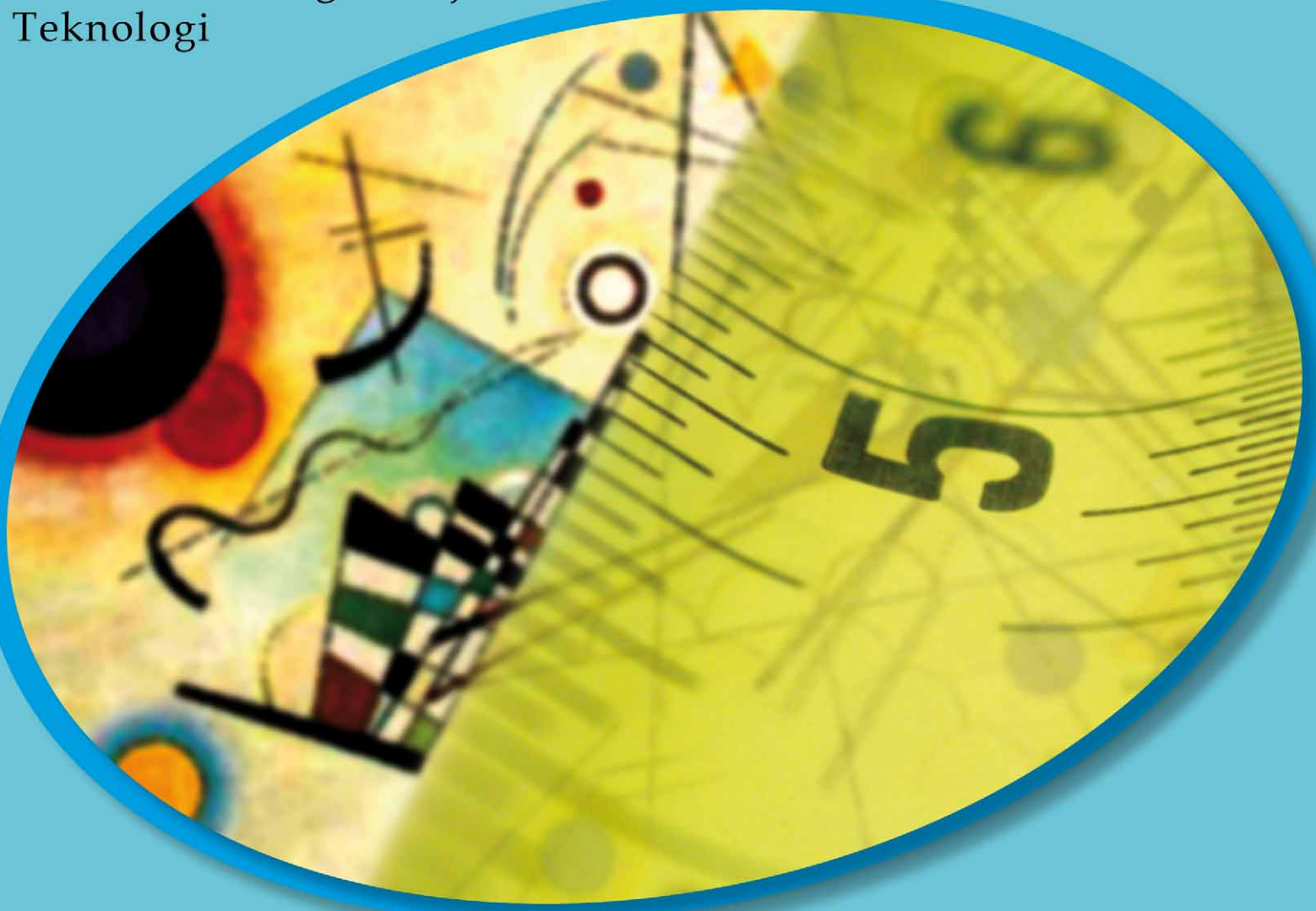

Direktorat Pembinaan Sekolah Menengah Kejuruan
Direktorat Jenderal Manajemen Pendidikan Dasar dan Menengah
Departemen Pendidikan Nasional

Endarko, dkk.

FISIKA SMK TEKNOLOGI JILID 2

untuk SMK Teknologi

Endarko, dkk

FISIKA JILID 3
UNTUK SMK TEKNOLOGI

SMK

Direktorat Pembinaan Sekolah Menengah Kejuruan
Direktorat Jenderal Manajemen Pendidikan Dasar dan Menengah
Departemen Pendidikan Nasional

Hak Cipta pada Departemen Pendidikan Nasional
Dilindungi Undang-undang

FISIKA JILID 3
UNTUK SMK TEKNOLOGI

Untuk SMK

Penulis : Endarko
Melania Suweni Muntini
Lea Prasetio
Heny Faisal
Editor : Darminto
Perancang Kulit : Tim

Ukuran Buku : 17,6 x 25 cm

END ENDARKO
f Buku Ajar Fisika Jilid 3 untuk SMK Teknologi /oleh Endarko, Melania Suweni Muntini, Lea Prasetio, Heny Faisal ---- Jakarta : Direktorat Pembinaan Sekolah Menengah Kejuruan, Direktorat Jenderal Manajemen Pendidikan Dasar dan Menengah, Departemen Pendidikan Nasional, 2008.
xi. 211 hlm
Daftar Pustaka : A1-A2
Glosarium : B1-B7
ISBN : 978-602-8320-29-0

Diterbitkan oleh
Direktorat Pembinaan Sekolah Menengah Kejuruan
Direktorat Jenderal Manajemen Pendidikan Dasar dan Menengah
Departemen Pendidikan Nasional
Tahun 2008

KATA SAMBUTAN

Puji syukur kami panjatkan kehadirat Allah SWT, berkat rahmat dan karunia Nya, Pemerintah, dalam hal ini, Direktorat Pembinaan Sekolah Menengah Kejuruan Direktorat Jenderal Manajemen Pendidikan Dasar dan Menengah Departemen Pendidikan Nasional, telah melaksanakan kegiatan penulisan buku kejuruan sebagai bentuk dari kegiatan pembelian hak cipta buku teks pelajaran kejuruan bagi siswa SMK. Karena buku-buku pelajaran kejuruan sangat sulit di dapatkan di pasaran.

Buku teks pelajaran ini telah melalui proses penilaian oleh Badan Standar Nasional Pendidikan sebagai buku teks pelajaran untuk SMK dan telah dinyatakan memenuhi syarat kelayakan untuk digunakan dalam proses pembelajaran melalui Peraturan Menteri Pendidikan Nasional Nomor 45 Tahun 2008 tanggal 15 Agustus 2008.

Kami menyampaikan penghargaan yang setinggi-tingginya kepada seluruh penulis yang telah berkenan mengalihkan hak cipta karyanya kepada Departemen Pendidikan Nasional untuk digunakan secara luas oleh para pendidik dan peserta didik SMK. Buku teks pelajaran yang telah dialihkan hak ciptanya kepada Departemen Pendidikan Nasional ini, dapat diunduh (*download*), digandakan, dicetak, dialihmediakan, atau difotokopi oleh masyarakat. Namun untuk penggandaan yang bersifat komersial harga penjualannya harus memenuhi ketentuan yang ditetapkan oleh Pemerintah. Dengan ditayangkan *soft copy* ini diharapkan akan lebih memudahkan bagi masyarakat khsusnya para pendidik dan peserta didik SMK di seluruh Indonesia maupun sekolah Indonesia yang berada di luar negeri untuk mengakses dan memanfaatkannya sebagai sumber belajar.

Kami berharap, semua pihak dapat mendukung kebijakan ini. Kepada para peserta didik kami ucapkan selamat belajar dan semoga dapat memanfaatkan buku ini sebaik-baiknya. Kami menyadari bahwa buku ini masih perlu ditingkatkan mutunya. Oleh karena itu, saran dan kritik sangat kami harapkan.

Jakarta, 17 Agustus 2008
Direktur Pembinaan SMK

KATA PENGANTAR

Seiring dengan dibukanya peluang bagi semua siswa lulusan dari berbagai jenis sekolah menengah, baik yang bersifat sekolah menengah umum, kejuruan ataupun keagamaan, serta tidak ada lagi pembedaan terhadap kelompok IPA, IPS ataupun kelompok Bahasa, agar siswa lulusannya dapat berkompetisi masuk di perguruan tinggi, maka sebagai konsekuensinya adalah pemerintah harus menyediakan, mengelola dan membina terhadap fasilitas software maupun hardware untuk sekolah menengah kejuruan dan sekolah menengah keagamaan yang mengalami ketertinggalan dibandingkan dengan sekolah menengah umum, akibat adanya perubahan kebijakan tersebut.

Dalam upaya peningkatan kualitas pendidikan dan pengajaran mata pelajaran Fisika untuk Sekolah Menengah Kejuruan (SMK) se Indonesia, maka pihak Direktorat Pendidikan Sekolah Menengah dan Kejuruan melakukan kerjasama dengan salah satu perguruan tinggi teknik dalam hal ini Institut Teknologi Sepuluh Nopember Surabaya (ITS). Karena ITS telah memiliki pengalaman dalam membina mahasiswa baru yang berasal dari kelompok sekolah menengah kejuruan untuk ikut program pembenahan tersebut.

Pencanangan tahun 2015 oleh pemerintah agar perbandingan jumlah siswa SMU terhadap SMK adalah 30 prosen dibanding 70 prosen, yaitu terbalik dari kondisi sekarang, merupakan langkah yang harus diikuti dengan berbagai pembenahan. Pembenahan dapat dimulai dari penyediaan buku ajar yang berbahan baku standar, lengkap dan disajikan secara lebih populer, yaitu mudah dipahami. Permasalahan di lapangan adalah keberagaman sistem pengelolaan sekolah menengah kejuruan di berbagai daerah sudah lama dilepas dengan porsi kurikulum terbesarnya pada muatan lokal, dengan spesialisasi yang terlalu sempit, karena kebijakan bahwa SMK harus padu dan terkait dengan kebutuhan lingkungan (industri) terdekatnya.

Dalam pelaksanaan pengajaran mata pelajaran Fisika, pada umumnya para guru SMK, belum mempunyai pedoman yang seragam dan tegas. Tiap SMK memiliki arahan tersendiri. Guru lebih memilih untuk meracik sendiri materi yang akan diberikan kepada siswanya dari berbagai buku fisika yang teersedia. Untuk SMK berkualitas, seringkali terjebak dalam “standar kurikulum” yang disesuikan dengan selera industri pemakai tenaga lulusannya.

Program penyediaan buku, selalu dibarengi dengan pernyesuaian lamanya waktu yang dibutuhkan untuk pelaksanan di lapangan, penyiapan guru pengajarnya, upaya mendapatkan umpan balik, revisi buku dan pembakuan kurikulum. Diharapkan semua

program hendaknya dapat dijalankan dengan tanpa mendikte ataupun dengan pemaksaan, karena harus mengejar target waktu agar cepat terselesaikan, sedangkan di lapangan masih dibutuhkan suatu panduan yang lebih implementatif dan aplikatif. Hal ini mengingat SMK telah berjalan dengan budaya dan mapan dengan lingkungannya. Perubahan hendaknya secara bertahap dan dengan kesadaran institusinya serta sesuai tuntutan lingkungan dan lapangan kerja lulusannya.

Demikian kami sampaikan penghargaan dan terima kasih yang sebesar–besarnya kepada Direktorat Pendidikan Sekolah Menengah dan Kejuruan Depdiknas atas terselenggaranya kerjasama ini, sehingga menggugah kesadaran para guru dan dosen akan tanggung jawabnya terhadap kualitas pendidikan di Sekolah Menengah Kejuruan, semoga Allah SWT membalas dedikasi dan amal baik tersebut.

Tim Penyusun

DAFTAR ISI

KATA PENGANTAR ii
DAFTAR ISI iv

BUKU JILID 1
BAB 1 1
BESARAN DAN SATUAN 1
1.1 BESARAN DAN SATUAN 3
1.2 STANDAR SATUAN BESARAN 5
1.3 MACAM ALAT UKUR 8
1.4 KONVERSI SATUAN 15
1.5 DIMENSI 17
1.6 ANGKA PENTING 19
1.7 NOTASI ILMIAH (BENTUK BAKU) 21
1.8 PENGUKURAN 21
1.9 VEKTOR 26
1.10 RANGKUMAN 35
1.11 TUGAS MANDIRI 35
1.12. SOAL UJI KOMPETENSI 37
BAB 2 42
MENERAPKAN HUKUM GERAK DAN GAYA 42
2.1 GERAK DAN GAYA 47
2.2 GERAK LURUS BERATURAN (GLB) 48
2.3 GERAK LURUS BERUBAH BERATURAN (GLBB) 50
2.4 HUKUM - HUKUM NEWTON TENTANG GERAK 56
2.5 GERAK BENDA YANG DIHUBUNGKAN DENGAN KATROL 61
2.6 BENDA BERGERAK PADA BIDANG MIRING 62
2.7 GAYA GESEK 62
2.8 GERAK MELENGKUNG 66
2.9 KEGIATAN 75
2.10 RANGKUMAN 76
2. 11 SOAL UJI KOMPETENSI 77
BAB 3 85

DINAMIKA ROTASI DAN KESETIMBANGAN BENDA TEGAR 85
3.1 DINAMIKA ROTASI 87
3.2. KECEPATAN DAN PERCEPATAN ANGULAR 88
3.3. TORSI DAN MOMEN INERSIA 91
3.4. PEMECAHAN MASALAH DINAMIKA ROTASI DENGAN HUKUM KEKEKALAN ENERGI MEKANIK 97
3.5. HUKUM KEKEKALAN MOMENTUM SUDUT 101
3.6 KESETIMBANGAN BENDA 103
3.7 RANGKUMAN 109
3.8 SOAL KOMPETENSI 110
BAB 4 113
USAHA DAN ENERGI 113
4.1 USAHA 115
4.2 DAYA 119
4.3 KONSEP ENERGI 120
4.4 ENERGI MEKANIK 122
4.5 KERJA OLEH GAYA KONSERVATIF DAN OLEH GAYA NON-KONSERVATIF 124
4.6 KEGIATAN 126
4.7 RANGKUMAN 127
4.8 SOAL UJI KOMPETENSI 128
BAB 5 131
MOMENTUM DAN IMPULS 131
5.1 PENGERTIAN MOMENTUM DAN IMPULS 133
5.2 IMPULS SEBAGAI PERUBAHAN MOMENTUM 134
5.3 HUKUM KEKEKALAN MOMENTUM 135
5.4 TUMBUKAN 137
5.5 KEGIATAN 139
5.6 RANGKUMAN 140
BAB 6 143
SIFAT MEKANIK BAHAN 143
6.1. SIFAT MEKANIK BAHAN 145
6.2 RANGKUMAN 160
6.3 SOAL UJI KOMPETENSI 162

BUKU JILID 2

BAB 7 165
SUHU DAN KALOR 165
7.1 PENGUKURAN TEMPERATUR 167

7.2 TEMPERATUR GAS IDEAL, TERMOMETER CELCIUS, DAN TERMOMETER FAHRENHEIT 168
7.3 ASAS BLACK DAN KALORIMETRI 169
7.4 HANTARAN KALOR. 170
BAB 8 181
DINAMIKA FLUIDA..... 181
A. FLUIDA STATIS 183
B. TEGANGAN PERMUKAAN DAN VISKOSITAS ZAT CAIR 192
C. FLUIDA DINAMIS..... 196
BAB 9 213
TERMODINAMIKA 213
9.1 SISTEM, KEADAAN SISTEM, DAN KOORDINAT TERMODINAMIKA 215
9.2 KEADAAN SETIMBANG 216
9.3 HUKUM TERMODINAMIKA KE NOL DAN TEMPERATUR 217
9.4 PERSAMAAN KEADAAN..... 224
9.5 PERSAMAAN KEADAAN GAS IDEAL..... 225
9.6 DIAGRAM PT, DIAGRAM PV, DAN PERMUKAAN *PVT* UNTUK ZAT MURNI 226
9.7 DIAGRAM PV, DIAGRAM PT, DAN PERMUKAAN PVT UNTUK GAS IDEAL 227
9.8 KERJA..... 228
9.10 KERJA PADA PROSES IRREVERSIBLE (TAK REVERSIBLE) 229
9.11 KALOR DAN HUKUM TERMODINAMIKA I 231
BAB 10..... 261
GETARAN, GELOMBANG DAN BUNYI..... 261
10.1 HAKEKAT GETARAN 263
10.2. FORMULASI GETARAN 271
10.3 ENERGI GETARAN 273
10.4 HAKEKAT GELOMBANG 282
10.5 KECEPATAN RAMBAT GELOMBANG 287
10.6 PERSAMAAN GELOMBANG..... 291
10.7 GELOMBANG BUNYI 293
10.8 EFEK DOPPLER..... 301
10.9 RANGKUMAN 304
10.10 SOAL / UJI KOMPETENSI..... 305
BAB 11..... 309

MEDAN MAGNET 309
11.1 INDUKSI MAGNET 312
11.2 MEDAN MAGNET OLEH ARUS LISTRIK 315
11.3 INDUKSI MAGNET OLEH KAWAT LINGKARAN. 317
11.4 INDUKSI MAGNET OLEH SOLENOIDA. 319
11.5 INDUKSI MAGNET OLEH TOROIDA. 320
11.6 GERAK MUATAN LISTRIK DAN MEDAN MAGNET 321
11.7 KUMPARAN DALAM MEDAN MAGNET 323
11.8 PEMAKAIAN MEDAN MAGNET 326
11.9 ALAT-ALAT UKUR LISTRIK 329
11.10 GELOMBANG ELEKTROMAGNETIK 331
11.11 UJI KOMPETENSI 336

BUKU JILID 3

BAB 12 341
OPTIKA GEOMETRI 341
12.1. OPTIKA GEOMETRI 344
12.2. SIFAT GELOMBANG DARI CAHAYA 370
12.3. ALAT-ALAT OPTIK 376
12.4. PERCOBAAN 388
12.5. SOAL UJI KOMPETENSI 389
12.6. RANGKUMAN 390
12.7. SOAL-SOAL 393
BAB 13 397
LISTRIK STATIS DAN DINAMIS 397
13.1 URAIAN DAN CONTOH SOAL 399
13.2 MUATAN LISTRIK 399
13.3. HUKUM COULOMB 400
13.4 MEDAN LISTRIK 406
13.5 KUAT MEDAN LISTRIK 408
13.6 HUKUM GAUSS 412
13.7 POTENSIAL DAN ENERGI POTENSIAL 417
13.8 KAPASITOR 420
13.9 UJI KOMPETENSI 434
BAB 14 437
RANGKAIAN ARUS SEARAH 437
14.1 ARUS SEARAH DALAM TINJAU MIKROSKOPIS ... 440
14.2 HUKUM OHM 446
14.3 GGL DAN RESISTANSI DALAM 447
14.4 HUKUM KIRCHHOFF 450
14.5 SAMBUNGAN RESISTOR 453

14.6 RANGKUMAN 478
14.7 SOAL UJI KOMPETENSI 479
BAB 15 487
ARUS BOLAK BALIK 487
15.1 RESISTOR DALAM RANGKAIAN SUMBER TEGANGAN SEARAH 490
15.2 GEJALA PERALIHAN PADA INDUKTOR 491
15.3 GEJALA TRANSIEN PADA KAPASITOR 494
15.4. SUMBER TEGANGAN BOLAK BALIK 501
15.5. RESISTOR DALAM RANGKAIAN SUMBER TEGANGAN BOLAK BALIK 502
15.6. NILAI ROOT–MEANS–SQUARED (RMS) UNTUK TEGANGAN DAN ARUS BOLAK BALIK 504
15.7. DAYA DALAM RANGKAIAN ARUS BOLAK BALIK .. 505
15.8. INDUKTOR DALAM RANGKAIAN ARUS BOLAK BALIK 506
15.9. RANGKAIAN *RLC*–SERI 510
15.10 IMPEDANSI 511
15.11 PERUMUSAN IMPEDANSI RANGKAIAN *RL*–SERI 515
15.12 PERUMUSAN IMPEDANSI RANGKAIAN *RC*–SERI 515
15.13 PERUMUSAN IMPEDANSI RANGKAIAN *RLC*–SERI 518
15.14 RESONANSI PADA RANGKAIAN *RLC*–SERI 519
15.15 RINGKASAN RANGKAIAN *RLC*–SERI DALAM ARUS BOLAK BALIK 521
15.16. SOAL UJI KOMPETENSI 529
15.17 RANGKUMAN 534

LAMPIRAN A DAFTAR PUSTAKA
LAMPIRAN B GLOSARIUM

BAB 12
OPTIKA GEOMETRI

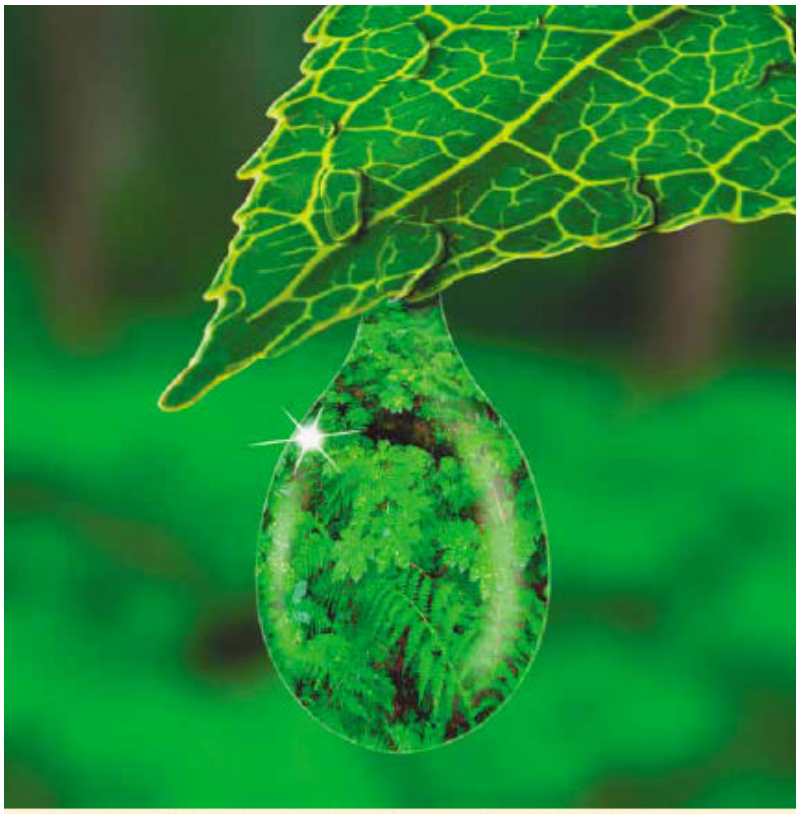

▲ *The light rays coming from the leaves in the background of this scene did not form a focused image on the film of the camera that took this photograph. Consequently, the background appears very blurry. Light rays passing though the raindrop, however, have been altered so as to form a focused image of the background leaves on the film. In this chapter, we investigate the formation of images as light rays reflect from mirrors and refract through lenses. (Don Hammond/CORBIS)*

PETA KONSEP

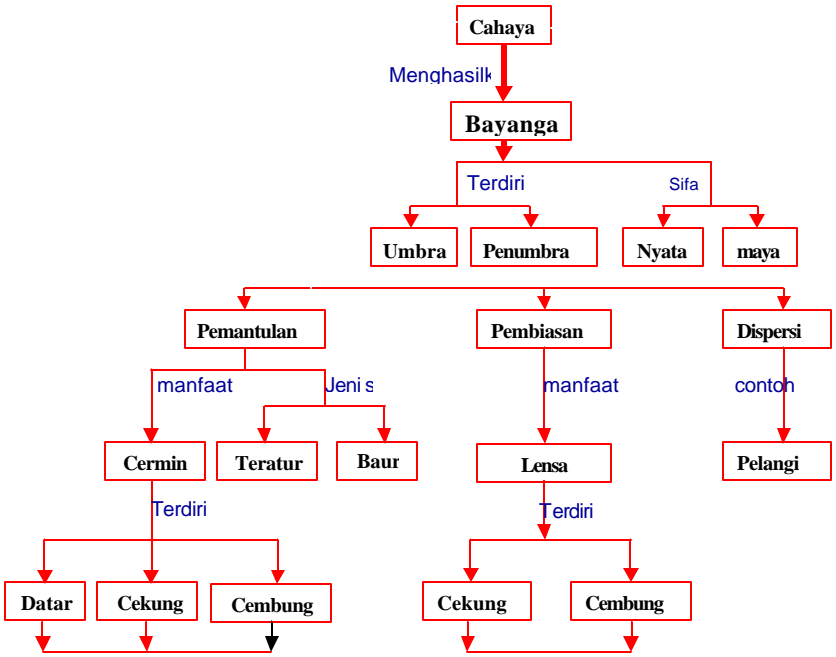
Cahaya
Menghasilk
Bayanga
Terdiri
Sifa
Umbra
Penumbra
Nyata
maya
Pemantulan
Pembiasan
Dispersi
manfaat
Jeni s
manfaat
contoh
Cermin
Teratur
Baur
Lensa
Pelangi
Terdiri
Terdiri
Datar
Cekung
Cembung
Cekung
Cembung

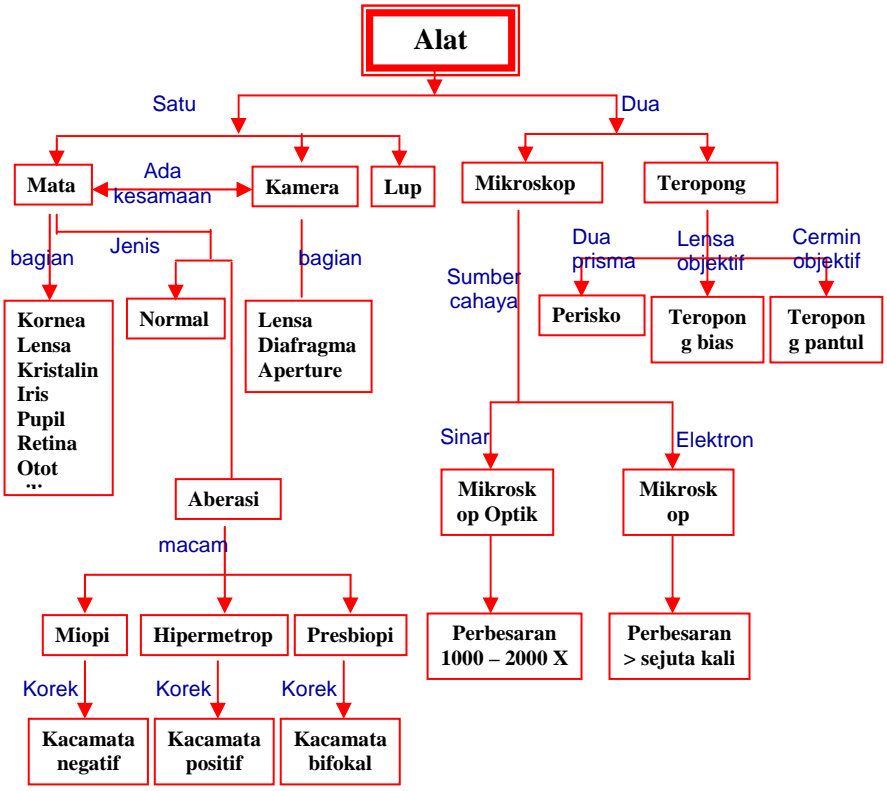

Prasyarat

Sebelum mempelajari Optika Geometri, siswa terlebih dahulu pernah membaca sifat gelombang dari cahaya.

Cek Kemampuan

1. Diantara dua cermin datar yang saling berhadapan diletakkan sebuah benda. Jika jarak antara ke dua cermin 6 m berapa jarak bayangan ke 3 dan ke 10 pada cermin?
2. Sebuah benda terletak di depan sebuah cermin cekung yang jari-jarinya 40 cm. Jika benda tersebut mengalami perbesaran 2 kali, berapa jarak bayangan benda tersebut?
3. Jika jarak bayangan yang dibuat oleh cermin cekung 10 kali jarak fokusnya, berapa perbesaran benda tersebut?
4. Sebuah benda terletak di muka sebuah lensa yang mempunyai jarak fokus 10 cm. Bayangan yang terjadi ternyata maya, tegak dan tingginya 2 kali tinggi benda itu. Berapa jarak antara benda dengan lensa?
5. Sebuah benda yang panjangnya 30 cm diletakkan pada sumbu utama lensa konvergen yang jarak fokusnya 10 cm. Ujung benda

yang terdekat pada lensa jaraknya 20 cm. Berapa panjang banyangan yang terjadi?

6. Sebuah benda terletak 20 cm di depan sebuah lensa tipis positif yang berjarak fokus 4 cm. Berapa jarak bayangan yang terbentuk oleh lensa tersebut?

12.1. Optika Geometri

Opika geometri adalah ilmu yang mempelajari tentang fenomena perambatan cahaya. Pada bab ini kita akan mempelajari hukum-hukum pemantulan dan pembiasan untuk pembentukan bayangan oleh cermin dan lensa.

Cahaya

Indra penglihatan sangat penting bagi kita, karena memberikan sebagian besar informasi mengenai dunia. Hal ini tidak lain karena adanya cahaya yang memasuki mata kita. Bagaimana perilaku cahaya sehingga kita bisa melihat semua yang kita lakukan?

Kita melihat benda dengan salah satu dari dua cara: (1) benda sebagai sumber cahaya, seperti bola lampu, berkas api atau bintang, dimana kita melihat cahaya yang langsung dipancarkan dari sumbernya. (2) melihat benda dari cahaya yang dipantulkan benda lain. Pada kasus ini, cahaya bisa berasal dari matahari, cahaya buatan atau api perkemahan.

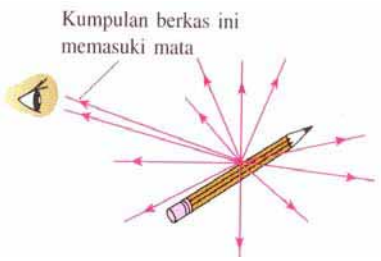

Gambar 12.1. Berkas cahaya datang dari setiap titik pada benda. Sekumpulan berkas yang meninggalkan satu titik diperlihatkan memasuki mata

Model yang mengganggap bahwa cahaya berjalan dengan lintasan berbentuk garis lurus dikenal sebagai **model berkas** dari cahaya. Menurut model ini, cahaya mencapai mata kita dari setiap titik dari benda, walaupun berkas cahaya meninggalkan setiap titik dengan banyak arah, dan biasanya hanya satu kumpulan kecil dari berkas cahaya yang dapat memasuki mata si peneliti

Bagaimana arah perambatan cahaya: lurus atau berbelok ?

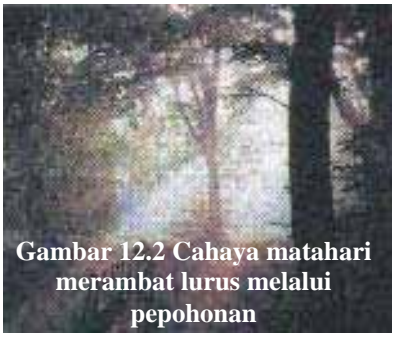

Gambar 12.2 Cahaya matahari merambat lurus melalui pepohonan

Ketika anda menyorotkan lampu senter di tempat gelap, tampak olehmu cahaya memancar lurus (tidak berbelok). Pada Gambar 12.2 ditunjukkan bagaimana cahaya matahari melalui pepohonan, tampak bahwa *cahaya merambat lurus.*

Kegiatan 12.1 ***Membuktikan***

Tujuan :

Membuktikan bahwa cahaya merambat lurus

Alat dan Bahan :

Tiga kertas karton berukuran 20 cm x 20 cm, tiga kayu penjepit dengan panjang 20 cm, sebuah lampu pijar, seutas benang, satu buah paku sedang, palu, papan, atau meja.

Langkah Kerja :

1. Lubangi ketiga karton tepat di pusatnya dengan menggunakan sebuah paku dan palu, kemudian jepit ketiga karton dengan kayu penjepit, sehingga tiap karton dapat berdiri tegak di atas meja
2.

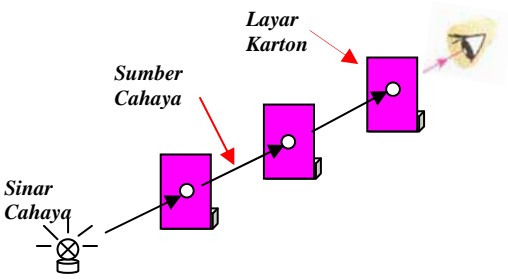

Gambar 12.3 Lubang-lubang terletak pada satu garis lurus

Letakkan ketiga karton secara berjajar dengan jarak tertentu di atas meja. Buatlah ketiga lubang pada karton agar terletak segaris. Caranya dengan melewatkan benang melalui ketiga lubang pada pusat karton dan menarik benang hingga tegang (Gambar 12.3)
3. Tanpa menggerakkan karton, secara perlahan tariklah benang itu keluar. Kemudian letakkan sebuah lampu pijar yang bersinar di depan layar karton pertama dan pandanglah lampu pijar ini dengan menempatkan mata kamu di dekat lubang pada karton ke tiga. Dapatkah kamu melihat lampu pijar ?
4.

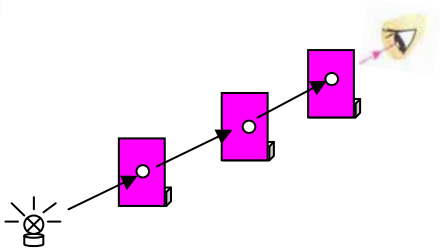

Gambar 12.4 Lubang-lubang tidak terletak pada satu garis lurus

Sekarang geser layar karton ke dua sedikit ke kanan (Gambar 12.4). Dapatkah matamu melihat lampu pijar?
5. Dengan memperhatikan hasil pengamatanmu pada langkah 3 dan 4, apakah kesimpulanmu?

Cermin Datar

Pemantulan dan pembentukan bayangan oleh cermin datar

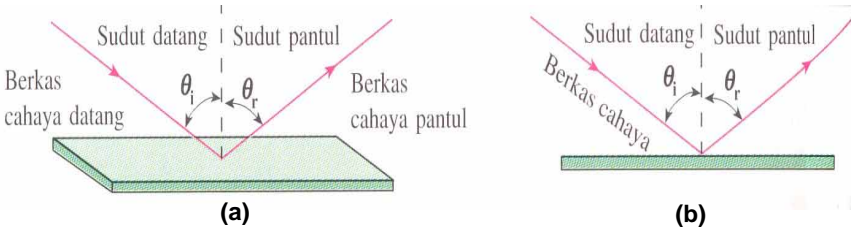

Gambar 12.5. Hukum Pemantulan (Berkas cahaya yang dipantulkan pada permukaan datar (b) Sudat padang dari samping berkas cahaya catang dan pantul

Ketika cahaya menimpa permukaan benda, sebagian cahaya akan dipantulkan dan sebagian yang lain akan diserap, tetapi jika benda tersebur transparan seperti, kaca atau air sebagian cahaya akan diteruskan. Berkas cahaya yang datang ke permukaan yang rata akan dipantulkan kembali, dan ternyata *berkas sinar datang dan pantul berada pada bidang yang sama dengan garis normal permukaan*, seperti yang ditunjukkan pada Gambar 12.5.

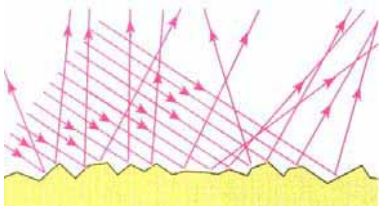

Gambar 12.6. Pemantulan tersebar dari permukaan kasar

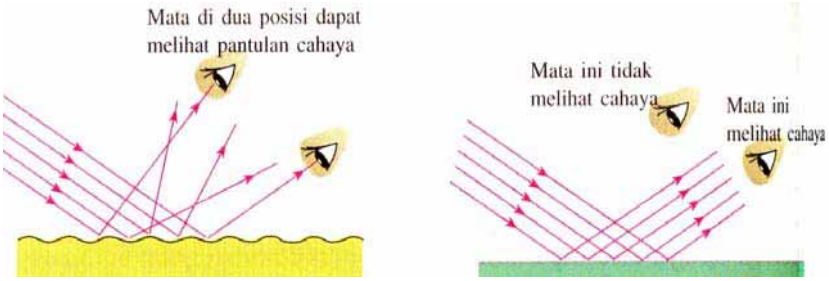

Gambar 12.7. Seberkas cahaya dari lampu senter menyinari (a) permukaan kertas putih (b) permukaan cermin

Namun ketika berkas cahaya menimpa permukaan yang kasar, maka cahaya akan dipantulkan tersebar (Gambar 12.6). Pada kondisi ini mata kita akan lebih mudah melibat benda tersebut. Artinya permukaan benda yang kasar akan lebih mudah dilihat dari pada permukaan yang halus dan rata, karena akan memberikan sensasi penglihatan yang menyilaukan mata. Dengan kata lain, cahaya yang dipantulkan tidak sampai ke mata kita, kecuali jika ditempatkan pada posisi yang benar, dimana hukum pemantulan dibenarkan, seperti yang ditunjukkan pada Gambar 12.7.

Kegiatan 12.2 ***Menemukan hukum***

Tujuan :

Menemukan hukum-hukum pemantulan cahaya

Alat dan Bahan :

Sebuah pointer laser mainan, sebuah cermin datar, plastisin sebagai penahan cermin, selembar karton putih, sebuah mistar dan busur derajat

Langkah Kerja :

1. Pada karton, lukislah sebuah garis mendatar yang panjangnya 10 cm
2. Dengan menggunakan plastisin sebagai penahan, letakkan cermin datar tegak pada garis tersebut
3.

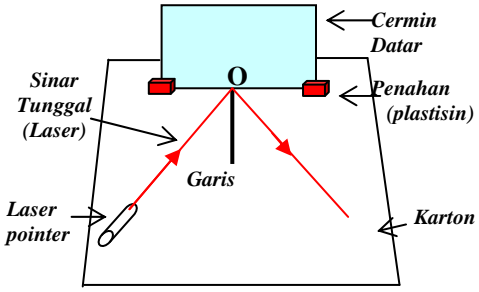

Gambar 12.8 Rangkaian percobaan

Beri tanda huruf O pada pertengahan cermin yang terletak pada karton (Gambar 12.8). Dengan menggunakan busur derajat, lukis sebuah garis tegak lurus (membentuk sudut 90^0) terhadap garis mendatar tempat cermin diletakkan (garis mendatar pada langkah 1). Garis ini di sebut garis normal

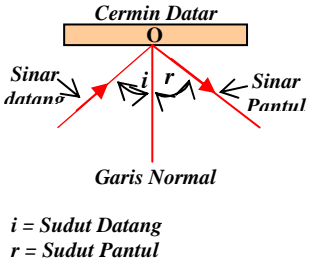

Gambar 12.9. Mengukur sudut datang dan sudut pantul, dengan busur derajat

4. Pasanglah celah tunggal pada kotak sinar. Arahkan sinar tunggal ke titik O
5. Berilah tanda silang pada dua titik lintasan sinar yang ke luar dari celah tunggal menuju ke titik O (disebut sinar datang), dan berilah juga tanda silang pada dua titik yang dilintasi oleh sinar pantul (Gambar 12.9)
6. Dengan menggunakan mistar hubungkan kedua tanda silang pada lintasan sinar datang untuk melukis ***sinar datang***, dan hubungkan juga kedua tanda silang pada lintasan sinar pantul untuk melukis ***sinar pantul***.
7. Dengan menggunakan bususr derajat, ukurlah sudut datang ***i*** dan sudut pantul ***r***

   Sudut datang adalah sudut yang dibentuk oleh sinar datang dengan garis normal

Sudut pantul adalah sudut yang dibentuk oleh sinar pantul dengan garis normal

8. Ulangi langkah 4 sampai 7 sebanyak 5 kali dengan sudut datang yang berbeda (misal dengan kenaikan 10^0). Isikan hasil yang kamu peroleh pada Tabel 12.1

Tabel 12.1. Perubahan sudut datang terhadap sudut pantul

No	Sudut Datang (^{0})	Sudut Pantul (^{0})

Tugas

Perhatikan Tabel 12.1. secara seksama, bagaimanakah hubungan antara sudut pantul dengan sudut datang? Nyatakan bunyi dua hukum pemantulan yang kamu peroleh dari kegiatan ini

Bayangan Maya dan Nyata Pada Pemantulan Cahaya

Bayangan nyata adalah bayangan yang tidak dapat dilihat langsung dalam cermin, tetapi dapat ditangkap oleh layar. Dalam proses pemantulan cahaya, bayangan nyata dibentuk oleh pertemuan langsung antara sinar-sinar pantul di depan cermin.

Bayangan maya, adalah bayangan yang langsung dapat dilihat melalui cermin, tetapi tidak dapat ditangkap oleh layar. Dalam proses pemantulan cahaya, bayangan maya dibentuk oleh perpanjangan sinar-sinar pantul (biasanya dilukis dengan garis putus-putus) yang bertemu *di belakang* cermin

Sifat-sifat bayangan pada cermin datar

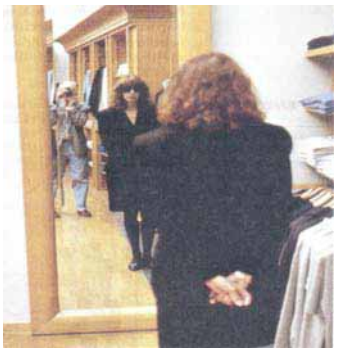

Ketika kamu melihat langsung pada cermin, kamu melihat apa yang tampak pada diri kamu sendiri, selain berbagai benda di sekitar dan di belakang kamu, seperti yang terlihat pada Gambar 12.10. Apa yang terlihat di depanmu atau di belakang cermin merupakan ***bayangan maya*** dibentuk oleh cermin datar. Berkas cahaya yang terpantul dari permukaan cermin datar ditunjukkan pada Gambar 12.11. Berkas cahaya meninggalkan setiap titik pada benda dengan berbagai arah, dan

berkas-berkas simpangan yang memasuki mata tampak datang dari belakang cermin, sebagaimana ditunjukkan oleh garis putus-putus.

12.10. Gambar Bayangan diri sendiri dan benda-benda disekitarnya oleh cermin datar

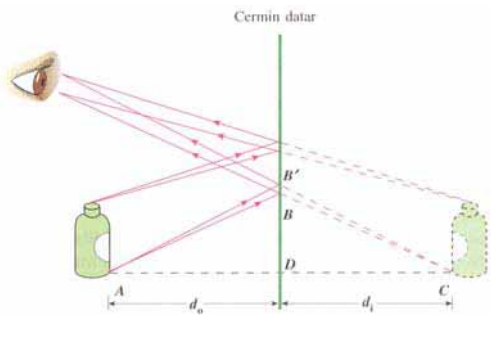

Gambar 12.11. Pembentukan bayangan maya oleh cermin datar

Perhatikan Gambar 12.11 dua berkas cahaya meninggalkan titik A pada benda dan menimpa cermin pada titik B dan B'. Sudut ADB dan CDB membentuk siku-siku. Sudut ABD dan CBD berdasarkan hukum pemantulan adalah sama. Dengan demikian, ke dua segitiga ABD dan CBD adalah sama, dan panjang AD =CD. Ini berarti jarak bayangan yang terbentuk di belakang cermin (d_1) sama dengan jarak benda ke cermin (d_0). Hal ini juga berlaku untuk tinggi bayangan sama dengan tingga benda.

Kegiatan 12.3 ***Melakukan Penyelidikan***

Tujuan :

Menyelidiki hubungan antara jarak benda dan jarak bayangan pada cermin datar

Alat dan Bahan :

Cermin datar, plastisin sebagai penahan cermin datar, selembar karton putih, beberapa jarum pentul, dan mistar

Langkah Kerja :

1. Pada karton, lukislah sebuah garis mendatar yang panjangnya 10 cm

2. Dengan menggunakan plastisin sebagai penahan, letakkan cermin datar tegak pada garis tersebut
3. Letakkan jarum pentul P di depan pusat cermin pada jarak kira-kira 5 cm di depan cermin.
4.

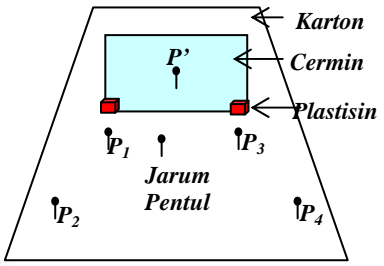

Gambar 12.12. Menentukan letak bayangan dengan jarum pentul

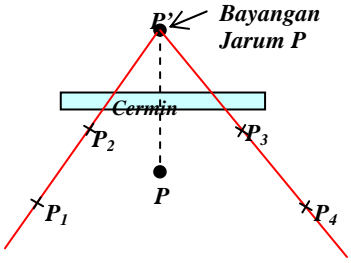

Gambar 12.13. Titik potong antara kedua garis konstruksi adalah letak bayangan jarum pentul P

Tutuplah satu matamu. Dari sisi kiri perhatikanlah bayangan jarum P pada cermin (bayangan jarum P dalah P'). Letakkanlah dua jarum pentul P_1 dan P_2 diantara matamu dan bayangan P' sedemikian sehingga P_1, P_2, dan P' terletak pada satu garislurus (Gambar 12.12). Tandai letak P_1 dan P_2 dengan tanda silang pada karton putih (Gambar 12.13)

5. Dari sisi yang berlawanan (sisi kanan) perhatikanlah bayangan P'. Letakkan jarum pentul P_3 dan P_4 diantara matamu dan bayangan P' sedemikian hingga P_3, P_4 dan P' terletak pada satu garis lurus Gambar 12.12. Tandai letak P_3 dan P_4 dengan tanda silang pada karton putih Gambar 12.13
6. Angkatlah cermin dan pindahkan dari karton. Hubungkan tanda silang P_1 dan P_2 sehingga membentuk sebuah garis konstruksi. Hubungkan juga tanda silang P_3 dan P_4 untuk membentuk garis konstruksi lainnya. Jika konstruksi P_1, P_2 dan P_3, P_4 diperpanjang, kedua garis akan berpotongan di titik P'. Titik potongan P' merupakan bayangan dari jarum pentul P Gambar 12.13
7. Dengan menggunakan mistar, ukurlah jarak bayangan P' ke cermin dan jarak benda P ke cermin

<u>Tugas :</u>

Bagaiman hubungan antara jarak benda ke cermin dengan jarak bayangan ke cermin

Cermin Lengkung

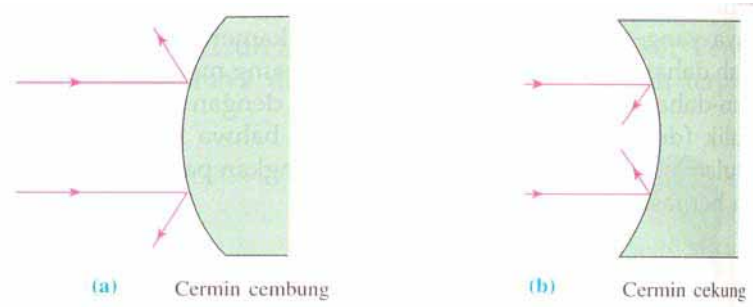

Gambar 12.14. Cermin cembung dan cekung

Permukaan-permukaan yang memantulkan tidak harus datar, cermin yang umumnya berbentuk lengkung juga berlaku hukum berkas cahaya. Cermin lengkung disebut ***cembung*** jika pantulan terjadi pada permukaan luar berbentuk lengkung, sehingga pusat permukaan cermin mengembung ke luar menuju orang yang melihat Gambar 12.14a . Cermin dikatakan ***cekung*** jika permukaan pantulnya ada pada permukaan dalam lengkungan, sehingga pusat cermin melengkung menjauhi orang yang melihat Gambar 12.14b.

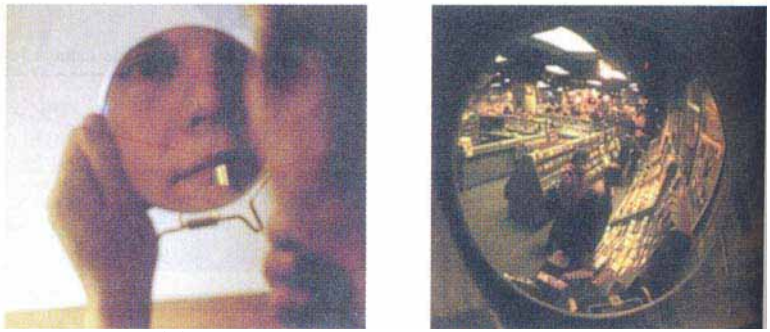

(a) **(b)**

Gambar 12.15. (a) Cermin rias cekung, menghasilkan bayangan diperbesar. (b) Cermin cembung di dalam toko, menghasilkan bayngan diperkecil

Pembentukan Bayangan pada Cermin Lengkung

A. Cermin Cekung

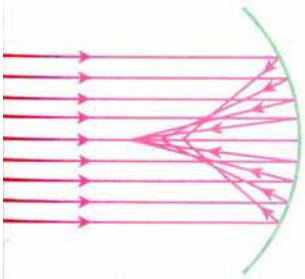

Gambar 12.16. Berkas paralel yang mengenai cermin cekung tidak terfokus pada satu titik

Cermin yang terlalu melengkung seringkali meng-hasilkan berkas cahaya pantul tidak pada satu titik Gambar 12.16. Untuk membentuk bayangan yang tajam berkas-berkas pantul tersebut harus jatuh pada satu titik yaitu dengan cara memperbesar jari-jari kelengkungan, seperti yang ditujukkan pada Gambar 12.17.

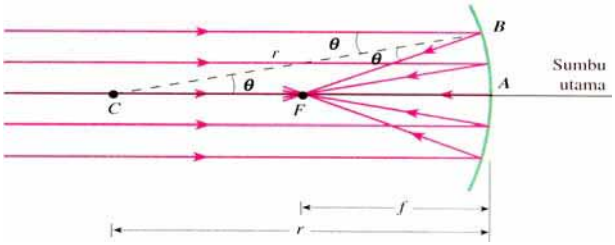

Gambar 12.17. Berkas cahaya parallel dipantulkan tepat mengenai fokus

Dengan membuat lengkungan cermin lebih mendatar, maka berkas-berkas parallel yang sejajar sumbu utama akan dipantulkan tepat mengenai fokus (*f*). Dengan kata lain titik fokus merupakan titik bayangan dari suatu benda yang jauh tak berhingga sepanjang sumbu utama, seperti yang terlihat pada Gambar 12.17.

Menurut Gambar 12.17 CF = FA, dan FA = f (panjang fokus) dan CA = 2 FA = R. Jadi panjang fokus adalah setengah dari radius kelengkungan

$$f = \frac{R}{2} \qquad (12.1)$$

Persamaan (12.1) berlaku dengan anggapan sudut θ kecil, sehingga hasil yang sama berlaku untuk semua berkas cahaya.

Diagram Berkas Cermin Cekung

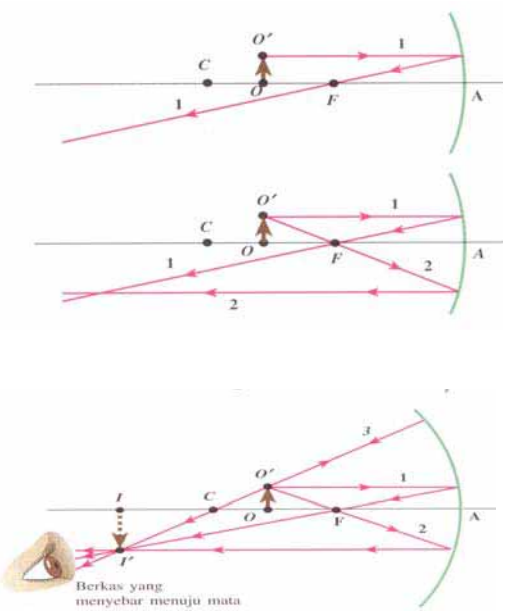

Seperti yang telah dijelaskan sebelumnya, jika suatu benda berada pada jarak tak berhingga, maka bayangan benda akan tepat berada pada titik focus cermin cekung. Tetapi bagaimana jika suatu benda berada tidak pada jarak tak berhingga?. Untuk menemukan dimana posisi bayangan yang terbentuk perhatikan berkas-berkas cahaya yang ditunjukkan pada Gambar 12.18

Berkas 1 berasal dari O' paralel terhadap sumbu utama dan dipantulkan melalui F

Berkas 2 melalui F dan kemudian terpantul parallel dengan sumbu utama

Berkas 3 tegak lurus terhadap cermin dan terpantul pada dirinya sendiri dan melalui C (pusat kelengkungan)

Gambar 12.18. Berkas berkas cahaya meninggalkan titik O' pada benda (tanda panah). Di sini ditunjukkan tiga berkas yang paling penting untuk menentukan di mana bayangan I' terbentuk

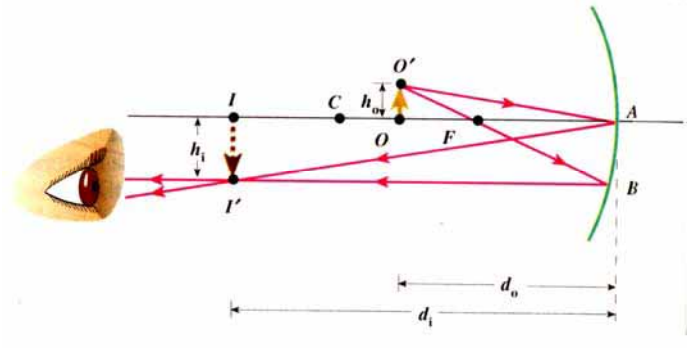

Gambar 12.19. Diagram untuk menurunkan persamaan cermin

Persamaan yang digunakan untuk menentukan jarak bayangan dapat diturunkan dari Gambar 12.19. Jarak benda dari pusat cermin disebut ***jarak benda*** diberi notasi d_0 dan jarak bayangan diberi notasi d_1. Tingga benda OO' diberi notasi h_0 dan tinggi bayangan *II'* adalah h_1.

Perhatikan dua segitiga O'AO dan I'AI adalah sebangun, sehingga dapat dibandingkan menurut :

$$\frac{h_0}{h_1} = \frac{d_0}{d_1}$$

Sedangkan segitiga yang lain O'FO dan AFB juga sebangun, di mana AB = h_1 dan FA = f, sehingga dapat dibandingkan menurut :

$$\frac{h_0}{h_1} = \frac{OF}{FA} = \frac{d_0 - f}{f}$$

Jika kedua persamaan di atas disubstitusi diperoleh

$$\frac{d_0}{d_1} = \frac{d_0 - f}{f}$$

Jika disempurnakan diperoleh

$$\frac{1}{d_0} + \frac{1}{d_1} = \frac{1}{f} \qquad (12.2)$$

Persamaan (12.2) disebut ***persamaan cermin*** dan menghubungkan jarak benda dan bayangan dengan panjang fokus f (dimana $f = R/2$)

Pembesaran lateral (m) dari sebuah cermin didefinisikan sebagai tinggi bayangan dibagi tinggi benda, sehingga dapat dituliskan ;

$$m = \frac{h_1}{h_0} = -\frac{d_1}{d_0} \qquad (12.3)$$

Agar konsisten kita harus berhati-hati dalam penggunaan tanda-tanda besaran pada Persamaan (12.2) dan (12.3). Perjanjian tanda yang kita sepakati adalah : tingga h_1 adalah positif jika bayangan tegak, dan negatif jika terbalik (h_0 selalu dianggap positif). d_i dan d_0 positif jika bayangan dan benda ada pada sisi cermin yang memantulkan dan negatif jika berada pada di belakang cermin.

Kegiatan 12.4 ***Menemukan rumus cermin lengkung***

Tujuan :

Menemukan rumus cermin lengkung

Alat dan Bahan :

Sebuah cermin cekung, sebuah layar putih, dan sebuah bangku optik

Langkah Kerja :

1.

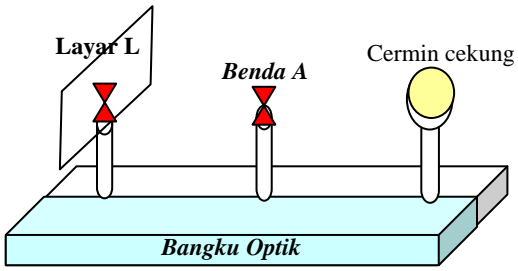

Gambar 12.20, percobaan untuk menyelidiki hubungan antara jarak benda dengan jarak bayangan

Letakkan benda di bangku optik diantara cermin cekung dan layar, seperti yang ditunjukkan pada Gambar 12.20.

2. Geser-geserlah letak layar sepanjang mistar bangku optik, sehingga bayangan dapat kamu lihat di layar putih. Kemudian ukurlah jarak layar dari cermin, jarak bayangan (*s'*) dan jarak benda (*s*). Catat hasil pengukuranmu pada Tabel 12.2.
3. Ulangi langkah 1 dan 2 dengan menggeser benda A. Untuk setiap letak benda A, catat hasil pengukurannya pada Tabel 12.2.

Tabel 12.2. Tabel pengukuran hasil percobaan

Hasil Pengukuran		**Hasil Perhitungan**		
S (cm)	**S' (cm)**	**1/s**	**1/s'**	**1/s+1/s'**

<u>Tugas :</u>

Bagaiamakah hasil perhitungan $\frac{1}{s}+\frac{1}{s'}$ pada kolom ke 5

Untuk lebih memahami penggunaan rumus cermin lengkung perhatikan contoh soal di bawah ini :

<u>Contoh soal</u>

Sebuah benda tingginya 1,5 cm diletakkan pada jarak 20 cm dari cermin cekung yang radius kelengkungannya 30 cm, tentukan posisi dan besar bayangan

<u>Penyelesaian</u>

Jarak fokus f = r/2 = 15 cm. Diagram berkas pada dasarnya sama dengan Gambar 12.11 dan 12.12. dan benda berada diantara F dan C. CA = 30 cm, FA = 15 cm dan OA = d_o (jarak benda) = 20 cm, sehingga

$$\frac{1}{d_1}=\frac{1}{f}-\frac{1}{d_o}=\frac{1}{15}-\frac{1}{20}=0{,}0167\ cm^{-1}$$

Maka nilai d_1 =1/0,0167 = 60 cm. Jadi bayangan terletak 60 cm dari cermin disisi yang sama dengan bendanya. **Perbesaran lateral**, dapat dihitung dengan menggunakan persamaan (12.3)

$$m=-\frac{d_i}{d_o}=-\frac{60}{20}=-3$$

Sehingga tinggi bayangan adalah :

$$h_i=mh_o=(-3)(1{,}5\ cm)=-4{,}5\ cm$$

Tanda minus menunjukkan bahwa bayangan yang terbentuk terbalik.

B. Cermin Cembung

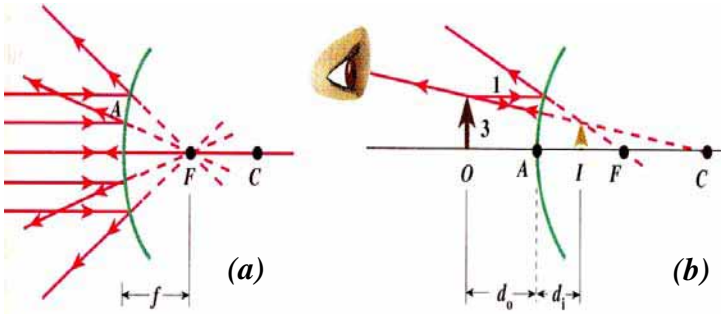

Gambar 12.21. Cermin cembung: (a) Titik focus pada F di belakang cermin.(b) Bayangan I dari benda pada O bersifat maya, tegak dan lebih kecil dari benda

Analisis yang digunakan untuk cermin cekung dapat diterapkan pada cermin cembung, bahkan Persamaan (12.2) dan (12.3) juga berlaku untuk cermin cembung. Besaran-besaran yang terlibat harus didefinisikan dengan hati-hati, berkas cahaya pada cermin cembung ditunjukkan pada Gambar 12.21.

Persamaan (12.2) dan (12.3) jika akan diterapkan pada cermin cembung, ***jarak fokus*** haruslah dianggap ***negatif*** begitu juga untuk jari-jari kelengkungan.

Kegiatan 12.5 ***Melakukan Penyelidikan***

Tujuan :

Menyelidiki sifat-sifat bayangan pada cermin cembung

Alat dan Bahan :

Sebuah cermin embung dan sebuah benda

Langkah Kerja :

1. Letakkan sebuah cermin cembung pada pada posisi yang tetap
2. Pegang sebuah benda pada jarak yang cukup jauh dari cermin cembung, secara perlahan gerakkan benda itu, mendekati cermin

cembung. Sambil menggerakkan benda amati bayangan yang terlihat pada cermin

Tugas :
Bagaimana sifat-sifat dari benda untuk jarak yang berbeda-beda dari cermin ?

Contoh soal
Kaca spion mobil yang cembung memiliki radius kelengkungan 40 cm. Tentukan posisi bayangan dan perbesaran untuk benda yang terletak 10 m dari cermin

Penyelesaian
Diagram berkas mengikuti Gambar 12.13, tetapi jarak benda yang jauh (d_o = 10 m) menyebabkan penggambaran yang tepat sulit dilakukan. Karena cerminnya cembung, maka menurut aturan, r negatif. Lebih rinci lagi r = - 40 cm, sehingga f = - 20 cm. Persamaan cermin memberikan :

$$\frac{1}{d_i} = \frac{1}{f} - \frac{1}{d_o} = -\frac{1}{0{,}2\ m} - \frac{1}{10\ m} = -\frac{51}{10\ m}$$

Maka d_1 = - 10/51 = - 0,196 m atau 19,6 cm di belakang cermin.

Perbesarannya adalah $m = -\frac{d_i}{d_o} = -\frac{-0{,}1196\ m}{10\ m} = 0{,}0196$ atau 1/51, berarti bayangan tersebut tegak, lebih kecil dari benda sebesar faktor 51.

Pembiasan

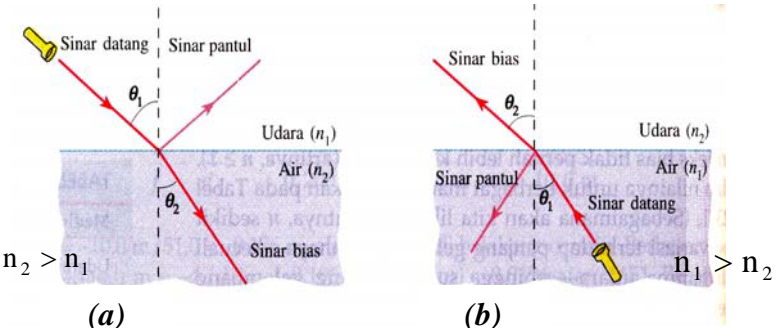

Ketika cahaya melintas dari suatu medium ke medium yang lainnya, sebagian cahaya datang dipantulkan pada perbatasan. Sisanya lewat medium yang baru. Jika seberkas cahaya datang dan membentuk sudut terhadap permukaan, berkas tersebut dibelokkan pada waktu memasuki medium yang baru. Peristiwa pembelokan ini disebut ***pembiasan.*** Gambar 12.22 menunjukkan peristiwa pembiasan cahaya.

Gambar 12.22 (a) berkas cahaya merambat dari udara ke air. Berkas cahaya dibelokkan menuju normal ketika memasuki air ($n_{air} > n_{udara}$), (b) cahaya datang menuju medium yang lebih renggang (udara) cahaya dibelokkan menjauhi normal

Kegiatan 12.6 ***Melakukan Pengamatan***

Tujuan :

Mengamati Pembiasan Cahaya

Alat dan Bahan :

Gelas kaca transparan, pointer laser, sedikit susu bubuk, dan sejumlah air

Langkah Kerja :

Lakukan percobaan ini dalam ruangan yang gelap

1. Isi gelas kaca dengan air ledeng jernih kira-kira 4/5 bagian. Tuangkan sedikit bubuk susu ke dalam gelas, kemudian aduk-aduk campuran sehingga susu bubuk larut secara merata dalam air. Sekarang gelas mengandung larutan susu
2. Arah laser pointermu kira-kira bersudut 45^0 terhadap permukaan larutan susu. Secara hati-hati amati apa yang terjadi dengan berkas sinar yang menabrak permukaan larutan susu

<u>Tugas :</u>

Apakah sinar laser pointermu:

a. dipantulkan oleh permukaan larutan susu?
b. menembus permukaan larutan tetapi arah sinar dibelokkan di dalam larutan?

Anda akan mengamati bahwa sinar laser pointermu dipantulkan oleh permukaan larutan susu, seakan-akan permukaan larutan susu berfungsi

sebagai cermin. Artinya anda akan mengamati juga bahwa sinar laser pointermu menembus permukaan larutan, tetapi arah sinar dalam larutan menjadi berbelok arah terhadap sinar datang lihat (Gambar 12.22). Pembelokan berkas sinar ketika lewat dari suatu medium ke medium lain dengan indek bias berbeda disebut ***pembiasan cahaya***

Proses pembiasan cahaya seperti pada Gambar 12.22 terlihat bahwa besarnya sudut bias (θ_2) bergantung pada besarnya sudat datang (θ_1,) dan indek bias kedua media. Hubungan analitis antara θ_1, n_1 dan θ_2, n_2 oleh Snellius dinyatakan dengan hubungan :

Hukum Snellius $$n_1 \sin\theta_1 = n_2 \sin\theta_2 \qquad (12.4)$$

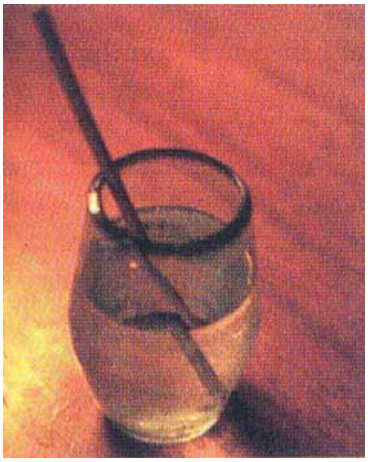

Gambar 12.23 Pensil didalam air tampak patah

Penerapan hukum Snellius terlihat pada Gambar 12.23, sebuah pensil yang dimasukkan ke dalam gelas yang berisi air tampak patah, karena cahaya yang datang dari ujung pensil di dalam air dibelokkan oleh permukaan air, pembiasan berkas cahayanya ditunjukkan dalam Gambar 12.24.

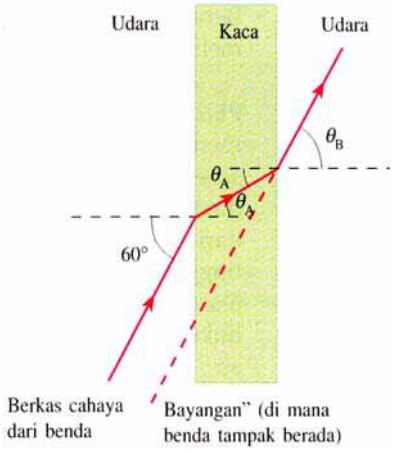

Gambar 12.24 Cahaya yang melewati sepotong kaca

Kegiatan 12.7 ***Melakukan Pengamatan***

Tujuan :

Mengamati pembentukan bayangan oleh peristiwa pembiasan cahaya

Alat dan Bahan :
Gelas kaca transparan, sebatang pensil dan sejumlah air

Langkah Kerja :
1. Isi gelas kaca dengan air sampai kira-kira tiga seperempat penuh
2. Masukkan sebatang pensil ke dalam air yang terdapat dalam gelas hingga sebagaian pensil berada di atas permukaan air dan sebagian lainnya berada di bawah permukaan air (Gambar 12.23). Perhatikan kedudukan pensil agak miring terhadap permukaan air (*jangan memasukkan pensil dengan kedudukan tegak lurus permukaan air)*

Tugas :
Ketika kamu melihat batang pensil dari atas gelas kaca, lurus atau membengkokkah pensil tersebut? Dapatkah kamu menjelaskannya?

Selanjutnya agar lebih memahami peristiwa pembiasan cahaya, perhatikan beberapa contoh soal di bawah ini:

Contoh soal 1
Suatu cahaya jatuh pada potongan kaca yang rata dengan sudut datang 60^0, seperti yang ditunjukkan pada Gambar 12.24 Jika indek bias kaca sebesar 1,5, tentukan (a) sudut bias θ_A pada kaca (b) sudut θ_B jika berkas muncul dari kaca?

Penyelesaian
(a) Jika kita anggap berkas datang dari udara, maka $n_1 = 1$ dan $n_2 = 1,5$, Maka menurut Persamaan (12.4) sudut bias pada kaca adalah

$$\sin\theta_A = \frac{1}{1,5}\sin 60^0 = 0,577 \quad \text{atau } \theta_A = 35,2^0$$

(b) Karena permukaan kaca paralel, sudut datang dalam hal ini θ_A , sehingga $\sin\theta_A = 0,577$. Karena berkas datang dari kaca, maka $n_1 = 1,5$ dan $n_2 = 1$, maka sudut biasnya :

$$\sin\theta_B = \frac{1,5}{1}\sin\theta_A = 0,866 \quad \text{atau } \theta_B = 60^0$$

Berdasarkan jawaban (a) dan (b) pembalikan berkas datang akan menghasilkan sudut bias yang berbalik pula.

Contoh soal 2

Kedalaman semu pada kolam. Seorang perenang menjatuhkan kaca mata renangnya di ujung kolam yang dangkal, pada kedalaman 1 m, tetapi ternyata kaca mata tersebut tidak tampak sedalam itu. Mengapa demikian?

Penyelesaian

Menurut hukum Snellius, $n_1 = 1$ untuk udara, dan $n_2 = 1{,}33$ untuk air, maka

$$n_1 \sin\theta_A = n_2 \sin\theta_B$$

Dalam hal ini, kita hanya mempertimbangkan sudut kecil, sehingga sin θ = tan θ = θ, dengan θ dalam radian. Akibatnya hukum Snellius menjadi

$$\theta_1 = n_2\theta_2$$

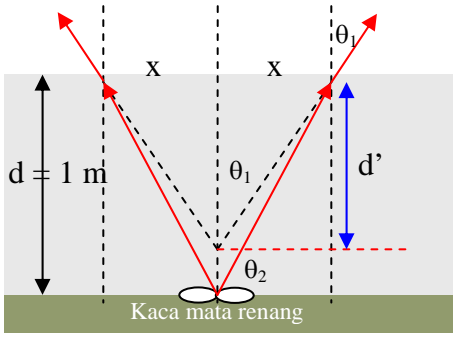

Dari Gambar di bawah, tampak bahwa

$$\theta_1 \approx \tan\theta_1 \approx \frac{x}{d'} = \quad dan \quad \theta_2 \approx \tan\theta_2 \approx \frac{x}{d}$$

dengan mensubstitusi ke dua persamaan, ke dalam hukum snell, kita dapatkan

$$\frac{x}{d'} = n_2 \frac{x}{d}$$

atau

$$d' = \frac{d}{n_2} = \frac{1\,m}{1{,}5} = 0{,}75$$

Lensa Tipis

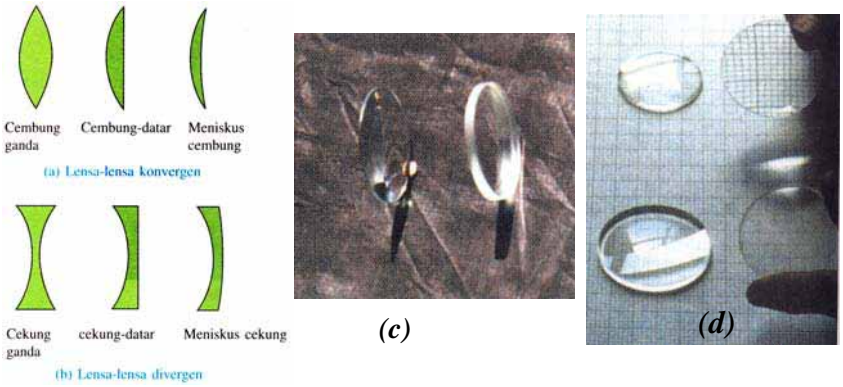

Alat optik sederhana yang paling penting adalah lensa tipis. Perkemba-ngan alat optik dengan menggunakan lensa berawal dari abad ke 16 dan 17. Lensa tipis biasanya berbentuk lingkaran dan kedua permukaannya melengkung, cekung atau datar. Beberapa jenis lensa ditunjukkan pada Gambar 12.25.

Gambar 12.25. Lensa (a) Konvergen (b) divergen, digambarkan dalam bentuk penampang lintang (c) foto lensa konvergen (kiri) dan lensa divergen (d) Lensa konvergen (atas) dan lensa divergen, dinaikkan dari kertas untuk membentuk bayangan.

Berkas-berkas cahaya parallel yang datang dari jauh takberhingga dan mengenai lensa tipis (diameter lensa kecil jika dibandingkan jari-jari kelengkungannya) baik lensa konvergen (lensa cembung) maupun lensa divergen (lensa cekung) ditunjukkan pada Gambar 12.26. Dengan demikian dapat dikatakan bahwa *titik fokus merupakan titik bayangan untuk benda pada jarak takberhingga pada sumbu utama.*

Kekuatan lensa kaca mata biasanya dinyatakan dengan kuat lensa *(P)* dan dinyatakan dengan persamaan

$$P = \frac{1}{f} \qquad (12.5)$$

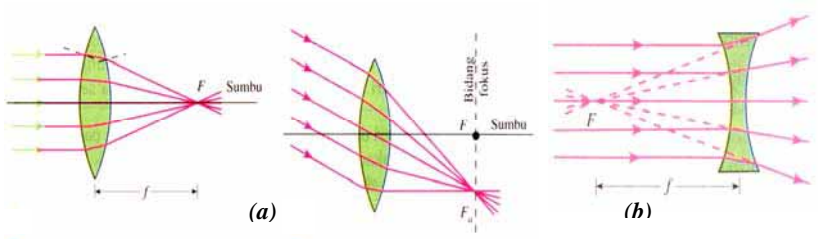

Gambar 12.26. Berkas-berkas paralel yang difokuskan oleh lensa tipis (a) lensa konvergen (b) lensa divergen

Kekuatan lensa dinyatakan dalam satuan dioptri (D) yang merupakan kebalikan dari meter.

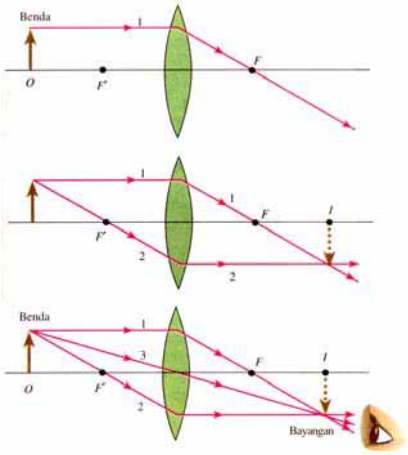

Parameter yang paling penting dalam lensa adalah panjang fokus *f,* penelusuran berkas untuk menemukan bayangan, baik lensa divergen maupun konvergen ditunjukkan pada Gambar 12.27 dan 12.28

(a) Berkas 1 berasal dari puncak benda, sejajar dengan sumbu utama, kemudian dibiaskan melalui titik fokus

(b) Berkas 2 melalui F', kemudian sejajar dengan sumbu utama di luar lensa

(c) Berkas 3 lurus melalui pusat lensa

Gambar 12.27 Penelusuran berkas bayangan untuk lensa konvergen

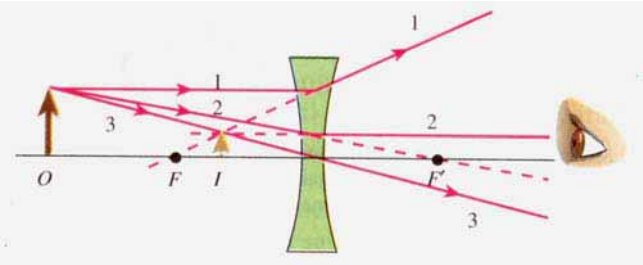

Gambar 12.28 Menemukan bayangan dengan penelusuran berkas untuk lensa divergen

Penelusuran berkas untuk menemukan bayangan untuk lensa divergen ditunjukkan pada Gambar 12.28.

Ketiga berkas bias tampak muncul dari satu titik di sebelah kiri lensa. Karena berkas-berkas tersebut tidak melewati bayangan, maka bayangan yang terbentuk adalah bayangan maya.

Kegiatan 12.8 ***Melakukan Pengamatan***

Tujuan :

Menyelidiki sifat-sifat bayangan pada lensa cembung

Alat dan Bahan :

Lensa cembung dengan f = 15 cm, plastisin, sebuah karton dengan lubang segitiga dan kawat silang yang bertindak sebagai benda, sebuah lampu pijar kecil 2,5 volt, layar putih dan mistar

Langkah Kerja :

1. Tetapkan sebuah pohon atau gedung di luar laboratorium sebagai suatu benda jauh (lebih dari 10 m jauhnya) dan geserlah layar yang ada di belakang lensa mundur dan maju sampai suatu bayangan tajam dari benda jauh dibentuk pada layar. Ukur jarak bayangan s', dan amati sifat-sifat bayangan. Sebutkan sifat-sifat bayangan, seperti nyata atau maya, tegak atau terbalik, diperbesar atau diperkecil, dibandingkan dengan bendanya.
2.

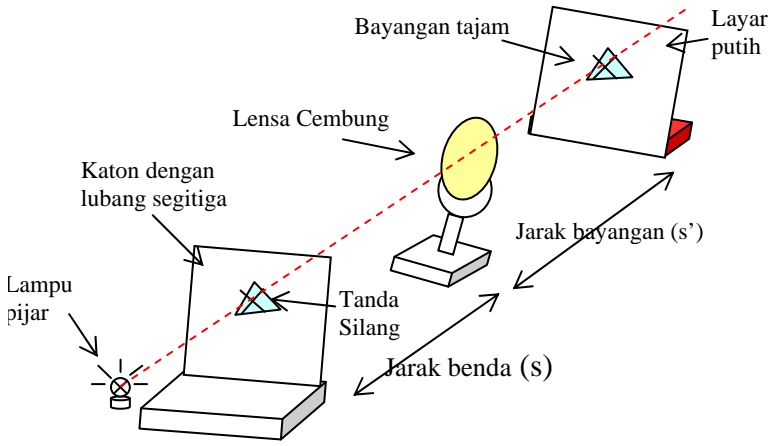

Gambar 12.29. Susunan peralatan untuk menyelidiki sifat-sifat bayangan pada lensa cembung

Susun peralatan seperti pada Gambar 12.29. Yakinkan bahwa benda, pusat optik lensa, dan layar segaris dengan sumbu utama lensa,

3. Atur benda sampai jarak $s = 4f$. Geser layar mundur dan maju sampai suatu bayang-bayang tajam dibentuk pada layar. Ukur jarak bayangan dan catatlah sifat-sifat bayangan. Hitung perbesaran linier bayangan, dengan menggunakan $M = s'/s$
4. Ulangi langkah 3 dengan $s = 2f$; $1,5f$; dan $0,8f$
5. Ketika $s = 0,8f$, suatu bayangan maya (yang tidak dapat ditangkap pada layar) dibentuk. Untuk melihat bayangan maya ini pegang lensa $0,8f$ di atas buku ini. Perhatikan bayangan tulisan, dan sebutkan sifat-sifat bayangan yang terlihat olehmu dalam lensa

<u>Tugas</u>

1. Bagimana sifat-sifat bayangan untuk jarak-jarak benda yang berbeda di depan lensa cembung?

Persamaan Lensa

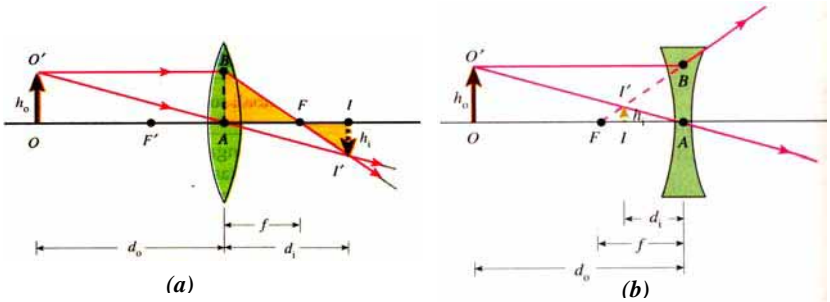

Gambar 12.30 Penurunan persamaan lensa (a) untuk lensa konvergen (b) untuk lensa divergen

Penentuan posisi bayangan dapat dilakukan dengan cara metematis, cara ini lebih cepat dan akurat dibandingkan dengan cara penelusuran berkas. Perhatikan Gambar 12.29 untuk lensa konvergen yang dianggap sangat tipis. Δ FI'I dan Δ FBA (diarsir kuning) sebangun, sehingga

$$\frac{h_i}{h_o} = \frac{d_i - f}{f}$$

Karena panjang AB = h_o, maka segitiga OAO' sebangun dengan segitiga IAI', dengan demikian

$$\frac{h_i}{h_o} = \frac{d_i}{d_o}$$

Dengan mensubstitudi kedua persamaan di atas, dan disusun kembali untuk mendapatkan persamaan lensa

$$\frac{1}{d_o} + \frac{1}{d_i} = \frac{1}{f} \qquad (12.6)$$

Penurunan persamaan untuk lensa divergen didasarkan pada Gambar 12.30b. Perhatikan segitiga yang sebangun, segitiga IAI' dan segitiga OAO' ; dan segitiga segitiga IFI' dan segitiga AFB

$$\frac{h_i}{h_o} = \frac{d_i}{d_o} \quad \text{dan} \quad \frac{h_i}{h_o} = \frac{f - d_i}{f}$$

Jika kedua persamaan ini disamakan dan disederhakan diperoleh

$$\frac{1}{d_o} + \frac{1}{d_i} = -\frac{1}{f}$$

Persamaan lensa divergen sama dengan persamaan lensa konvergen, hanya nilai fokusnya diambil negatif .

Perjanjian tanda untuk lensa konvergen dan divergen

1. Panjang fokus positif untuk lensa konvergen dan negatif untuk lensa divergen.
2. Jarak benda positif jika berada di sisi lensa yang sama dengan datangnya cahaya, selain itu negatif.
3. Jarak bayangan positif jika berada di sisi lensa yang berlawanan dengan arah datangnya cahaya; jika berada disisi yang sama d_i negatif. Jarak bayangan positif untuk bayangan nyata dan negatif untuk bayangan maya.

Pembesaran lateral sebuah lensa didefinisikan sebagai perbandingan antara tinggi bayangan dengan tinggi benda, secara matematis dinyatakan dengan persamaan

$$m = \frac{h_i}{h_o} = -\frac{d_i}{d_o} \tag{12.7}$$

Untuk bayangan tegak, perbesaran positif, dan untuk bayangan terbalik *m* bernilai negatif

<u>Contoh soal</u>

Dimana posisi dan berapa ukuran bayangan bunga besar yang tingginya 7,6 cm diletakkan 1,00 m dari lensa konvergen dengan panjang fokus 50 mm ?

<u>Penyelesaian</u>

Dengan menggunakan Persamaan (12.6) posisi bayangan adalah

$$\frac{1}{d_i} = \frac{1}{f} - \frac{1}{d_o} = \frac{1}{5\ cm} - \frac{1}{100\ cm} = \frac{20-1}{100\ cm}$$

Jadi

$$d_i = \frac{100}{19} = 5{,}26\ cm$$

Ini menyatakan bahwa posisi bayangan berada 5,26 cm di belakang lensa.

Pembesarannya adalah :

$$m = -\frac{d_i}{d_o} = -\frac{5{,}26}{100} = -0{,}0526$$

Jadi

$$h_i = mh_o = (-0{,}0526)(7{,}6\ cm) = -0{,}40\ cm$$

Ini menunjukkan bahwa tingga bayangan hanya 4 mm dan terbalik ($m <$ 0).

12.2. Sifat Gelombang dari Cahaya

Fakta bahwa cahaya membawa energi telah jelas bagi orang yang pernah memfokuskan sinar matahari pada sepotong kertas dan membakar kertas tersebut dengan membentuk lubang. Tetapi bagaimana cahaya itu merambat dan dalam bentuk apa energi itu dibawa?. Pada bagian ini kita hanya akan membahas sifat gelombang dari cahaya melalui beberapa percobaan yang pernah dilakukan. Sifat-sifat tersebut diantaranya adalah peristiwa interferensi, dispersi, difraksi dan polarisasi.

Interferensi

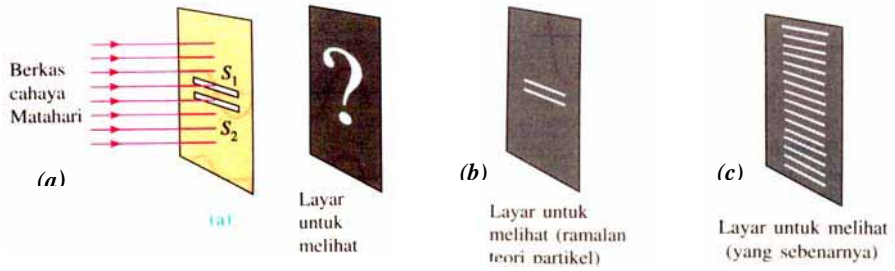

Gambar 12.31 (a) Percobaan celah ganda oleh Young, (b) Ramalan jika cahaya sebagai partikel (c) Peristiwa interferensi pada layar (bangak garis-garis)

Pada tahun 1801, seorang berkebangsaan Inggris, Thomas Young (1773 – 1829) mendapatkan bukti yang meyakinkan untuk sifat gelombang dari cahaya. Diagram skematik percobaan celah ganda ditunjukkan pada Gambar 12.30 Cahaya dari suatu sumber (menggunakan cahaya matahari) jatuh pada layar yang mempunyai dua celah yang berdekatan S_1 dan S_2. Jika cahaya terdiri dari partikel-partikel kecil, kita mungkin berharap dapat melihat dua garis terang yang telihat pada layar, seperti Gambar 12,31b, tetapi Young melihat serangkaian garis yang terang seperti yang terlihat pada Gambar 12.22c. Fenomena ini dikenal sebagai ***Interferensi Gelombang***.

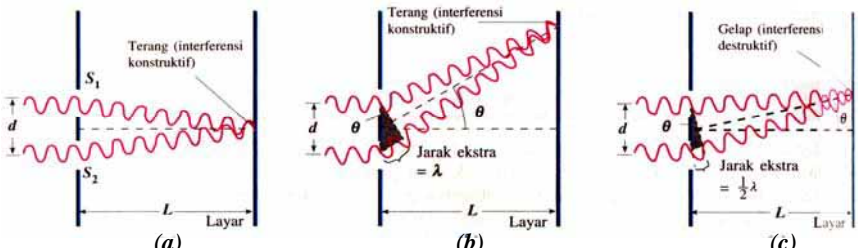

Untuk melihat bagaimana pola interferensi dihasilkan pada layar perhatikan Gambar 12.32. Gelombang memasuki celah S1 dan S2 yang berjarak *d*, selanjutnya gelombang akan tersebar ke semua arah setelah melewati celah tersebut (hanya digambarkan untuk 3 sudut θ). Gambar 12.32a terlihat gelombang yang mencapai pusat layar ($\theta = 0$) menempuh jarak yang sama, sehingga amplitudo ke dua gelombang saling memperkuat, kondisi ini dikenal sebagai ***interferensi konstruktif***. Begitu juga pada Gambar 12.32b terjadi interferensi konstruktif ketika lintasan kedua berkas berbeda sebanyak satu panjang gelombang. Tetapi untuk berkas dari kedua celah berbeda sebanyak ½ gelombang, maka interferensinya saling melemahkan atau dikenal dengan ***interferensi destruktif***, seperti yang ditunjukkan pada Gambar 12.32c.

Menurut Gambar 12.32b, segitiga siku-siku yang diarsir membentuk jarak ekstra sejauh $d \sin \theta$. Interferensi konstruktif akan terjadi, dan sisi yang terang akan muncul di layar, ketika $d \sin \theta$ sama dengan kelipatan bilangan bulat dari panjang gelombang :

Interferensi konstruktif

$$d \sin\theta = m\lambda \quad m = 0, 1, 2, ... \quad (12.8)$$

dengan *m* adalah orde pinggiran interferensi dari garis-garis terang.

Gambar 12.32 Pola interferensi pada percobaan celah ganda (a) berkas cahaya sefasa, terjadi interfensi konstruktif, (b) Kedua berkas mempunyai beda jarak 1λ, tetapi masih dalam berbeda fasa 2π, sehingga intereferensinya konstruktif, (c) kedua berkas mempunyai beda jarak ½λ, dan berbeda fasa, sehingga intferensinya destruktif.

Sedangkan ***interferensi destruktif*** terjadi jika jarak ekstra *d sin* θ sebesar ½, 3/2, dan seterusnya dari panjang gelombang dan dinyatakan dengan Persamaan

Interferensi deskruktif $$d \sin\theta = (m + \tfrac{1}{2})\lambda \qquad (12.9)$$

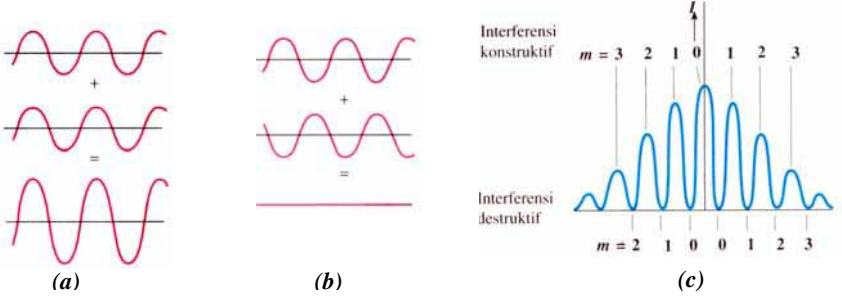

Gambar 12.33 (a) Interferensi konstruktif (b) interferensi destruktif (c) Intensitas cahaya pada pola interferensi

Bentuk bentuk interferensi dan intensitas cahaya pada pola interferensi ditunjukkan pada Gambar 12.33

<u>Contoh soal</u>

Sebuah layar terdapat dua celah yang berjarak 0,10 mm berada 1,2 m dari layar tampilan . Cahaya dengan panjang gelombang λ = 500 nm jatuh pada celah-celah dari sumber yang jauh. Berapa jarak pinggiran interferensi terang pada layar?

<u>Penyelesaian</u>

Diketahui d = 0,10 mm =1,0x10^{-4} m, λ = 500 x 10-9 m dan L = 1,2 m, Pinggiran orde pertama (m = 1) terjadi pada sudut θ sebesar

$$\sin\theta = \frac{m\lambda}{d} = \frac{(1)(500x10^{-9}m)}{1{,}0x10^{-4}m} = 5{,}0x10^{-3}$$

Ini merupakan sudut yang sangat kecil, sehingga $\sin\theta \cong \theta$, pinggiran orde pertama akan muncul pada jarak x_1 di atas pusat layar, jika digambarkan tampak seperti Gambar di samping, dimana $x_1/L = \tan\theta = \theta$, sehingga

$$x_1 = L\theta_1 = (1{,}20\ m)(5{,}0x10^{-3}) = 6{,}0\ mm$$

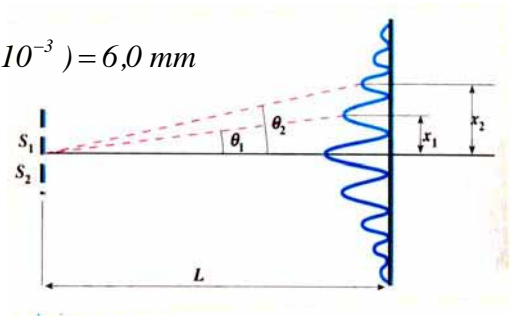

pinggiran orde ke dua (m = 2) akan terjadi pada

$$x_2 = L\theta_2 = L\frac{2\lambda}{d} = 12{,}0\ mm$$

Di atas pusat dan seterusnya. Dengan demikian jarak pingiran-pinggiran adalah 6,0 mm

Dispersi

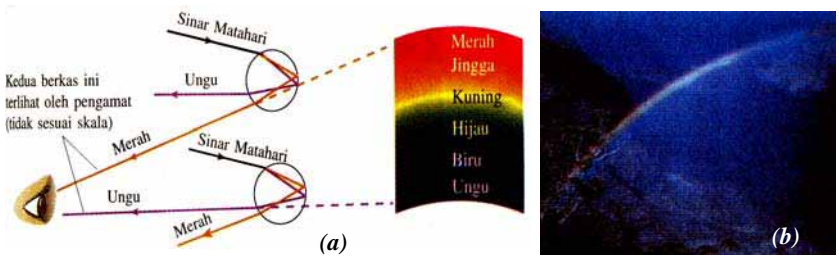

Gambar 12.34 (a) Diagram berkas pembentukan pelangi

Penyebaran cahaya putih menjadi spektrum lengkap disebut ***dispersi***. Pelangi merupakan salah satu contoh dispersi yang luar biasa yang dibentuk oleh tetetsan-tetesan air. Gambar 12.34 menunjukkan diagram berkas pembentukan pelangi, dimana warna merah dibelokkan paling sedikit dan warna ungu dibelokkan paling besar, sehingga warna merah akan tampak lebih tinggi di langit dibandingkan warna ungu.

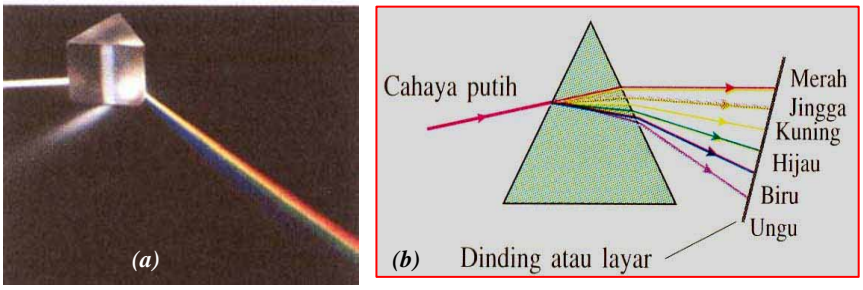

Gambar 12.35 (a) Cahaya putih yang menembus prisma dibagi menjadi warna-warna pembentuknya (b) Cahaya putih didispersikan oleh prisma menjadi spectrum tampak

Peristiwa dispersi juga terjadi pada prisma, dimana cahaya putih yang mengenai prisma akan didispersikan menjadi pelangi warna-warna. Hal ini terjadi karena indeks bias materi bergantung pada panjang gelombang. Cahaya putih merupakan campuran dari semua panjang gelombang yang tampak, dan ketika jatuh pada prisma seperti pada Gambar 12.26, panjang gelombang cahaya yang berbeda akan didispersikan dengan derajat yang berbeda-beda pula.

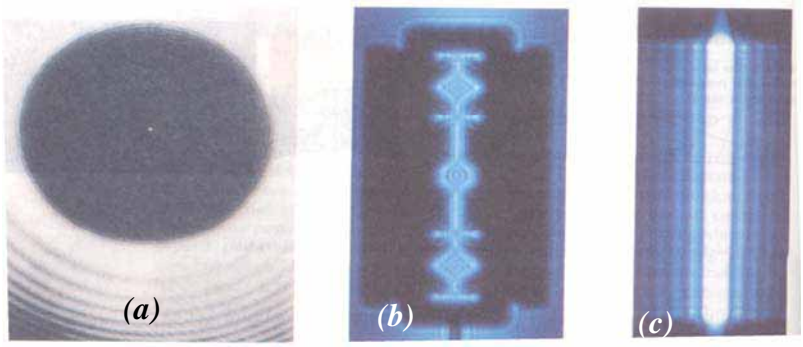

Gambar 12.36. Pola difraksi (a) Uang logam, (b) pisau cukur, (c) celah tunggal. Masing-masing diterangi oleh sumber titik cahaya monokromatis.

Difraksi adalah peristiwa penyebaran atau pembelokan gelombang melalui celah yang sempit . Pola difraksi dari beberapa bahan ditunjukan pada Gambar 12.36

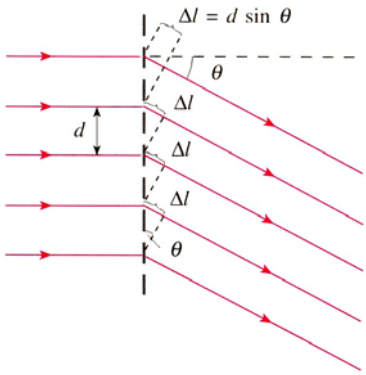

Gambar 12.37 Kisi difraksi

Gambar 12.37 menunjukkan proses terbentuknya pola difraksi oleh kisi difraksi. Setiap titik pada kisi dianggap sebagai sumber gelombang baru. Interferensi konstruktif terjadi pada sudut θ yang sedemikian rupa, sehingga berkas cahaya dari celah yang bersisian menempuh jarak ekstra $\Delta l = m\lambda$. Jika d adalah jarak antar celah, maka $\Delta l = d \sin \theta$ sehingga:

$$\sin\theta = \frac{m\lambda}{d} \qquad m = 0, 1, 2, \ldots\ldots \text{ (maksimum utama)} \qquad 12.10)$$

Polarisasi

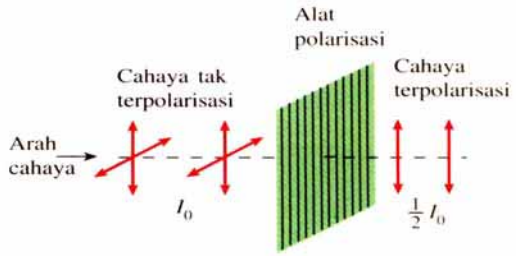

Salah satu sifat cahaya yang unik adalah polarisasi, yaitu penyearahan arah getar medan listrik cahaya (gelombang elektromagnetik) oleh polarisator. Cahaya yang tidak terpolarisasi terdiri dari cahaya dengan arah polarisasi (vektor medan listrik) yang acak, seperti yang ditunjukkan pada Gambar 12.38. Masing-masing arah polarisasi ini dapat diuraikan menjadi komponen sepanjang dua arah yang saling tegak lurus. Ketika cahaya yang tidak terpolarisasi melewati alat polarisasi, satu dari komponen-komponennya dihilangkan. Jadi intensitas cahaya tersebut menjadi setengahnya, $I = ½ I_o$

Gambar 12.38 Cahaya yang tidak terpolarisasi mempunyai komponen vertical dan horizontal, setelah melawati alat polarisasi, salah satu komponen ini dihilangkan. Intensitas cahaya diperkecil menjadi setengahnya

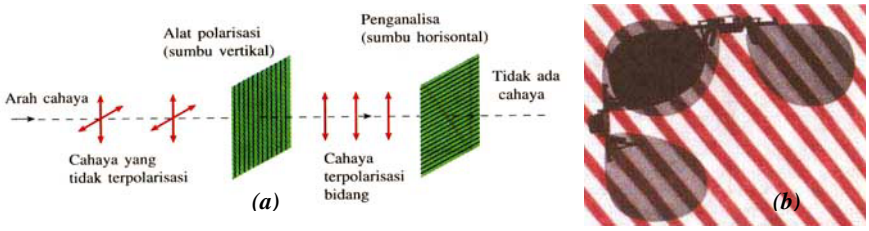

Gambar 12.39 (a) Polaroid silang akan menghilangkan cahaya sama sekali (b) Kaca mata yang menggunakan polaroid silang

Salah satu pemakaian teori polarisasi cahaya adalah polaroid saling silang yaitu sumbu-sumbunya saling tegak lurus satu sama lain, sehingga cahaya yang tidak terpolarisasi dapat diberhentikan sama sekali, seperti yang ditunjukkan pada Gambar 12.39. Polaroid ini banyak dipasang di kaca-kaca mobil untuk mengurangi panas di dalam mobil, salah satu contohnya pelapisan dengan *V*-cool pada kaca mobil.

12.3. Alat-Alat Optik

Pada bagian ini kita akan membicarakan peralatan yang banyak membantu atau dimanfaatkan oleh manusia dalam kehidupan sehari-hari, seperti kamera, mikroskop, teleskop, dll. Peralatan ini kebanyakan menggunakan cermin dan lensa. Oleh karena itu, untuk mamahami cara kerja alat ini, harus memahami sifat gelombang dari cahaya.

12.3.1. Kamera

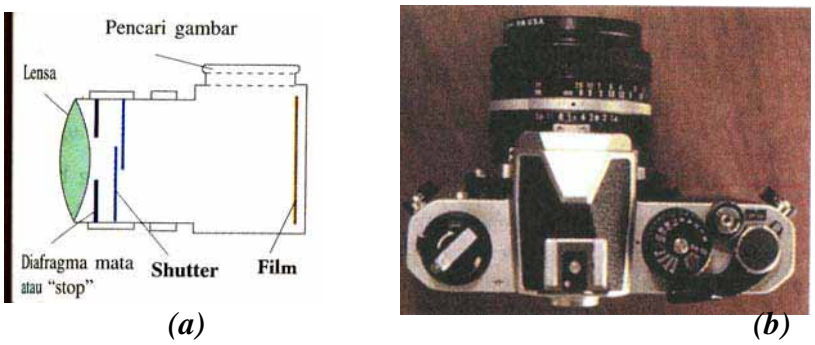

Elemen-elemen dasar dari kamera adalah lensa, kotak ringan yang rapat, *shutter* (pembuka dan penutup) cahaya yang melalui lensa dalam waktu yang singkat, dan plat atau potongan film yang peka (Gambar 12.40). Sedangkan kamera terkini sudah tidak menggunakan film untuk menangkap bayangan benda, tetapi menggunakan system digital analog, seperti yang ditunjukkan pada Gambar 12.40

(a) ***(b)***

Gambar 12.40 (a) Kamera sederhana (b)Kamera yang dilengkapi f-stop dan gelang pemfokus

Ada 3 penyetelan utama pada kamera dengan kualitas yang baik, yaitu : Kecepatan shutter, f-stop, dan pemfokusan.

Kecepatan Shutter, adalah istilah yang mengacu pada berapa lama shutter dibuka untuk waktu pencahayaan, biasaya antara $\frac{1}{100}$ sampai $\frac{1}{1000}$ semakin cepat semakin baik Tujuannya untuk menghindari pengaburan bayangan karena gerak kamera.

f-Stop, adalah pengendali cahaya yang akan mencapai film. Kekurangan cahaya hanya benda terang yang terlhat, dan sebaliknya kelebihan cahaya, semua benda akan tampak sama. f-stop pada kamera

dimanfaatkan ketika hari mendung, atau malam hari dengan mengatur tombol f-stop, dan didefinisikan dengan :

$$f - stop = \frac{f}{D}$$

Dengan f adalah panjang focus lensa dan D adalah diameter bukaan. Misalnya, jika kamera mempunyai panjang focus 50 mm dan diameter bukaan 25 mm, maka dikatakan lensa tersebut diatur pada $f/2$.

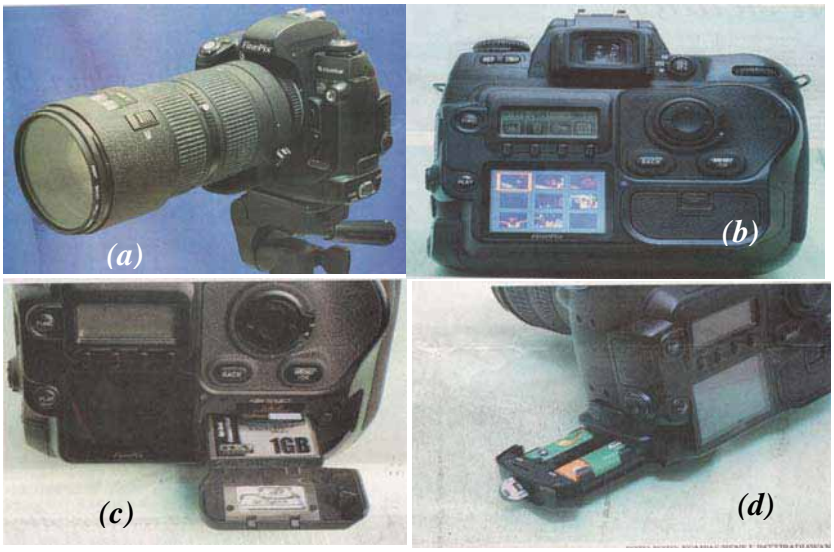

Pemfokusan, adalah peletakan lensa pada posisi yang optimal untuk memdapatkan bayangan yang sangat tajam. Pada kamera biasanya digunakan dengan cara memutar gelang pemfokus. Pada kamera masa kini pemfokusan diatur dengan dua cara, yaitu pemfokusan secara optikal dan pemfokusan secara digital, seperti yang ditunjukan pada Gambat 12.41

Gambar 12.41. Kamera terkini yang dilengkapi dengan pemfokus dan external memori untuk menyimpan data digital (a) tampak depan (b) tampak belakang (c) external memori (d) baterai yang bisa diisi ulang.

Mata

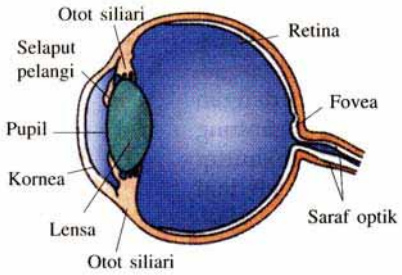

Gambar 12.42 Struktur mata manusia

Mata manusia mirip dengan kamera, struktur dasarnya ditunjukkan pada Gambar 12.42. Selaput pelangi berfungsi sebagai diafragma yaitu menyesuaikan secara otomatis banyaknya cahaya yang memasuki mata. Pupil bagian mata yang berwarna hitam berfungsi menahan pemantulan kembali cahaya dari bagian dalam.

Retina berfungsi sebagai film dalam kamera. Retina terdiri dari serangkaian saraf dan alat penerima yang rumit dan dinamakan batang dan kerucut yang berfungsi untuk mengubah energi cahaya menjadi sinyal listrik yang berjalan sepanjang saraf. Di pusat retina terdapat daerah kecil dengan diameter 0,25 mm disebut fovea yang berfungsi memperta-jam bayangan dan pemisahan warna.

Lensa mata hanya sedikit membelokkan berkas cahaya, sehingga pembiasan dilakukan dipermukaan depan kornea. Lensa ini berfungsi sebagai penyetel untuk memfokuskan bayangan pada jarak yang berbeda. Pengaturan pemfokusan oleh lensa mata disebut ***akomodasi***.

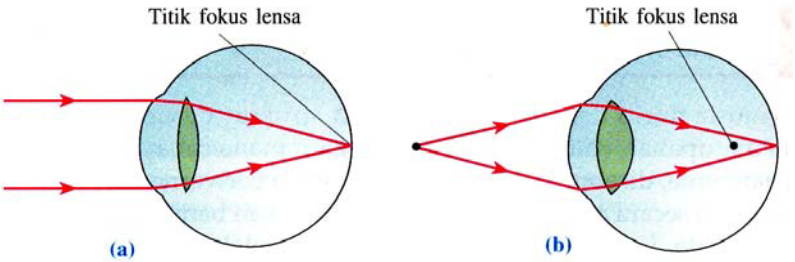

Gambar 12.43. Akomodasi oleh mata normal (a) Lensa rileks, terfokus pada jarak takhingga; (b) Lensa menebal, terfokus pada benda deka

Mata Normal adalah mata yang mempunyai titik dekat 25 cm dan titik jauh tak berhingga (Gambar 12.43). *Titik dekat* adalah jarak terdekat yang dapat difokuskan oleh mata, dan *titik jauh* adalah jarak terjauh dimana benda masih dapat dilihat oleh mata

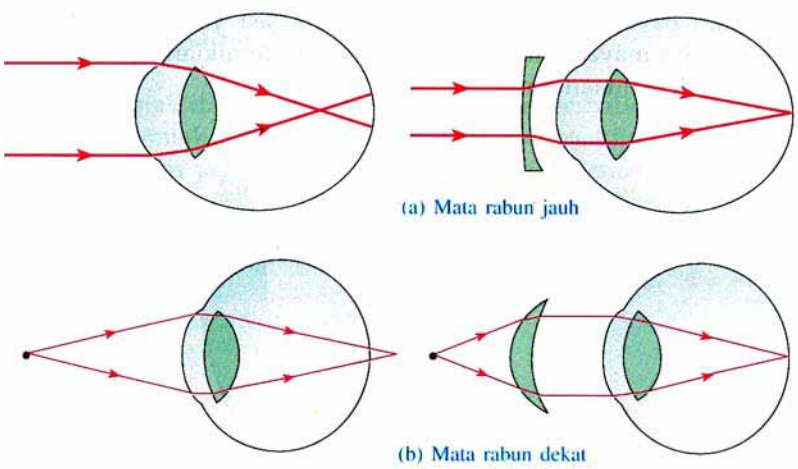

Gambar 12.44. Memperbaiki kelainan pada mata dengan lensa

Rabun Jauh atau *myopi*, adalah lensa mata yang hanya dapat terfokus pada benda dekat, sehingga benda yang jauh tidak dapat terlihat dengan jelas (Gambar 12.44a). Hal ini disebabkan oleh bola mata yang terlalu panjang atau kelengkuangan kornea terlalu besar, akibatnya bayangan benda yang jauh terfokus didepan retina. Untuk memperbaiki rabun jauh digunakan kaca mata dengan lensa divergen.

Rabun dekat atau *hypermetropi,* adalah lensa mata tidak dapat memfokus pada benda dekat dan hanya dapat melihat dengan jelas benda-benda yang jauh (Gambar 12.44b). Mata hypermetropi mempunyai titik dekat lebih dari normal 25 cm. Kelainan ini disebabkan oleh biji mata yang terlalu pendek atau kornea yang tidak cukup melengkung dan dapat diperbaiki dengan lensa konvergen. Kelainan yang sama adalah *presbiopi* yaitu berkurangnya kemampuan mata untuk berakomodasi dan titik dekatnya menjauh. Untuk memperbaiki kelainan ini digunakan dengan lensa konvergen.

Astigmatisme biasanya disebabkan oleh kornea atau lensa yang kurang bulat, sehingga sehingga benda titik difokuskan sebagai garis pendek. Hal ini terjadi karena kornea berbentuk sferis dengan bagian silendrisnya bertumpuk. Mata astigmatisma dapat diperbaiki dengan menggunakan lensa silendris yang mengimbanginya.

Kaca Pembesar

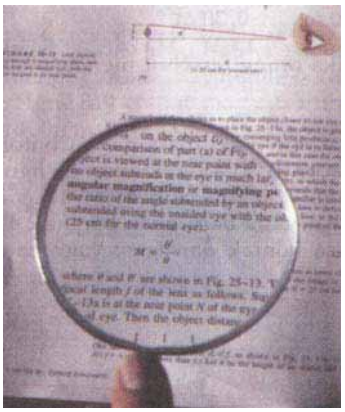

Gambar 12.45 Foto kaca pembesar dan bayangan yang dibuatnya

Kaca pembesar sebenarnya merupakan lensa konvergen, seperti yang ditunjukkan pada Gambar 12.45. Seberapa besar benda akan tampak dan seberapa detail yang bisa kita lihat tergantung pada ukuran bayangan yang dibuatnya pada retina. Sebaliknya juga bergantung pada sudut yang dibentuk oleh benda pada mata. Misalnya sekeping uang loham yang dipegang pada jarak 30 cm dari mata tampak 2 kali lebih tinggi daripada yang dipegang pada jarak 60 cm, karena sudut yang dibuatnya dua kali lebih besar, seperti yang ditunjukkan pada Gambar 12.45.

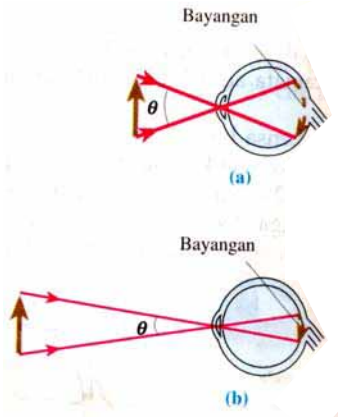

Gambar 12.46 Jarak pandang yang lebih dekat, menghasilkan bayangan

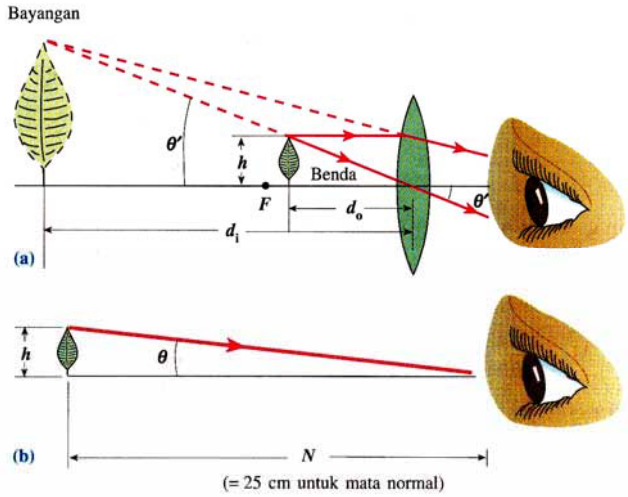

Gambar 12.47. Daun dilihat (a) melalui kaca pembesar, dan (b) dengan mata tanpa bantuan, mata terfokus pada titik dekatnya

Sebuah kaca pembesar memungkinkan kita untuk meletakkan benda lebih dekat ke mata untuk membentuk sudut yang lebih besar, sehingga menghasilkan bayangan yang lebih besar, seperti pada Gambar 12.47 benda diletakkan pada titik focus atau di dalamnya.

Pembesaran angular atau daya perbesaran, M untuk kaca pembesar dinyatakan dengan persamaan :

$$M = \frac{N}{f}$$

Mata terfokus pada jarak ∝,
N = 25 cm untuk mata normal

(12.11a)

Sedangkan jika mata terfokus pada titik dekat dinyatakan dengan persamaan

$$M = \frac{N}{f} + 1$$

Mata terfokus pada titik dekat,
N =25 cm untuk mata normal

(12.11b)

Kita lihat bahwa perbesaran sedikit lebih besar ketika mata terfokus pada titik dekatnya, dan bukan ketika rileks.

<u>Contoh Soal 2 :</u>

Seorang tukang emas menggunakan kaca pembesar yang mempunyai panjang focus 8 cm untuk mendesain perhiasan emas. Perkirakan (a)

perbesaran ketika mata rileks, dan (b) perbesaran jika mata terfokus pada titik dekatnya $N = 25$ cm

Penyelesaian :

(a) Mata rileks terfokus pada jarak takberhinga, maka perbesarannya

$$M = \frac{N}{f} = \frac{25}{8} \cong 3X$$

(b) Perbesaran ketika mata terfokus pad titik dekatnya (N = 25 cm), dan lensa berada di dekat mata, adalah :

$$M = \frac{N}{f} + 1 = \frac{25}{8} + 1 \cong 4X$$

Teleskop

Teleskop adalah alat yang digunakan untuk memperbesar benda yang sangat jauh, dan umumnya digunakan untuk melihat benda-benda yang berada di ruang angkasa. Galilio adalah orang pertama yang meneliti benda-benda ruang angkasa dengan teleskop ciptaannya. Beliau menemukan penemuan-penemuan yang mengguncang dunia, diantaranya satelit-satelit Jupiter, fase Venus, bercak Matahari, struktur permukaan bulan, dan Bima Sakti yang terdiri-dari sejumlah besar bintang-bintang individu.

Ada beberapa jenis teleskop astronomi, yaitu :

Teleskop Pembias dikenal pula sebagai teleskop Keplerian, terdiri dari dua lensa konvergen yang berada pada ujung-ujung berlawanan dari tabung yang panjang, seperti yang ditunjukkan pada Gambar 12.48. Lensa yang paling dekat dengan benda disebut **lensa obyektif** yang berfungsi sebagai pembentuk bayangan nyata dari benda yang jauh. Bayangan ini terbentuk sangat dekat dengan lensa kedua yang disebut **lensa okuler** dan berfungsi sebagai pembesar. Dengan demikian lensa okuler memperbesar bayangan yang dihasilkan oleh lensa obyektif untuk membentuk bayangan ke dua yang jauh lebih besar, dan bersifat maya terbalik.

Perbesaran total (perbesaran angular) teleskop adalah

$$M = -\frac{f_{oby}}{f_{okl}} \qquad (12.12)$$

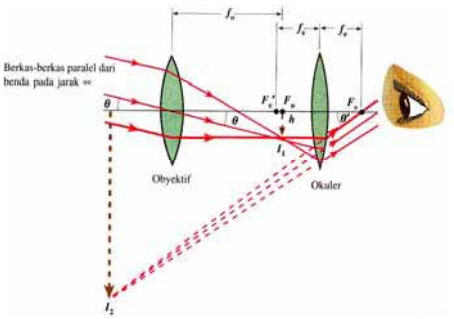

Gambar 12.48 Teleskop astronomi (pembias). Cahaya paralel dari satu titik pada benda yang jauh ($d_0 = \propto$) difokuskan oleh lensa obyektif pada bidang fokusnya, dan selanjutnya diperbesar oleh lensa okuler untuk membentuk bayangan akhir I_2

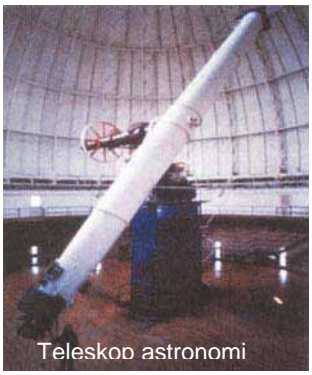

Gambar 12.49 Teleskop pembias di Yarkes Observatory, mempunyai lensa obyektif dengan diameter 102 cm dan panjang tabung teleskop 19 m

Untuk mendapatkan perbesaran yang jauh lebih besar, lensa obyektif harus memiliki panjang focus yang panjang dan panjang focus okuler yang pendek. Menurut Gambar 12.26 terlihat bahwa jarak antar lensa adalah $f_{oby} + f_{okl}$.

Teleskop pemantul menggunakan cermin lengkung yang sangat besar sebagai obyektifnya, sedangkan lensa atau cermin okuler dipindahkan, sehingga bayangan bayangan nyata yang dibentuk oleh cermin obyektif dapat direkam langsung pada film.

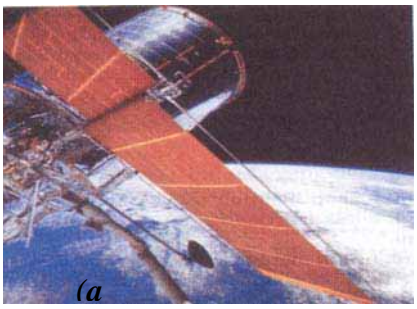

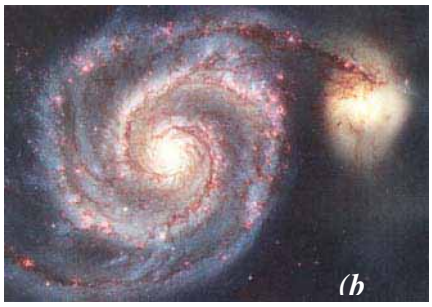

Gambar 12.50 (a) Teleskop ruang angkasa (b) Hasil Pemotretan Teleskop Huble galaksi Spiral dan Nebula (Kompas 27/4/05

Teleskop teristerial, teleskop ini digunakan untuk melihat benda-benda yang ada dibumi, teleskop ini menghasilkan bayangan tegak. Ada dua jenis teleskop teristerial, yaitu :

- ***Jenis Galilean*** : okulernya dibuat dari lensa divergen, yang berfungsi memotong berkas yang mengumpul dari lensa obyektif sebelum mencapai fokus, sehingga membentuk bayangan tegak maya.
- ***Jenis Spyglass*** : okuler dan obyektifnya terbuat dari lensa konvergen dan lensa ketiganya adalah prisma yang berfungsi memantulkan berkas dengan pantulan internal sempurna, sehingga menghasilkan bayangan tegak.

Teleskop ruang angkasa yang digunakan untuk mempelajari gerakan galaksi-galaksi yang ada di luar angkasa adalah teleskop huble, seperti yang ditunjukkan pada Gambar 12.40 dan hasil pemotretanya.

Mikroskop

Mikroskop adalah alat yang digunakan untuk melihat benda-benda yang sangat dekat, seperti halnya teleskop, mikroskop mempunyai lensa obyektif dan okuler, tetapi rancangannya berbeda, karena teleskop ditujukan untuk melihat benda-benda yang sangat jauh. Pada mikroskop benda diletakkan diluar titik fokus obyektif, sehingga bayangan I_1 yang dibentuk oleh lensa obyektif bersifat nyata. Selanjutnya bayangan ini diperbesar oleh okuler menjadi bayangan maya I_2 yang sangat besar, seperti yang ditunjukkan pada Gambar 12.51

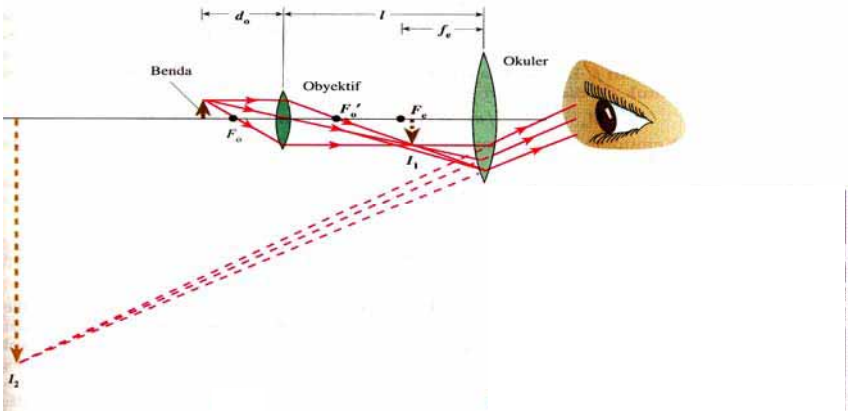

Gambar 12.51 Diagram berkas mikroskop

Perbesaran total mikroskop adalah hasil kali perbesaran yang dihasilkan oleh ke dua lensa. Menurut persamaan perbesaran lateral lensa, maka untuk okuler adalah

$$m_{oby} = \frac{h_i}{h_o} = \frac{d_i}{d_o} = \frac{l - f_{okl}}{d_o} \qquad (12.13)$$

Jika kita anggap bahwa mata rileks, perbesaran anguler M_{okl} adalah

$$M_{okl} = \frac{N}{f_{okl}} \qquad (12.14)$$

Di mana titik dekat N = 25 cm untuk mata normal. Karena okuler memperbesar bayangan yang dibentuk oleh obyektif, perbesaran angular total M adalah hasil kali dari perbesaran lateral lensa obyektif, m_{oby} dikalikan perbesaran anguler, M_{okl} dari lensa okuler

$$M = M_{okl}.m_{oby} = \left(\frac{N}{f_{okl}}\right).\left(\frac{l - f_{okl}}{d_o}\right)$$

$$= \frac{Nl}{f_{okl}.f_{oby}}$$

Mikroskop yang banyak dimanfaatkan untuk industri logam adalah mikroskop optik dengan perbesaran samapai 2000X ditunjukkan pada Gambar 12.52.

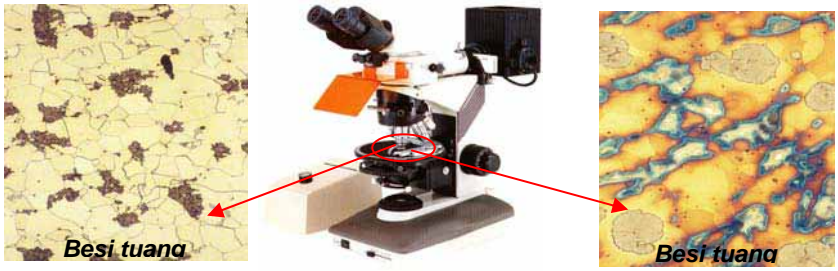

Gambar 12.52 Mikroskop optik dan hasil pemfotoan mikrostruktur logam

Sedangkan mikroskop elektron dengan perbesaran sampai satu juta kali (10^6 X) banyak dimanfaatkan untuk pengembangan keilmuan (penelitian) ditunjukkan pada Gambar 12.53

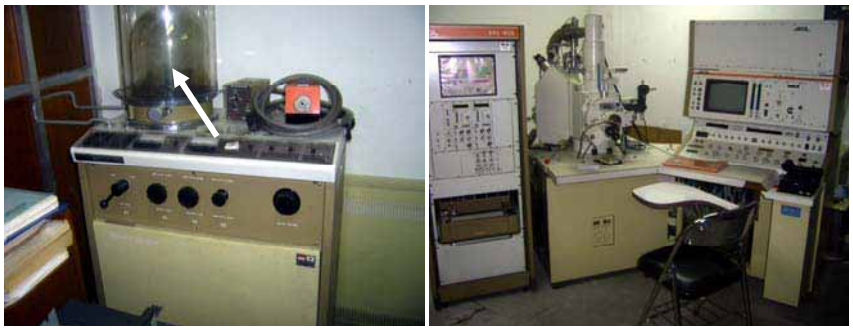

Gambar 12.53 (a) Preparasi sample, tempat coating sample dengan emas atau karbon (b) Mikroskop electron dan perlengkapannya

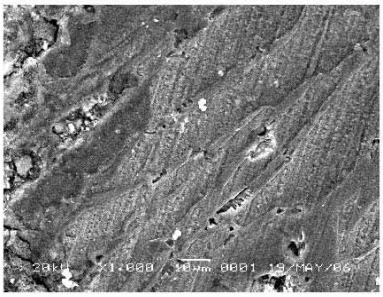

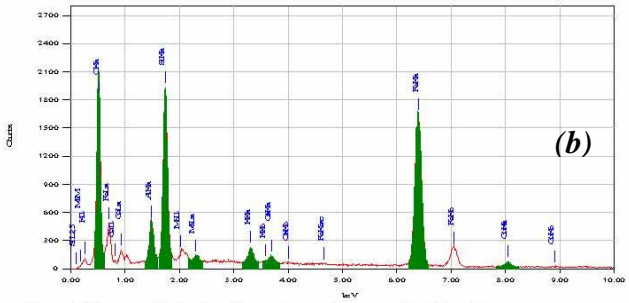

Element	(keV)	mass%	Error%	At%	Compound		mass%	Cation	K
O		31.02							
Al K	1.486	3.43	0.69	4.54	Al2O3	6.48	1.57	2.8249	
Si K	1.739	10.45	0.60	26.57	SiO2	22.37	4.61	10.8325	
K K	3.312	1.28	0.43	1.17	K2O	1.55	0.41	2.1679	
Ca K	3.690	0.77	0.56	1.37	CaO	1.08	0.24	1.3898	
Fe K	6.398	48.25	1.10	61.67	FeO	62.07	10.70	76.3757	
Cu K	8.040	2.95	2.30	3.31	CuO	3.69	0.57	4.2436	
Mo L	2.293	1.85	1.21	1.37	MoO3	2.77	0.24	2.1656	
Total		100.00		100.00		100.00	18.33		

Gambar 12.54 (a) Pengamatan Struktur mikro logam (b) penembakan unsur penyusun logam pada titik tertentu dengan EDX (Energy Dispersive X-ray)

<u>Contoh Soal</u>

Sebuah mikroskop gabungan perbesaran okulernya 10x dan obyektifnya 50x dengan jarak 17 cm. Tentukan : (a) perbesaran total, (b) panjang fokus setiap lensa, (c) posisi benda ketika bayangan akhir berada dalam fokus dengan mata rileks, Anggap mata normal mempunyai nilai N = 25 cm

<u>Penyelesaian</u>

(a) Perbesaran total adalah $M = M_{okl}.m_{oby}$ = 10x50 = 500x

(b) Panjang fokus okuler adalah: $f_{okl} = \frac{N}{M_{okl}} = \frac{25}{10} = 2,5$ untuk mencari f_{oby} lebih mudah jika mencari d_o terlebih dahulu, yaitu : $d_0 = \frac{l - f_{okl}}{m_{oby}} = \frac{(17,0 - 25)}{50} = 0,29$ selanjutnya dari persamaan lensa, dengan $d_i = l - f_{okl} = 14,5\ cm$, maka panjang fokusnya : $\frac{1}{f_{oby}} = \frac{1}{d_0} + \frac{1}{d_1} = \frac{1}{0,29} + \frac{1}{14,5} = 3,52$ atau $f_{oby} = 0,28$ cm

(c) Seperti pada jawaban (b), maka $d_o = 0,29$ cm

12.4. Percobaan

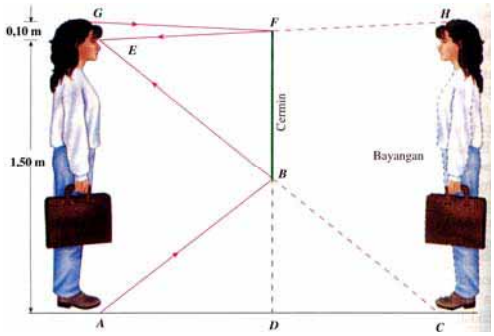

1. Jika kamu bercermin didepan cermin datar vertikal. Berapa tinggi cermin minimum dan seberapa tinggi bagian bawahnya dari lantai agar kamu dapat melihat seluruh tubuhmu. Ukur setiap orang jaraki mata ke kepala, seperti pada gambar wanita disamping yang mengukur dirinya sendiri.

2. Berdirikan dua cermin datar, sehingga membentuk sudut siku-siku. Ketika kamu melihat ke cermin ganda ini, kamu melihat diri sendiri, sebagaimana orang lain melihat kamu, dan bukan terbalik seperti cermin tunggal. Buat diagram berkas untuk menunjukkan bagaimana hal ini terjadi.

12.5. Soal Uji Kompetensi

A. Optika Geometri

1.

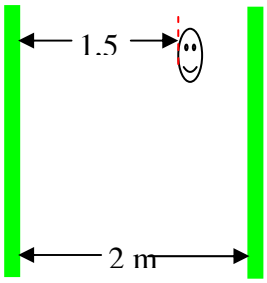

Dua cermin datar saling berhadapan pada jarak 2 m seperti pada Gambar disamping. Kamu berdiri 1,5 m dari salah satu cermin dan melihat padanya. Kamu akan melihat banyak bayangan kamu sendiri. (a) berapa jarak kamu dari tiga bayangan pertama pada cermin di depan kamu. (b) menghadap kemana ketiga bayangan pertama tersebut, menghadap atau membelakangi kamu.

2. Lensa konvergen dengan panjang fokus 10 cm diletakkan bersenruhan dengan lensa divergen dengan panjang fokus 20 cm. Berapa panjang fokus kombinasi dan apakah kombinasi tersebut berupa kovergen atau divergen
3. Orang yang tingginya 1,65 m berdiri 3,25 m dari cermin cembung dan melihat tingginya persis setengah dari tingginya di cermin datar yang diletakkan pada jarak tertentu. Berapa radius kelengkungan cermin cembung tersebut? (anggap bahwa $\sin\theta = \theta$)

B. Sifat Gelombang dari Cahaya

1. Sayap-sayap sejenis kumbang memiliki serangkaian garis paralel melintasinya. Ketika cahaya datang normal 460 nm dipantulkan dari sayap tersebut, sayap tampak terang ketika dilihat dari sudut 50^0, Berapa jarak yang memisahkan garis tersebut
2. Cahaya dengan panjang gelombang 590 nm melewati dua celah sempit yang jaraknya 0,6 mm satu sama lain dan layar berapa pada jarak 1,7 m. Sumber kedua dengan panjang gelombang yang tidak diketahui menghasilkan pinggiran orde keduanya 1,33 mm lebih dekat ke maksimum pusat daripada cahaya 590 nm. Berapa panajng gelombang yang tidak diketahui tersebut.
3. Cahaya yang tidak terpolarisasi jatuh pada dua lembar polarisasi yang sumbu-sumbunya membentuk sudut siku-siku. (a) berapa bagian intensitas cahaya yang ditransmisikan ? (b) Berapa bagian yang ditransmisikan jika alat polarisasi ketiga diletakkan diantara dua yang pertama, sehingga sumbunya membentuk sudut 60^0 terhadap sumbu alat polarisasi yang pertama. (c) Bagaimana jika alat polarisasi ketiga berada di depan kedua polarisasi pertama.

4. Cahaya jatuh pada kisi difraksi dengan 7500 garis/cm dan pola dilihat pada layar yang berada 2,5 m dari kisi. Berkas cahaya datang terdiri-dari dua panjang gelombang λ_1 = 4,4x10^{-7} m dan λ_2= 6,3x10^{-7} m. Hitung jarak linier antara pinggiran terang orde pertama dari kedua panjang gelombang ini pada layar.

C. Alat-alat Optik

1. Seorang yang rabun jauh memiliki titik dekat dan jauh sebesar 10 cm dan 20 cm. Jika ia memakai sepasang kaca mata dengan kekuatan lensa P = - 4 dioptri, berapa titik dekat dan jauhnya yang baru? Abaikan jarak antara matanya dan lensA
2. Seorang fisikawan yang tersesat di pegunungan mencoba membuat teleskop dengan menggunakan lensa dari kaca mata bacanya. Lensa tersebut mempunyai daya +2 dioptri dan +4 dioptri. (a) Berapa perbesaran maksimum teleskop yang mungkin, (b) lensa apa yang harus digunakan sebagai okuler
3. Toni membeli kacamata +3,2 dioptri yang mengkoreksi penglihatannya dengan meletakkan titik dekatnya pada 25 cm. Anggap ia memakai lensa 2 cm dari matanya. (a) Apakah Toni rabun jauh atau rabun dekat, (b) Berapa panjang fokus kaacamata Toni?, (c) Berapa titik dekat Toni tanpa kacamata, (d) Tono, yang memiliki mata normal dengan titik dekat 25 cm memakai kacamata Toni, Berapa titik dekat Tono dengan memakai kacamata tersebut.
4. Pesawat mata-mata terbang pada ketinggian 15 km di atas tanah untuk menghindari penangkapan. Kameranya dilaporkan bisa melihat secara detail sampai sekecil 5 cm. Berapa minimum aperture untuk lensa kamera tersebut agar dicapai resolusi ini? (*Gunakan λ = 550 nm)*

12.6. Rangkuman

A. Optika Geometri

Ketika cahaya dipantulkan dari permukaan yang rata, sudut pantulan sama dengan sudut datang . Hukum pemantulan ini menjelaskan mengapa cermin dapat membentuk bayangan. Pada cermin datar, bayangan bersifat maya, tegak, berukuran sama dengan bendanya dan sama jauhnya dibelakang cermin dengan benda didepannya.

Cermin sferis dapat berupa cekung atau cembung. Cermin sferis cekung memfokuskan berkas cahaya paralel (cahaya dari benda yang sangat jauh) ke satu titik yang disebut titik fokus. Jarak titik ini dari cermin adalah panjang fokus f dinyatakan dengan

$$f = \frac{r}{2}$$

Dengan r adalah radius radius kelengkungan cermin. Panjang fokus untuk cermin cembung dianggap negatif. Secara aljabar hubungan antara jarak bayangan dan jarak benda, d_i, d_o dan panjang fokus f dinyatakan dengan persamaan cermin

$$\frac{1}{d_i} + \frac{1}{d_o} = \frac{1}{f}$$

Perbandingan tinggi bayangan dengan tinggi benda dinyatakan sebagan perbesaran m adalah

$$m = \frac{h_i}{h_o} = -\frac{d_i}{d_o}$$

Bayangan bersifat nyata bila terbentuk di depan cermin dan bersifat maya bila terbentuk dibelakang cermin. Persamaan untuk cermin dapat juga digunakan untuk lensa, sesuai perjanjian panjang fokus untuk lensa divergen dianggap negatif. Kekuatan lensa dinyatakan dengan persamaan

$$P = \frac{1}{f}$$

Ketika cahaya melintas suatu medium ke medium yang lain cahaya akan dibelokkan atau dibiaskan. Hukum pembiasan menurut Snellius dinyatakan dengan

$$n_1 \sin\theta_1 = n_2 \sin\theta_2$$

Dengan n_1 dan θ_1 adalah indeks bias dan sudut berkas datang sedangkan n_2 dan θ_2 indeks bias dan sudut bias.

B. Sifat Gelombang dari Cahaya

Teori gelombang telah membuktikan bahwa cahaya memperlihatkan peristiwa ***interferensi*** dan ***difraksi***. Eksperimen celah ganda oleh Young mendemonstrasikan interferensi cahaya dengan jelas. Sudut θ dimana ***interferensi bersifat konstruktif*** dinyatakan dengan

$$\sin\theta = m\frac{\lambda}{d}$$

Di mana λ adalah panjang gelombang cahaya, d adalah jarak antar celah dan m merupakan bilangan bulat (0, 1, 2 , ...). Rumusan interferensi konstruktif juga berlaku untuk ***kisi difraksi***. Sedangkan ***interferensi destruktif*** terjadi pada sudut θ yang dinyatakan dengan

$$sin\,\theta = (\,m + \tfrac{1}{2}\,)\frac{\lambda}{d}$$

Panjang gelombang cahaya menentukan warnanya. Prisma kaca menguraikan cahaya putih menjadi unsur-unsur warnanya, karena indeks bias bervariasi terhadap panjang gelombang, fenomena penguraian warna ini disebut ***dispersi.***

Pada ***cahaya tidak terpolarisasi*** vektor medan lstrik bergetar ke semua sudut. Jika vektor medan listrik hanya bergetar pada satu bidang, cahaya dikatakan ***terpolarisasi bidang***. Cahaya juga dapat terpolrisasi sebagian. Ketika berkas cahaya yang tidak terpolarisasi melewati lembar polaroid, berkas yang muncul terpolarisasi bifang dan intensitas cahayanya berkurang menjadi setengahnya

C. Alat-alat Optik

Lensa kamera membentuk bayangan pada film dengan membiarkan cahaya masuk melalui shutter. Lensa difokuskan untuk memperoleh bayangan yang tajam dan f-stop diatur untuk memperoleh kecerahan gambar. F-stop didefinisikan sebagai perbandingan panjang fokus dengan diameter bukaan lensa.

Mata manusia juga melakukan penyesuaian terhadap cahaya dengan membuka dan menutup selaput pelangi. Mata memfokus tidak dengan menggerakkan lensa, tetapi dengan menyesuaikan bentuk lensa untuk mengubah panjang fokusnya. Bayangan dibentuk pada retina, yang terdiri dari serangkaian penerima yang dikenal sebagai batang dan kerucut. Kaca mata atau lensa kontak divergen digunakan untuk mengkoreksi kelainan mata rabun jauh, yang tidak bisa memfokus dengan baik pada benda jauh. Lensa konvergen digunakan untuk mengkoreksi kelainan mata rabun dekat.

Perbesaran sederhana adalah perbesaran pada lensa konvergen yang membentuk bayangan maya dari benda yang diletakkan pada atau didalam titik fokusnya. ***Perbesaran angular***, adalah perbesaran yang

terjadi ketika dilihat dengan mata normal yang rileks, dinyatakan dengan

$$M = \frac{N}{f}$$

Dengan f adalah panjang fokus lensa dan N adalah titik dekat mata (25 cm untuk mata normal)

Teleskop astronomi terdiri dari lensa atau cermin ***obyektif*** dan sebuah ***okuler*** yang memperbesar bayangan nyata yang dibentuk oleh obyektif. ***Perbesaran*** sama dengan perbandingan panjang fokus obyektif dan okuler dan, bayangannya terbalik

$$M = -\frac{f_{oby}}{f_{okl}}$$

Mikroskop gabungan juga menggunakan lensa obyektif dan okuler, dan bayangan akhir terbalik. Perbesaran total merupakan hasil kali dari perbesaran ke dua lensa, dinyatakan dengan persamaan

$$M = \left(\frac{N}{f_{okl}}\right)\left(\frac{l}{f_{oby}}\right)$$

Dimana l adalah jarak antar lensa, N adalah titik dekat mata, f_{oby} dan f_{okl} adalah panjang fokus obyektif dan okuler

12.7. Soal-soal

A. Optika Geometri

1. (a) dimana sebuah benda harus diletakkan di depan cermin cekung sehingga bayangan yang dihasilkan berada dilokasi yang sama? (b) Apakah bayangan tersebut nyata atau maya? (c) Apakah bayangan itu terbalik atau tegak (d) Berapa perbesaran bayangan
2. Sebuah benda bercahaya berukuran tinggi 3 mm dan diletakkan 20 cm dari cermin cembung dengan radius kelengkungan 20 cm. (a) Tunjukkan dengan penelusuran berkas bahwa bayangan tersebut maya dan perkirakan jarak bayangan, (b) tunjukkan bahwa untuk menghitung jarak bayangan (negatif) ini dari Persamaan 12.2 akan sesuai jika panjang fokus ditentukan -10 cm (c) Hitung ukuran bayangan dengan menggunakan Persamaan 12.3
3. Suatu kaca spion menghasilkan bayangan mobil dibelakang kamu yang sedikit lebih kecil dari bayangan jika cermin tersebut datar. Apakah cermin ini cekung atau cembung? Apa jenis dan berapa tinggi bayangan yang dihasilkan dermin ini dari sebuah mobil yang

tingginya 1,3 m dan berada 15 m dibelakang kamu, dengan menganggap radius kelengkungan cermin sebesar 3,2 m

4. Benda yang tingginya 4,5 cm diletakkan 28 cm di depan cermin sferis. Diinginkan bayangan maya tegak dan tingginya 3,5 cm. (a) apa jenis cermin yang harus digunakan? (b) dimana bayangan berada? (c) berapa panjang fokus cermin? (d) berapa radius kelengkungan cermin?
5. Sebuah cermin cukur/rias dirancang untuk memperbesar wajah kamu sebesar faktor skala 1,3 ketika wajah kamu berada 20 cm didepannya. (a) Apa jenis cermin ini? (b) Diskripsikan jenis bayangan yang dibuat untuk wajah kamu (c) hitung kelengkungan cermin yang dibutuhkan.
6. Seorang pengoleksi perangko menggunakan lensa konvergen dengan panjang fokus 24 cm untuk meneliti perangko yang berada 18 cm di depan lensa, dimana posisi bayangan dan berapa perbesarannya.
7. Lensa divergen dengan f = -31,5 cm diletakkan 14 cm dibelakang lensa konvergen dengan f = 30 cm. Dimana benda yang berada pada jarak takberhingga akan difokuskan?
8. Dua lensa konvergen dengan panjang fokus 27 cm diletakkan pada jarak 16,5 cm satu dengan yang lain. Sebuah benda diletakkan 35 cm didepan salah satu cermin. Dimana bayangan akhir akan terbentuk oleh lensa ke dua? Berapa perbesaran totalnya?
9. Orang yang tingginya 1,65 cm berdiri 3,25 cm dari cermin cembung dan melihat bahwa tingginya persis setengah dari tingginya di cermin datar yang diletakkan pada jarak tertentu. Berapa radius kelengkungan cermin cembung tersebut? (Anggap bahwa sin $\theta = \theta$)
10. Lensa konvergen dengan panjang fokus 31 cm berada 21 cm dibelakang lensa divergen. Cahaya paralel jatuh pada lensa divergen. Setelah melewati lensa konvergen, cahaya kembali paralel. Berapa panjang fokus lensa divergen? [*Petunjuk*: pertama gambarkan diagram berkas]

B. Sifat Gelombang dari Cahaya

1. Pinggiran orde ke dua dari cahaya 650 nm terlihat pada sudut 15^0 ketika cahaya tersebut jatuh pada dua celah yang sempit. Berapa jarak ke dua celah tersebut?

2. Cahaya monokromatik yang jatuh pada celah ganda dengan jarak 0,042 menghasilkan pinggiran orde lima pada sudut $7,8^0$. Berapa panjang gelombang cahaya yang digunakan?
3. Cahaya jatuh normal pada kisi 10.000 garis/cm ternyata terdiri dari 3 garis pada spektrum orde pertama dengan sudut $31,2^0$, $36,4^0$ dan $47,5^0$. Berapa panjang gelombangnya
4. Cahaya monocromatik jatuh pada celah ganda yang sangat sempit dengan jarak 0,04 mm. Pinggiran-pinggiran yang terbentuk pada layar yang berjarak 5 m adalah 5,5 m jauhnya satu sama yang lain di dekat pusat pola. Berapa panjang gelombang frekuensi cahaya tersebut.
5. Kisi 3500 garis/cm menghasilkan pinggiran orde ke tigapada sudut 22^0. Berapa panjang gelombang cahaya yang digunakan
6. Jika sebuah celah mendifraksi cahaya 550 nm, sehingga lebar maksimum difraksi adalah 3 cm pada layar yang jaraknya 1,5 m. Berapa lebar maksimum difraksi untuk cahaya dengan panjang gelombang 400 nm
7. Dengan sudut berapa sumbu-sumbu dua polaroid harus diletakkan sehingga memperkecil intensitas cahaya tidak terpolarisasi yang datang dengan faktor tambahan (setelah polaroid pertamamemotong setengahnya) sebesar (a) 25 % (b) 10% (c) 1%
8. Berapa orde spektral tertinggi yang dapat terlihat jika kisi dengan 6000 garis/cm diiluminasi oleh cahaya laser 633 nm? Anggap sudut datang normal.
9. Lapisan tipis alkohol (n = 1,36) berada pada plat kaca yang datar (n = 1,51). Ketika cahaya monokromatik, yang panjang gelombangnya dapat diubah, jatuh normal, cahaya pantul minimum untuk λ = 512 nm dan maksimum untuk λ = 640 nm. Berapa ketebalan lapisan
10. Dua alat polarisasi diorientasikan 40^0 satu sama lain dan cahaya yang terpolarisasi bidang jatuh pada keduanya. Jika hanya 15% cahaya dapat melewati mereka, bagaimana arah polarisasi awal dari cahaya datang tersebut

C. Alat-Alat Optik

1. Seorang fotografer alam ingin memotret pohon yang tingginya 22m dari jarak 50 m. Lensa dengan panjang fokus berapa yang harus digunakan agar bayangan memenuhi film yang tingginya 24 mm
2. Kaca mata baca dengan daya berapa yang dibutuhkan untuk orang yang titik dekatnya120 cm, sehingga ia bisa membaca layar

komputer pada jarak 50 cm?anggap jarak lensa – mata sejauh 1,8 cm

3. Satu lensa dari kaca mata orang yang rabun jauh memiliki panjang fokus -25 cm dan lensa berjarak 1,8 cm dari mata. Jika orang tersebut beralih ke lensa kontak yang diletakkan langsung dimata, berapa seharusnya panjang fokus lensa kontak yang bersangkutan.
4. Berapa panjang fokus sistem lensa mata ketika memandang benda (a) pada jarak takhingga, dan (b) 30 cm dari mata? Anggap jarak lensa-retina 2,0 cm
5. Sebuah kaca mata pembesar dengan panjang fokus 9,5 cm digunakan untuk membaca cetakan yang diletakkan pada jarak 8,5 cm, tentukan : (a) posisi bayangan, (b) perbesaran linier, (c) perbesaran anguler
6. Berapa perbesaran teleskop astronomi yang lensa obyektifnya memiliki panjang fokus 80 cm dan okulernya memiliki panjang fokus2,8 cm? Berapa panjang total teleskop ketika disesuaikan untuk mata rileks
7. Bayangan bulan tampak diperbesar 120x oleh teleskop astronomi dengan okuler yang panjang fokusnya 3,5 cm. Berapa panjang fokus dan radius kelengkungan cermin utama?
8. Sebuah mikroskop pembesaran okulernya 12x dan obyektifnya 62x yang jaraknya 20 cm satu sama yang lain. Tentukan : (a)Perbesaran total, (b) Pnajang fokus setiap lensa, (c) dimana benda harus berada agar bisa terlihat oleh mata rileks normal
9. Okuler sebuah mikroskup gabungan mempunyai panjang fokus 2,7 cm dan obyektif memiliki f = 0,74 cm. Jika sebuah benda diletakkan 0,79 cm dari lensa obyektif , hitung (a) jarak antar lensa ketika mikroskop disesuaikan untuk mata rileks, dan (b) perbesaran total.
10. Sebuah obyektif mikroskop dimasukkan dalam minyak (n = 1,6) dan menerima cahaya yang terhambur dari benda sampai 60^0 di kedua sisi vertikal. (a) Berapa aperture numerik? (b) Berapa perkiraan resolusi mikroskop untuk cahaya 550 nm?

BAB 13
LISTRIK STATIS DAN DINAMIS

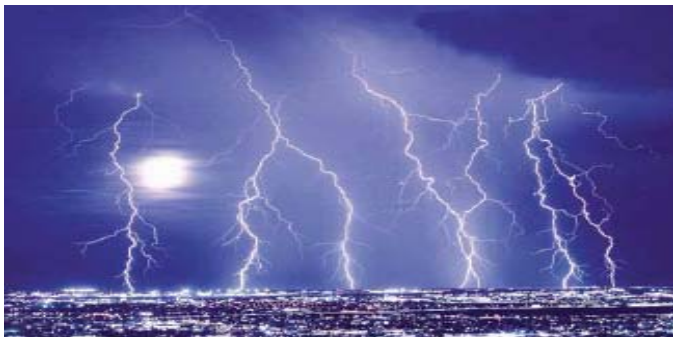

Pernahkah anda melihat petir**?** atau pernahkah anda terkejut karena sengatan pada tangan anda ketika tangan menyentuh layar TV atau monitor komputer? Petir merupakan peristiwa alam yang menimbulkan kilatan cahaya yang diikuti dengan suara dahsyat di udara. Apabila seseorang tersambar petir, maka tubuh orang tersebut akan terbakar.

Petir dan sengatan pada TV/layar monitor merupakan akibat yang ditimbulkan oleh listrik statis. Pada Bab 13 ini akan dibahas tentang listrik statis, medan listrik dan potensial listrik yang timbulkan oleh listrik statis.

PETA KONSEP

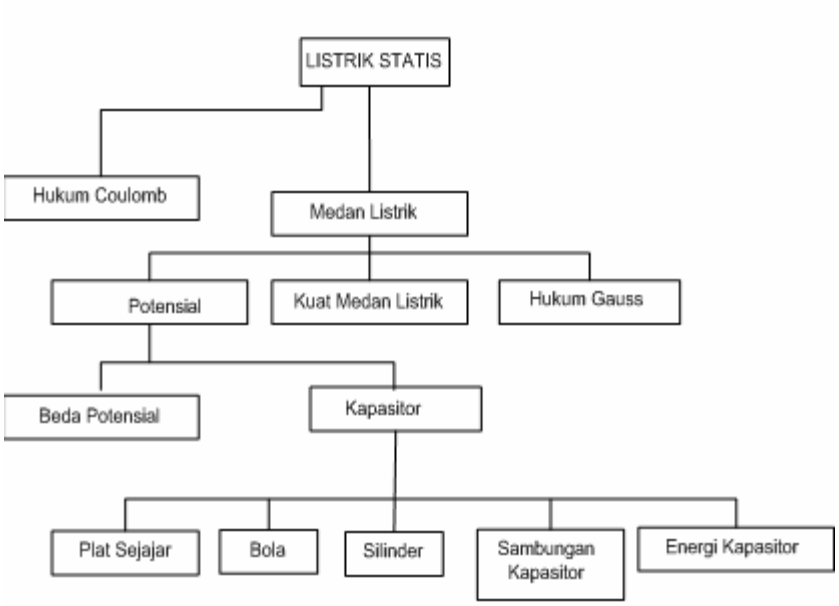
LISTRIK STATIS
Hukum Coulomb
Medan Listrik
Potensial
Kuat Medan Listrik
Hukum Gauss
Beda Potensial
Kapasitor
Plat Sejajar
Bola
Silinder
Sambungan Kapasitor
Energi Kapasitor

Pra Syarat

Untuk dapat mengerti pembahasan bab ini dengan baik, siswa sebaiknya telah mempelajari dan mengerti tentang masalah Gaya aksi reaksidan kinematika. Dalam segi matematika, siswa diharapkan telah mengerti tentang vektor, perkalian vektor, serta makna tentang elemen panjang dan integral.

Beberapa penurunan rumus diturunan dengan integral, namun demikian apabila ini dirasa sulit maka siswa dapat mengambil hasil langsung penurunan rumus tanpa harus mengikuti penurunan matematika secara integral.

Cek kemampuan

1. Berapa besar dan gaya yang dialami oleh dua muatan yang sama +5 C, apabilakeduanya dipisahkan pada jarak 10 cm?
2. Apakah penyebab timbulnya medan listrik?
3. terbuat dari apakah suatu kapasitor?
4. Apa kegunaan kapasitor?

13.1 Uraian dan contoh soal

Listrik statis dan dinamis merupakan materi akan yang dipelajari dalam bab ini. Listrik statis adalah muatan listrik yang tidak mengalir. Pembahasan tentang listrik statis meliputi terjadinya muatan listrik, terjadinya gaya Coulomb antara dua muatan listrik atausering disebut sebagai interaksi elektrostatis, medan dan kuat medan listrik, energi potensial listrik dan kapasitor.

13.2 Muatan Listrik

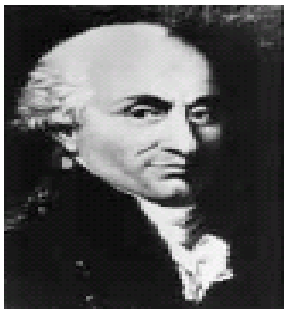

Gambar 13.1 Charles A Coulomb
Sumber gambar : http :// images.google.co.id

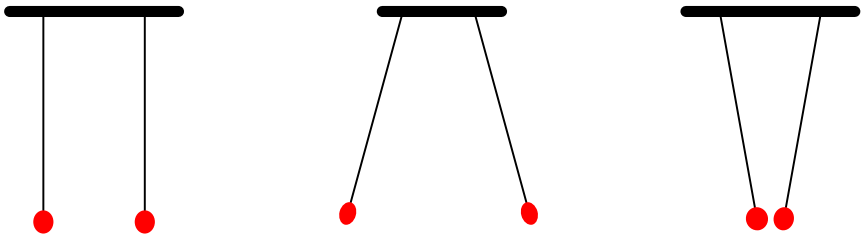

Gambar 13.2 a. Kedua bola tidak bermuatan b. Kedua bola bermuatan sejenis c.Kedua bola bermuatan tak sejenis

Charles Agustin Coulomb (1736-1806) adalah sarjana Fisika Perancis pertama yang menjelaskan tentang kelistrikan secara ilmiah. Percobaan dilakukan dengan menggantungkan dua buah bola ringan dengan seutas benang sutra seperti diperlihatkan pada Gambar 13.2.a

Selanjutnya sebatang karet digosok dengan bulu, kemudian didekatkan pada dua bola kecil ringan yang digantungkan pada tali. Hasilnya adalah kedua bola tersebut tolak menolak (Gambar 13 1.2.b). Beberapa saat kemudian bola dalam keadaan seperti semula. Kedua bola tersebut juga akan tolak menolak apabila sebatang gelas digosok dengan kain sutra dan kemudian didekatkan pada dua bola (Gambar 13.2.b).

Apabila sebatang karet yang telah digosok bulu didekatkan pada salah satu bola yang dan bola yang lain didekati oleh gelas yang telah digosok dengan kain sutra, maka bola-bola tersebut saling tarik-menarik (Gambar 13.1.c).

Gejala-gejala di atas dapat diterangkan dengan mudah dengan konsep muatan listrik. Dari gejala-gejala di atas tersebut jelas bahwa ada dua macam muatan listrik. Benyamin Franklin menamakan muatan yang ditolak oleh gelas yang digosok dengan kain sutra disebut muatan posistif, sedangkan muatan yang ditolak oleh karet yang digosok dengan bulu disebut muatan negatif.

13.3. Hukum Coulomb

Dari percobaan yang telah dilakukan, Coulomb menyimpulkan bahwa terdapat dua jenis muatan yaitu muatan positif dan negatif. Selain itu juga diperoleh kuantitatif gaya-gaya pada partikel bermuatan oleh partikel bermuatan yang lain. Hukum Coulomb menyatakan bahwa gaya tarik-menarik atau tolak-menolak antara dua partikel bermuatan berbanding langsung dengan perkalian besar muatan dan berbanding terbalik dengan kuadrat jarak antara kedua muatan tersebut

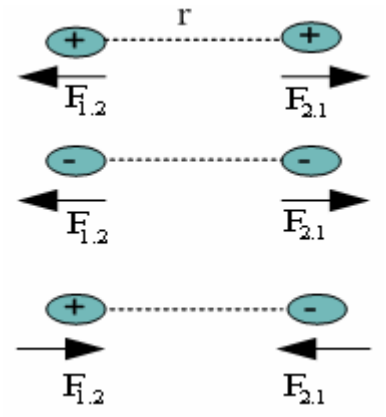

Gambar 13.3 Gaya antara dua muatan listrik

Hukum Coulomb pada dua partikel bermuatan dinyatakan dalam persamaan sebagai

$$F_{1.2} = F_{2.1} = k\,\frac{q_1 . q_2}{r^2} \qquad (13.1)$$

F_{12} = Gaya pada muatan 1 oleh muatan 2
F_{21} = Gaya pada muatan 2 oleh muatan 1
r = jarak antara dua muatan 1 dan muatan 2
k = tetapan Coulomb yang besarnya tergantu pada sistem satuan yang digunakan.

Pada sistem CGS, gaya dalam dyne, jarak dalam cm., muatan dalam stat- Coulomb.

$$k = 1\,\frac{dyne\,.\,cm^2}{(stat - coulomb)^2}$$

Pada sistem MKS , gaya dalam Newton, jarak dalam meter, muatan dalam Coulomb.

$$k = 9\,.10^9\,\frac{Newton\,.\,m^2}{(coulomb)^2}$$

Selanjutnya, persamaan-persamaan listrik akan lebih sederhana jika digunakan sistem MKS.. Untuk menghindari adanya faktor 4π, didefinisikan besaran lain yang ternyata kemudian bila telah dibicarakan tentang dielektrikum, besaran ini merupakan permitivitas hampa.

$$\varepsilon_o = \frac{1}{4\pi k} = 8{,}85 \,.\, 10^{-12} \frac{coulomb^2}{Newton \,.\, m^2} \qquad (13.2)$$

Gaya interaksi (gaya Coulomb) antar dua muatan dalam ruang hampa atau udara dapat dinyatakan sebagai

$$F = \frac{1}{4\pi\varepsilon_o} \frac{q_1 . q_2}{r^2} \qquad (13.3)$$

Permitivitas medium lain umumnya lebih besar dari ε_o dan dituliskan sebagai ε. Perbandingan antara pemitivitas suatu medium dan permitivitas hampa disebut tetapan dielektrik (K).

$$K = \frac{\varepsilon}{\varepsilon_o} \qquad \text{atau} \qquad \varepsilon = K.\varepsilon_o \qquad (13.4)$$

Jadi apabila dua buah muatan berinteraksi di suatu medium (bukan udara atau ruang hampa), interaksi kedua muatan tersebut dapat dinyatakan sebagai

$$F = \frac{1}{4\pi\varepsilon} \frac{q_1 . q_2}{r^2} \qquad (13.5a)$$

$$F = \frac{1}{4\pi\varepsilon_o K} \frac{q_1 . q_2}{r^2} \qquad (13.5b)$$

$$F = \frac{k}{K} \frac{q_1 . q_2}{r^2} \qquad (13.5c)$$

<u>Contoh soal 13.1 :</u>

Di udara terdapat buah muatan 10 μC dan 40 μC terpisah dalam jarak 20 cm.

a. berapakah besar gaya interaksi kedua muatan tersebut.

b. berapakah besar gaya yang dialami muatan 10 μC dan kemana arahnya?
c. Apabila kedua muatan ditempatkan di suatu medium yang konstanta dielektrikumnya 3. Berapakah gaya yang dialami oleh muatan 40 μC ?

Penyelesaian :

Q_1 = 10 μC = 10 x10^{-6} C
Q_2 = 40 μC = 40 x 10^{-6} C
r = 20 cm = 20 x 10^{-2} m
k = 9 x 10^9 N m^2/C^2

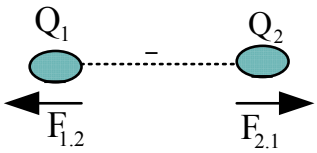

a. besarnya gaya interaksi kedua muatan adalah

$$F_{1.2} = F_{2.1}$$
$$= k\,\frac{Q_1 . Q_2}{r^2}$$
$$= 9\,x\,10^9\,\frac{10\,x\,10^{-6}.40\,x\,10^{-6}}{(20\,x\,10^{-2})^2}$$
$$= 90\ N$$

b. Besar dan arah gaya yang dialami oleh muatan 10 μC adalah gaya interaksi yang dirasakan oleh muatan Q_1=10 μC akibat adanya muatan Q_2 = 40 μC . Gaya yang sama besar juga dialami oleh Q_2 akibat adanya muatan Q_1. Arah dari Gaya pada Q_1 berlawanan dengan arah gaya pada Q_2. Jadi besarnya gaya pada Q_1 adalah 90 N (seperti pada perhitungan a) segaris dengan gaya pada Q_2 dengan arah menjauhi Q_2 seperti diperlihatkan pada gambar.
c. Gaya yang dialami muatan Q_2 apabila kedua muatan ditempatkan pada ruangan dengan konstanta dielektrikum 3 dapat dihitung dengan menggunakan persamaan (13.5c)

$$F = \frac{k}{K}\frac{Q_1 . Q_2}{r^2}$$
$$= \frac{1}{3} 90 \ N$$
$$= 30 \ N$$

Jadi gaya yang dialami Q_2 adalah 30 N (1/K dari gaya ketika kedua muatan berada di udara) dalam arah menjauhi Q_1.

Contoh soal 13.2:

Tiga buah muatan Q_1 = 25μC; Q_2 = - 20μC dan Q_3 = 40μC masing-masing ditempatkan pada titik-titik sudut segitga sama sisi. Panjang sisi segitiga tersebut adalah 30 cm. Berapakah gaya yang bekerja pada Q_1?

Penyelesaian:

Q_1 adalah muatan positip dan Q_2 adalah muatan negatif sehingga Q_1 dan Q_2 saling tarik menarik. Q_3 adalah muatan positip sehingga Q_1 dan Q_3 saling tolak menolak. F_{12} adalah gaya tarikmenarik antara Q_1 dan Q_2 sedangkan F_{13} adalah gaya tolak menolak antara Q_1 dan Q_3. Arah gaya-gaya F_{12} dan F_{13} adalah besaran vektor.

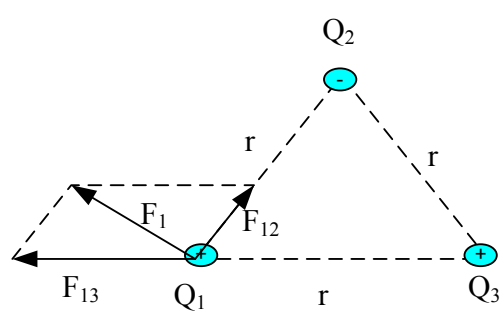

F_1 adalah resultan F_{12} dan F_{13}. Arah gaya-gaya F_1, F_{12} dan F_{13} digambarkan sebagai berikut :

Sudut antara gaya F_{12} dan F_{13} adala $\theta = 120^0$

Q_1 = 25 μC = 25 x10^{-6} C

Q_2 = -20 μC = -20 x 10^{-6} C
Q_3 = 40 μC = 40 x 10^{-6} C
r = 30 cm = 30 x 10^{-2} m
k = 9 x 10^9 N m^2/C^2

ditanyakan F_1.

$$F_1 = \sqrt{F_{12}^2 + F_{13}^2 + 2F_{12}F_{13}\cos\theta}$$

$$F_{1.2} = k\frac{Q_1 . Q_2}{r^2}$$

$$= 9 x 10^9 \frac{25 x 10^{-6} . 20 x 10^{-6}}{(30 x 10^{-2})^2}$$

$$= 50 N$$

$$F_{1.3} = k\frac{Q_1 . Q_3}{r^2}$$

$$= 9 x 10^9 \frac{25 x 10^{-6} . 40 x 10^{-6}}{(30 x 10^{-2})^2}$$

$$= 100 N$$

$$F_1 = \sqrt{F_{12}^2 + F_{13}^2 + 2F_{12}F_{13}\cos\theta}$$

$$= \sqrt{50^2 + 100^2 + 2x50x100x\cos 120}$$

$$= 86,6 N$$

13.4 Medan Listrik

Jika suatu muatan listrik Q berada pada suatu titik, maka menurut hukum Coulomb muatan lain disekeliling muatan Q mengalami gaya listrik. Jadi dapat dikatakan bahwa terdapat medan listrik di setiap titik di sekeliling muatan Q.

Dapat dikatakan bahwa muatan listrik adalah sumber medan listrik. Arah dari medan listrik pada suatu tempat adalah sama dengan arah gaya yang dialami muatan uji positif di tempat itu. Jadi pada muatan positif, arah medan listriknya adalah arah radial menjauhi sumber medan (arah keluar). Sedang pada muatan negatif arah medannya adalah arah radial menuju ke muatan tersebut (arah ke dalam).

Medan listrik dapat digambarkan dengan garis-garis khayal yang dinamakan garis-garis medan (garis-garis gaya). Garis-garis medan listrik tidak pernah saling berpotongan, menjauhi muatan positif dan menuju ke muatan negatif. Apabila garis gayanya makin rapat berarti medan listriknya semakin kuat. Sebaliknya yang garis gayanya lebih renggang maka medan listriknya lebih lemah. Arah garis gaya muatan positif dan negatif diperlihatkan pada Gambar 11.4. Gambar 11.4a adalah ilustrasi arah medan listrik dengan sumber medan muatan positif, sedangkan Gambar 11.4b adalah ilustrasi arah medan listrik dengan sumber medan muatan negatif.

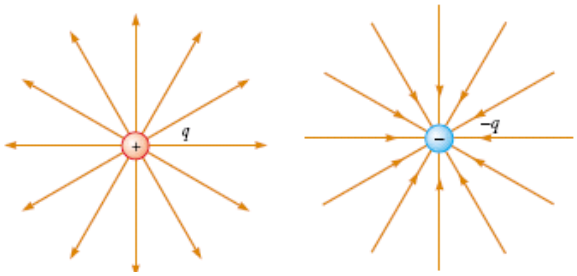

(a) (b)

Gambar 13.4 Arah medan listrik. a. Muatan positif b. Muatan negatif

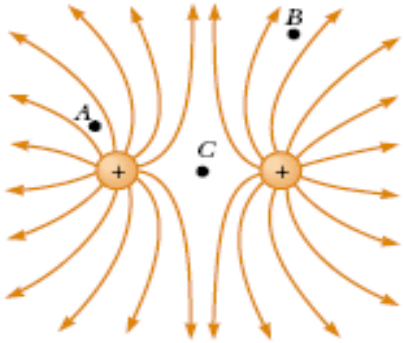

Apabila dalam ruangan terdapat dua buah muatan listrik yang saling berinteraksi, maka arah medan listriknya dapat digambarkan seperti pada Gambar 11.5.

Pada Gambar 13.5a diperlihatkan bahwa arah medan listrik menjauhi sumber medan listrik. Medan listrik di titik A lebih kuat dibanding dengan medan listrik ditik B. Mengapa? Sedangkan titik C adalah titik atau daerah yang medan listriknya sama dengan nol. Atau dapat dikatakan bahwa di titik C tidak ada medan listriknya.

Gambar 13.5.a. Arah medan listrik
oleh dua muatan positif

TUGAS 1:

Apabila sumber medan listrik pada Gambar 11.5.a adalah muatan negatif.
Apakah medan listrik di A lebih besar dibandingkan medan listrik di B?
Berapakah medan listrik di C?

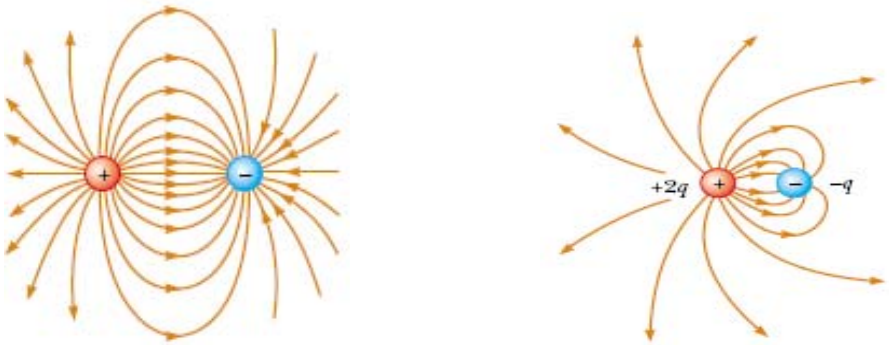

(a) dua muatan sama besar (b) dua muatan tidak sama besar

Gambar 13.6.Arah medan listrik oleh dua muatan positif dan negatif

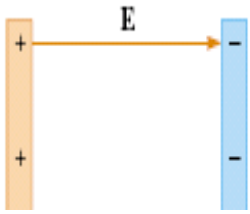

Gambar 13.7.Arah medan listrik pada dua keping sejajar

13.5 Kuat Medan Listrik

Untuk menentukan kuat medan listrik pada suatu titik, pada titik tersebut ditempatkan muatan pengetes *q'* yang sedemikian kecilnya sehingga tidak mempengaruhi muatan sumber/muatan penyebab medan listrik.

Gaya yang dialami oleh muatan pengetes *q'* adalah

$$F = \frac{1}{4\pi\varepsilon_o}\frac{q.q'}{r^2}$$

maka kuat medan listrik *E* pada jarak *r* didefinisikan sebagai hasil bagi gaya Coulomb yang bekerja pada muatan uji *q'* yang ditempatkan pada jarak *r* dari sumber medan dibagi besar muatan uji *q'*

$$E = \frac{F}{q'}$$

$$= \frac{1}{4\pi\varepsilon_0}\frac{q}{r^2} \qquad (13.6)$$

$$E = k\frac{q}{r^2}$$

Dari persamaan (13.6) jelas bahwa kuat medan listrik sama dengan gaya pada muatan positif *q'* dibagi dengan besarnya *q'*. Dalam sistem MKS, dimana gaya dalam Newton, muatan dalam coulomb, kuat medan listrik dinyatakan dalam satuan Newton per coulomb.

Dengan memperhatikan persamaan (13.5.c), maka kuat medan listrik pada suatu bahan dielektrikum adalah

$$E = \frac{k}{K}\frac{q}{r^2} \qquad (13.7)$$

dengan
E = kuat medan listrik, N/C

Contoh. 13.3
Hitung kuat medan listrik pada jarak 10 cm dari sebuah muatan Q_1 = 20μC.

Penyelesaian:

r = 10 cm = 0,1 m
Q_1 = 20μC
k = 9 x 10^9 N m^2/C^2

$$E = k\frac{q}{r^2}$$
$$= 9x10^9 \frac{20x10^{-6}}{(0,1)^2} \quad N/C$$
$$= 18.10^6 \ N/C$$

Contoh. 13.4

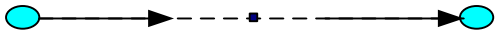

Dua buah muatan Q_1 = 30μC dan Q_2 = -40μC dipisahkan pada jarak 50 cm satu sama lain.

a. Hitung kuat medan listrik pada Q_2.
b. Hitung medan medan listrik pada titik A. Titik A berjarak 20 cm dari Q_1 dan 30 cm dari Q_2.
c. Titik B adalah tempat di mana kuat medan listriknya sama dengan $2E_1$.Dimanakah posisi titik B?

Penyelesaian:
r = 50 cm = 0,5 m
Q_1 = 30μC = 30 x 10^{-6} C
Q_2 = -40 μC = -40 x 10^{-6} C
k = 9 x 10^9 N m^2/C^2

a. Kuat medan pada Q_2
Kuat medan pada Q_2 disebabkan oleh Q_1

$$E = k\frac{Q_1}{r^2}$$
$$= 9x10^9 \frac{20x10^{-6}}{(0,5)^2} \quad N/C$$
$$= 72.10^4 \ N/C$$

b. Kuat medan di A adalah kuat medan yang disebab oleh Q_1 dan Q_2

$$E_A = \sqrt{E_1^2 + E_2^2 + 2E_1E_2\cos\theta}$$

$$E_1 = k\frac{Q_1}{r_1^2}$$

$$= 9x10^9 \frac{20x10^{-6}}{(0,2)^2} \quad N/C$$

$$= 45.10^5 \; N/C$$

$$E_2 = k\frac{Q_2}{r_1^2}$$

$$= 9x10^9 \frac{40x10^{-6}}{(0,3)^2} \quad N/C$$

$$= 120.10^5 \; N/C$$

θ=0 yaitu sudut antara E_1 dan E_2, karena E_1 dan E_2 searah., jadi

$$E_A = \sqrt{E_1^2 + E_2^2 + 2E_1E_2\cos\theta}$$

$$= \sqrt{(45.10^5)^2 + (120.10^5)^2 + 2.x45.10^5 x120x10^5}$$

$$= 165.10^5 \; N/C$$

c. $E = E_1+E_2$
Di titik B, $E_1 = E_2$. Misalkan titik b berjarak r dari Q_1, maka

$$E_1 = k\frac{Q_1}{r^2}$$

$$= 9x10^9 \ \frac{20x10^{-6}}{(r)^2} \quad N/C$$

$$= \frac{18x10^4}{r^2} \ N/C$$

$$E_2 = k\frac{Q_2}{(0,5-r)^2}$$

$$= 9x10^9 \ \frac{40x10^{-6}}{(0,5-r)^2} \quad N/C$$

$$= \frac{36x10^4}{(0,5-r)^2} \ N/C$$

$$E_1 = E_2$$

$$18(0,25 - r + r^2) = 36\ r^2$$

$$4,5 - 18r - 18r^2 = 0$$

$$r = -(-18) \pm \frac{\sqrt{(-18)^2 - 4x18x4,5}}{2x18}$$

$$r = 18cm$$

Jadi titik B berjarak 18 cm dari titik Q_1 kuat medan $E=2E_1$ atau $E_1 = E_2$

13.6 Hukum Gauss

Hukum Gauss diperkenalkan oleh Karl Friedrich Gauss (1777–1866) seorang ahli matematika dan astronomi dari Jerman. Hukum Gauss menjelaskan hubungan antara jumlah garis gaya yang menembus permukaan yang melingkupi muatan listrik dengan jumlah muatan yang dilingkupi.

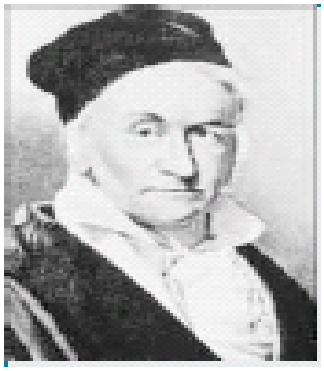

Gambar 13.8 Karl Friedrich Gauss

Hukum Gauss dapat digunakanuntuk menghitung kuat medan medan listrik dari beberapa keping sejajar ataupun bola bermuatan.

Selanjutnya didefinisikan flux listrik (ϕ) yaitu jumlah garis gaya dari medan listrik E yang menembus tegak lurus suatu bidang (A).

Secara matematika hubungan tersebut dinyatakan sebagai

$$\Phi = E\,x\,A \qquad (13.8)$$

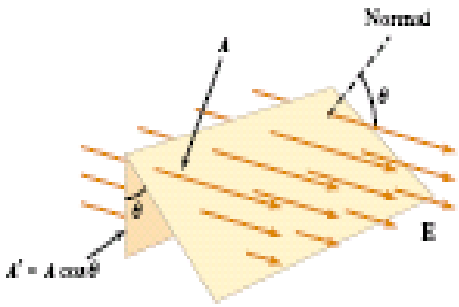

Gambar 13.9 Sudut antara medan listrik dan bidang

Apabila medan listrik tidak tegaklurus menembus bidang, berarti medan listrik membentuk sudut θ terhadap bidang seperti diperlihatkan pada Gambar 11.8, maka flux listrik dinyatakan sebagai

$$\Phi = E\ A\cos\theta \qquad (13.9)$$

Berdasarkan konsep flux listrik tersebut, Gauss mengemukakan hukumnya sebagai berikut :

Jumlah garis medan yang menembus suatu permukaan tertutup sebanding dengan jumlah muatan listrik yang dilingkupi oleh permukaan itu.

Secara matematis dinyatakan sebagai

$$\Phi = E\ A\cos\theta = \frac{q}{\varepsilon_0} \tag{13.10}$$

dengan
Φ = flux listrik (jumlah garis gaya listrik)
E = kuat medan listrik pada permukaan tertutup
A = luas permukaan tertutup
θ = sudut antara E dan garis normal bidang
q = muatan yang dilingkupi permukaan tertutup
ε_o = permitivitas udara

Jika E tegak lurus dengan bidang A, maka persamaan (11.10) dapat dinyatakan sebagai

$$E\ A = \frac{q}{\varepsilon_0}$$

$$E = \frac{1}{\varepsilon_o}\frac{q}{A} \tag{13.11}$$

$$E = \frac{1}{\varepsilon_o}\sigma \qquad E = \frac{\sigma}{\varepsilon_0}$$

dengan σ = muatan persatuan luas

13.6.1 Kuat Medan Listrik Antara Dua Keping Sejajar

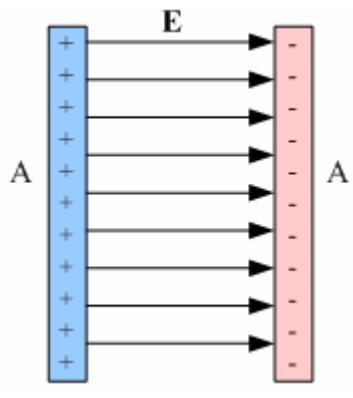

Gambar 13.10 Medan listrik pada dua keping sejajar

Dua keping konduktor sejajar luas masing-masing keping adalah *A*. Jika pada masing-masing keping diberi muatan yang berbeda, yaitu positif dan negatif maka akan timbul medan listrik seperti diperlihatkan pada Gambar 11.10.

Besarnya kuat medan listrik antara dua keping sejajar memenuhi persamaan (13.11)

$$E = \frac{\sigma}{\varepsilon_0}$$

apabila ruang diantara dua keping bukan udara atau hampa melainkan suatu bahan dengan permitivitas ε, maka persamaan (13.11) menjadi

$$E = \frac{\sigma}{\varepsilon} \qquad (3.12)$$

<u>Contoh 13.5 :</u>

Dua buah keping konduktor sejajar yang tiap kepingnya berbentuk persegi panjang bermuatan masing-masing -6 μC dan 6 μC. Luas penampang masing-masing keping adalah 0,16 m^2. Bila diantara keping diisi udara dengan permitivitas udara adalah ε_o=8,85 x 10^{-12} C^2/N .m.

Tentukan :

a. rapat muatan pada keping.
b. Kuat medan listrik antara dua keping.

<u>Penyelesaian :</u>

a. rapat muatan setiap keping adalah

$$\sigma = \frac{Q}{A}$$

$$= \frac{8x10^{-6}}{16x10^{-2}} \frac{C}{m^2}$$

$$= 5.10^{-5} \frac{C}{m^2}$$

b. kuat medan listrik antara kedua keping dapat dihitung dari persamaan (13.11)

$$E = \frac{\sigma}{\varepsilon_o}$$

$$= \frac{5.10^{-5}}{8,85 \ x \ 10^{-12}} \ N.C$$

$$= 56,5.10^{5} \ N.C$$

13.6.2 KUAT MEDAN LISTRIK OLEH BOLA KONDUKTOR

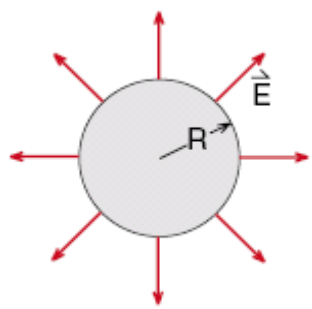

Gambar 13.11 Bola konduktor Bermuatan

Pada sebuah bola konduktor yang jari-jarinya *R*, apabila diberi muatan listrik sebanyak *Q* maka muatan akan menyebar di seluruh permukaan bola. Kuat medan listrik dapat dinyatakan dalam tiga keadaan yaitu kuat medan listrik di dalam bola konduktor, pada kulit bola dan di luar bola komduktor.

a. Kuat medan listrik di dalam bola konduktor $r<R$, adalah :
$E = 0$

b. Kuat medan listrik pada kulit bola ; $r = R$

$$E \ .A = \frac{Q}{\varepsilon_0} \qquad E.4\pi R^2 = \frac{Q}{\varepsilon_0}$$

(13.13)

$$E = \frac{1}{4\pi R^2}\frac{Q}{\varepsilon_0} \qquad E = k\frac{Q}{R^2}$$

c. Kuat medan listrik di luar bola ; $r > R$

$$E\ .A = \frac{Q}{\varepsilon_0} \qquad E.4\pi r^2 = \frac{Q}{\varepsilon_0}$$

$$E = \frac{1}{4\pi r^2}\frac{Q}{\varepsilon_0} \qquad E = k\frac{Q}{r^2} \tag{13.14}$$

<u>Contoh 13.6 :</u>
Sebuah bola konduktor jari-jarinya 60 cm, diberi sejumlah muatan yang total muatannya adalah 1800 μC. Tentukan

a. rapat muatan pada permukaan bola.
b. kuat medan listrik pada jarak 30 cm dari permukaan bola.
c. kuat medan listrik pada jarak 60 cm dari permukaan bola.
d. kuat medan listrik pada jarak 100 cm dari permukaan bola.

<u>Penyelesaian :</u>
R = 60 cm = 0,6 m
Q = 1800μC = 18 x 10^{-4} C
k = 9 x 10^9 N m^2/C^2

a. rapat muatan pada permukaan bola adalah total muatan per luas permukaan bola

$$\sigma = \frac{Q}{4\pi R^2}$$
$$= \frac{18x10^{-4}}{4\pi.(0,6)^2}\frac{C}{m^2}$$
$$= \frac{18x10^{-4}}{4\pi.36x10^{-2}}\frac{C}{m^2}$$
$$= 39,8.10^5\ \frac{C}{m^2}$$

b. kuat medan listrik pada jarak 30 cm dari permukaan bola
r = 30 cm, jadi $r < R$
menurut ukum Gauss, untuk $r < R$ (dalam bola konduktor) $E = 0$

c. kuat medan listrik pada jarak 60 cm dari permukaan bola

r = 60 cm, jadi $r = R$.

Dari persamaan (11.14) maka

$$E = k\frac{Q}{R^2}$$

$$= 9x10^9 \frac{18x10^{-4}}{(0,6)^2}\frac{N}{C}$$

$$= 45.10^6\ NC$$

d. kuat medan listrik pada jarak 100 cm dari permukaan bol; $r > R$

Dari persamaan (11.14) maka

$$E = k\frac{Q}{r^2}$$

$$= 9x10^9 \frac{18x10^{-4}}{(1)^2}\frac{N}{C}$$

$$= 162.10^5\ N.C$$

13.7 Potensial dan Energi Potensial

Potensial listrik adalah besaran skalar yang dapat dihitung dari kuat medan listrik dengan operator pengintegralan. Untuk menghitung potensial di suatu titik harus ada perjanjian besar potensial listrik pada suatu titik pangkal tertentu. Misalnya di tak berhingga diperjanjikan potensialnya nol. Potensial listrik di titik tertentu misalkan titik A, yang berada dalam medan magnet E dan berjarak r dari muatan q sebagai sumber medan listrik dapat dinyatakan sebagai

$$V_a = k\frac{q}{r} \quad (13.14)$$

Persamaan (13.14) dapat dibaca sebagai potensial disuatu titik adalah harga negatif dari integral garis kuat medan listrik dari tak berhingga ke titik tersebut.

Potensial oleh beberapa muatan titik dapat dihitung dengan menjumlah secara aljabar potensial oleh masing-masing titik bermuatan tersebut, potensial di b oleh muatan q_1, - q_2, -q_3 …….. dan q_n, berturut-turut jaraknya dari a adalah r_1, r_2, r_3 …….. r_n :

$$V_a = \frac{q_1}{4\pi\in_o r_1} - \frac{q_2}{4\pi\in_o r_2} - \frac{q_3}{4\pi\in_o r_3} - \ldots \frac{q_n}{4\pi\in_o r_n} \quad (13.15a)$$

$$V_a = k\frac{q_1}{r_1} - k\frac{q_2}{r_2} - k\frac{q_3}{r_3} + \ldots\ldots + k\frac{q_n}{r_n} \qquad (13.15b)$$
$$V_a = V_1 - V_2 - V_3 + \ldots\ldots + V_n$$

Perhatikan dari persamaan (13.15), bahwa jenis muatan sumber medan yaitu muatan positif atau negatif menentukan nilai posistif atau negatif potensial listrik di suatu titik.

Contoh soal 13.7 :
Sebuah muatan q = 40 μc. Berapa potensial dititik P yang berjarak 20 cm dan titik Q yang berjarak 60 cm?

Penyelesaian :
q = 40 μC = 40 x 10^{-6} C
r_p = 20 cm = 20 x 10^{-2} m
r_Q = 60 cm = 60 x 10^{-2} m

$$V_p = k\frac{q}{r_p} = \left(9x10^9\right)\frac{40x10^{-6}}{20x10^{-2}}$$
$$= 1{,}8x10^5\,volt = 180 \quad kV$$
$$V_Q = k\frac{q}{r_Q} = \left(9x10^9\right)\frac{40x10^{-6}}{60x10^{-2}}$$
$$= 3{,}6x10^4\,volt = 36 \quad kV$$

Persamaan (13.14) menunjukkan potensial listrik di titik A. Apabila di titik A ada muatan q', maka energi potensial yang dimiliki (E_a) yang dimiliki muatan q' tersebut adalah

$$E_a = q'.V_a \qquad (13.16)$$

Apabila muatan q' dipindahkan dari posisi awal (1) ke posisi akhir (2) seperti diperlihatkan pada Gambar 11.11, maka besarnya usaha W_{12}. Besarnya usaha untuk perpindahan ini sama dengan ΔE_p. Secara matematis dapat dinyatakan sebagai

$$W_{12} = \Delta E_p$$
$$= E_{p2} - E_{p1} \qquad (13.17)$$

Dengan mengingat persamaan (13.16), maka

$$W_{12} = E_{p2} - E_{p1}$$
$$= q'V_2 - q'V_1$$

$$W_{12} = q'(V_2 - V_1)$$

(13.18)

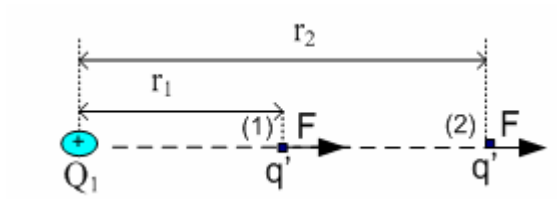

Gambar 13.11 Ilustrasi usaha

<u>Contoh soal 13.8 :</u>

Berapa usaha yang diperlukan untuk membawa elektron (q' = -1,6 x 10^{-19}C) dari kutub positif baterai 12 V ke kutub negatifnya?

<u>Penyelesaian :</u>

V = -12 V

Q' = -1,6 x 10^{-19} C

$$W = \Delta Ep = q' \ . \ V$$
$$= (-1{,}6 \ x \ 10^{-19})(-12)$$
$$= 1{,}92 \ x \ 10^{-18} \ Joule$$

Persamaan (13.18) menyatakan bahwa usaha untuk memindahkan muatan uji q' dari titik 1 ke titik 2 sama dengan besar muatan uji dikalikan dengan beda potensial anata V_2 dan V_1. Persamaan (13.18) dapat dituliskan dalam bentuk beda potensial sebagai

$$W_{12} = q'.V_{21} \qquad (13.19)$$

<u>Contoh soal 13.9 :</u>
Dari Contoh soal 13.7, berapakah beda potensial antara titik P dan Q?

<u>Penyelesaian :</u>
q = 40 μC = 40 x 10^{-6} C
r_p = 20 cm = 20 x 10^{-2} m
r_Q = 60 cm = 60 x 10^{-2} m

$$V_p = k\frac{q}{r_p} = \left(9x10^9\right)\frac{40x10^{-6}}{20x10^{-2}}$$
$$= 1{,}8x10^5\,volt = 180 \quad kV$$
$$V_Q = k\frac{q}{r_Q} = \left(9x10^9\right)\frac{40x10^{-6}}{60x10^{-2}}$$
$$= 3{,}6x10^4\,volt = 36 \quad kV$$

Beda potensial titik P dan Q adalah V_{PQ}
$V_{PQ} = V_P - V_Q$
= 180 kV – 36 kV
= 154 kV
Jadi beda potensial antara titik P dan Q adalah 154 kV

13.8 Kapasitor

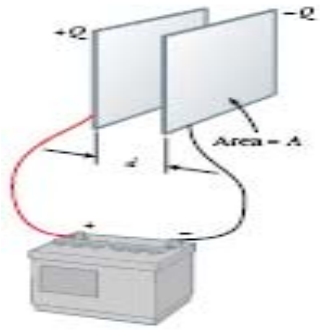

Gambar 13.12 Kapasitor keping sejajar (Serway ,2004)

Jika suatu sistem yang terdiri dari dua konduktor dihubungkan dengan kutub-kutub sumber tegangan, maka kedua konduktor akan bermuatan sama tetapi tandanya berlawanan. dikatakan telah tejadi perpindahan muatan dari konduktor yang satu ke konduktor yang lain. Sistem dua konduktor yang akan bermuatan dan tandanya berlawanan ini dinamakan **kapasitor.**

Jika besarnya muatan kapasitor tersebut masing-masing q dan beda potensial antara kedua konduktor dari kapasitor tersebut V_{AB}, maka kapsitansi kapasitor

$$C = \frac{q}{\Delta V} \qquad (13.20)$$

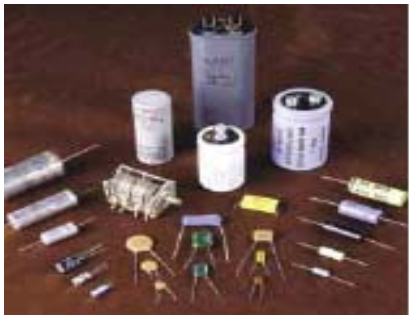

Gambar 13.13 Berbagai bentuk kapasitor (Serway, 2004)

Apapun bentuk konduktornya, suatu kapasitor diberi simbol

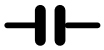

Gambar 13.14 Simbol kapasitor

Besarnya kapasitansi suatu kapasitor bergantungan pada bentuk dan ukuran konduktor pembentuk sistem kapasitor tersebut. Ada tiga macam kapasitor menurut bentuk dari konduktor penyusunannya, yaitu kapasitor dua plat sejajar, kapasitor dua bola konsentris dan kapasitor silinder koaksial.

13.8.1 Kapasitor Plat Sejajar

Pada keping sejajar kuat medan listrik dinyatakan dalam persamaan (13.11) berikut

$$E = \frac{\sigma}{\varepsilon_0} \qquad \text{atau} \qquad E = \frac{q}{\varepsilon_0 A}$$

Hubungan antara kuat medan listrik dan beda potensial V antara dua keping sejajar yang berjarak d adalah

$$V = E\,d \tag{13.22}$$

$$V = \frac{qd}{\varepsilon_0 A} \qquad \text{atau } C = \frac{q}{V} \tag{13.23}$$

$$V = \frac{q}{C}$$

dengan
C= kapasitansi kapasitor keping sejajar
A = luas tiap keping
d = jarak pisah antar keping

<u>Contoh soal 13.10 :</u>

Tentukan kapasitas kapasitor keping sejajar yang luas masing-masing kepingnya adalah 2,25 cm^2. Jarak antara keping adalah 2 mm. Diketahui bahan dielektriknya mika, dengan ε_r = 7,0 dan ε_0 =8,85 x 10^{-12} C^2/Nm^2.

<u>Penyelesaian :</u>

A = 2,25 cm^2 = 2,25 x 10^{-4} m^2
d = 2 mm = 2 x 10^{-3} m
ε_r = 7,0
ε_0 = 8,85 x 10^{-12} C^2/Nm^2

$$C = \varepsilon_r \varepsilon_0 \frac{A}{d}$$

$$= (7{,}0)(8{,}85x10^{-12})\frac{2{,}25x10^{-4}}{2x10^{-3}}$$

$$= 6{,}9693x10^{-12}\,F$$

$$= 7 \text{ piko Farad} = 7\ pF$$

Contoh soal 13.11 :

Jika kita diminta untuk membuat kapasitor plat sejajar yang kapasitansinya 1 F dan kedua plat dipisahkan pad jarak 1 mm. Plat sejajar tersebut berbentuk bujursangkar, berapakah panjang sisi bujur sangkar tersebut?

Penyelesaian :

C= 1 F

ε_0 = 8,85 x 10^{-12} C^2/Nm^2

$$C = \varepsilon_0 \frac{A}{d}$$

$$1 = (8{,}85x10^{-12})\frac{A}{10^{-3}}$$

$$A = \frac{10^3}{8{,}85x10^{-12}} m^2 = 112{,}99435\,km^2$$

Sisi-sisi dari bujur sangkar adalah 10,63 km

Dari hasil hitungan tersebut dapat dibayangkan betapa besar ukuran plat sejajar yang diperlukan untuk membuat kapasitor dengan kapasitansi 1 F. Karena itu biasanya kapasitor memiliki orde satuan dalam mikro Farad sampai piko Farad.

Tugas:

Apabila kalian diminta untuk membuat kapasitor plat sejajar berbentuk bujursangkar yang kapasitansnya 1 pF dan kedua plat dipisahkan pada jarak 1 mm. Berapakah sisi bujur sangka plat sejajr tersebut?

13.8.2 Kapasitor Bola

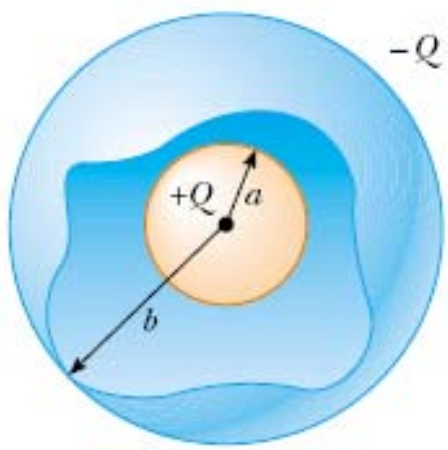

Gambar 13.15 Kapasitor Bola

Kapasitor bola adalah sistem dua konduktor terdiri dari dua bola sepusat radius R_1 dan R_2. bentuk dari kapasitor bola diperlihatkan seperti pada Gambar 13.15.

Besarnya beda potensial antara a dan b

$$\begin{aligned} \Delta V &= \left|V_b - V_a\right| \\ &= \frac{Q}{4\pi\varepsilon_0}\left(\frac{1}{a} - \frac{1}{b}\right) \qquad (13.24) \\ &= \frac{Q}{4\pi\varepsilon_0}\left(\frac{b-a}{ab}\right) \end{aligned}$$

$$Q = 4\pi\varepsilon_0 \frac{ab}{b-a}\Delta V \qquad (13.25)$$

Jadi kapasitans dari kapasitor dua bola kosentris yang radiusnya a dan b

$$C = 4\pi\varepsilon_0 \frac{ab}{b-a} \qquad (13.26)$$

Contoh soal 13.12 :

Sebuah kapasitor berbentuk bola dengan diameter bola luar adalah 2 cm dan diameter bola dalam adalah 1 cm.

a. Berapakah kapasitasi kapasitor tersebut apabila diantara kedua bola diisi udara?

b. Berapakah kapasitansinya apabila diantara kedua bola diberi bahan yang permitivitahannya adalah 5?

Penyelesaian :

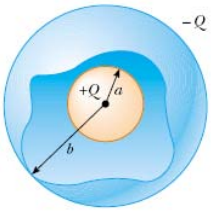

Bentuk kapasitor bola adalah

a = 2 cm = 2 x 10^{-2} m
b = 1 cm = 4 x 10^{-2} m
ε_0 = 8,85 x 10^{-12} C^2/Nm^2
ε_r = 5

a. Antara dua bola diisi udara

$$C = 4\pi\varepsilon_0 \frac{ab}{b-a}$$

$$C = 4x3{,}14x8{,}85x10^{-12}\frac{2.10^{-4}}{10^{-2}} = 222{,}3.10^{-14}$$

$$= 2{,}22\,\text{pF}$$

b.Antara dua bola diisi bahan dielektrikum

$$C = 4\pi\varepsilon_0\varepsilon_r \frac{ab}{b-a}$$

$C = \varepsilon_r C_0$ = 5 x 2,22 pF
= 10,11 pF

Jadi setelah diisi bahan dielektrikum kapasitansi kapasitor naik sebesar ε_r kali

13.8.3 Kapasitor Silinder

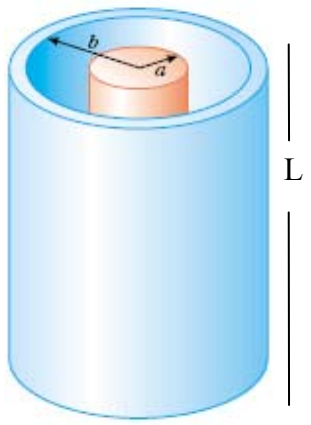

Gambar 13.16 Kapasitor silinder

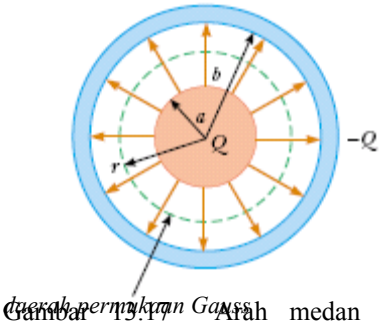

Gambar 13.17 Arah medan listrik dan pemukaan Gauss Kapasitor silinder

Kapasitor silinder terdiri atas dua silinder koaksial dengan radius R_1 dan R_2, Panjang silinder adalah L dengan $R_2 << L$, muatan pada silinder dalam adalah $+Q$, sedangkan pada silinder luar adalah $-Q$, arah medan listrik dan permukaan Gauss diperlihatkan pada Gambar13.17.

Menurut Gauss, untuk daerah $R_1 \leq r \leq R_2$ kuat medan listrik E_r,

$$E_r = \frac{\lambda}{2\pi\varepsilon_o r} = \frac{Q}{2\pi\varepsilon_o L r} \qquad (13.27)$$

$$Q = \frac{2\pi\varepsilon_o L}{\ell n \frac{b}{a}} V_{ab} \qquad (13.28)$$

Jadi kapasitansi kapasitor silinder dengan radius a dan b, serta panjang L adalah

$$C = \frac{2\pi\varepsilon_o L}{\ell n \frac{b}{a}} \qquad (13.29)$$

<u>Contoh soal 13.13 :</u>

Sebuah kapasitor berbentuk silinder dengan diameterluar adalah 3 cm dan diameter silinder dalam adalah 2 cm. Panjang silinder adalah 5 cm

a. Berapakah kapasitasi kapasitor tersebut apabila diantara kedua silinder diisi udara?

b. Berapakah kapasitansinya apabila diantara kedua silinder diberi bahan yang permitivitasannya adalah 4?

Penyelesaian :

a = 2 cm = 2 x 10^{-2} m
b = 3 cm = 3 x 10^{-2} m
L = 5 cm = 5x10^{-2}m
ε_0 = 8,85 x 10^{-12} C^2/Nm^2
ε_r = 4

a. Kapasitansi kapasitor silinder jika antara dua silinder diisi bola adalah

$$C = \frac{2\pi\varepsilon_o L}{ln\frac{b}{a}} \qquad ln\frac{b}{a} = ln\frac{3}{2} = 0,4$$

$$C = \frac{2\,x3,14x8,85.10^{-12}\ 5.10^{-2}}{4.10^{-1}}$$

$$= 6,95.10^{-12}\text{ F} = 6,95\text{ pF}$$

b.Kapasitansi kapasitor silinder jika antara dua silinder diisi dielektrikum adalah

$$C = \frac{2\pi\varepsilon_r\varepsilon_o L}{ln\frac{b}{a}}$$

Bila kapasitans dari kapasitor ketika diisi udara adalah C_0, maka setelah diisi dilektrikum, kapasitansi dari kapasitor adalah

$$C = \varepsilon_r C_0$$

$$C = 4x6,95\ pF$$

$$= 27,79\text{ pF}$$

13.8.4 Sambungan Kapasitor.

Beberapa kapasitor dapat disambung secara seri, pararel, atau kombinasi seri dan pararel. Sambungan beberapa kapasitor tersebut dapat diganti dengan satu kapasitor yang sama nilainya.

Sambungan Seri.

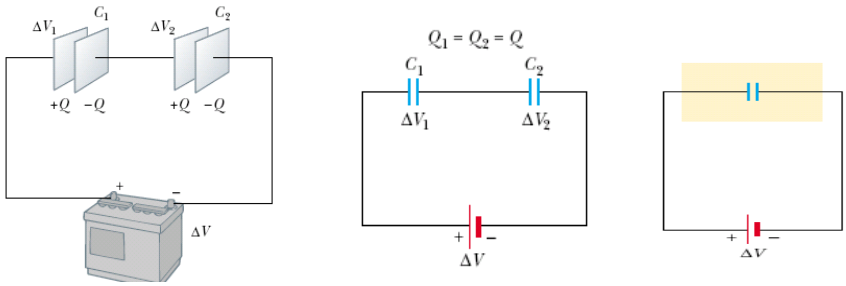

Dua buah kapasitor C_1 dan C_2 disambung seri seperti diperlihatkan pada Gambar 13.18. Pada sambungan seri besarnya muatan pada masing-masing kapasitor sama. Ketika dua kapasitor tersebut dihubungkan dengan sumber tegangan seperti pada Gambar 13.18, maka keping kiri dari kapasitor C_1 bermuatan positif q. Keping kanan kapasitor C_1 akan menarik elektron dari keping kiri kapasitor C_2 sehingga muatan keping kanan kapasitor C_1 bermuatan $-q$ dan keping kiri kapasitor C_2 bermuatan $+q$.

a. sambungan seri dihubungkan dengan sumber tegangan

c. Simbol kapasitor disambung seri

b. Simbol kapasitor

Gambar 13.18 Kapasitor-kapasitor disambung seri

Beda potensial ΔV pada kapasitor tersambung seri dapat dinyatakan sebagai

$$\Delta V = \Delta V_1 + \Delta V_2$$

dengan

$$\Delta V = \frac{Q}{C_s} \qquad \Delta V_1 = \frac{Q}{C_1} \qquad \Delta V_2 = \frac{Q}{C_2}$$

Besarnya Kapasitans pengganti kapasitor terhubung seri diperoleh dari

$$\Delta V = \Delta V_1 + \Delta V_2$$

$$\frac{Q}{C_s} = \frac{Q}{C_1} + \frac{Q}{C_2} \rightarrow \frac{1}{C_s} = \frac{1}{C_1} + \frac{1}{C_2} \qquad (13.30)$$

Untuk n kapasitor disambung seri, kapasitans yang senilai C_S,

$$\frac{1}{C_S} = \sum_{i=1}^{n} \frac{1}{C_i} \qquad (13.31)$$

Sambungan pararel

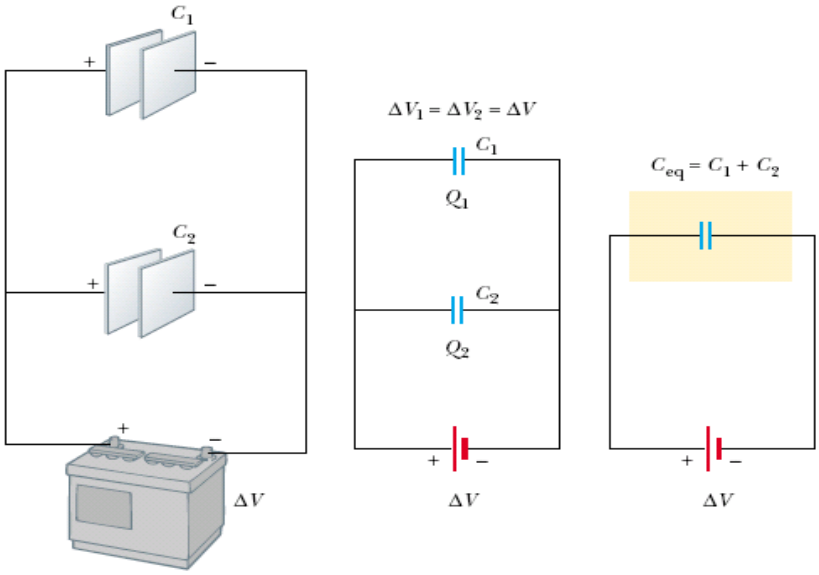

Dua buah kapasitor yang kapasitansnya C_1 dan C_2 disambungkan secara pararel seperti diperlihatkan pada Gambar 13.19. Beda tegangan pada ujung-ujung kapasitor yang terhubung paralel adalah sama. Sedangkan muatan pada total kapasitor akan terbagi pada C_1 dan C_2.

b. Sambungan paralel dihubungkan dengan sumber tegangan

d. Simbol kapasitor disambung paralel

c. Simbol kapasitor pengganti

Gambar 13.19 Kapasitor-kapasitor disambung paralel

Beda potensial ΔV pada kapasitor tersambung paralel dapat dinyatakan sebagai

$$\Delta V = \Delta V_1 = \Delta V_2$$

dengan $$Q = Q_1 + Q_2 \qquad (13.32)$$

$$Q = \Delta V . C_p \qquad Q_1 = \Delta V . C_1 \qquad Q_2 = \Delta V . C_2$$

$$C_{p1} = C_1 + C_2$$
$$= 1 \text{ pF} + 3\text{pF} = 4 \text{ pF}$$

Besarnya kapasitans pengganti kapasitor terhubung paralel dapat diperoleh dari

$$Q = Q_1 + Q_2$$
$$\Delta V . C_p = \Delta V . C_1 + \Delta V . C_2 \qquad (13.33)$$
$$C_p = C_1 + C_2$$

Untuk n kapasitor disambung seri, kapasitans yang senilai C_p,

$$C_p = \sum_{i=1}^{n} C_i \qquad (13.34)$$

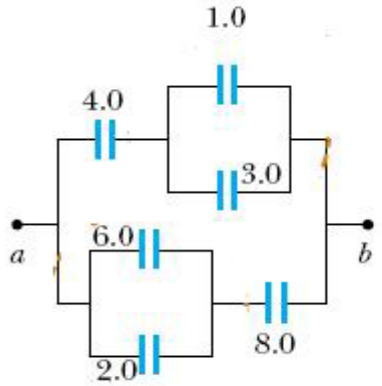

<u>Contoh soal 13.1</u>4 :
Enam buah kapasitor masing masing C_1= 4 pF, C_2= 1 pF, C_3= 3 pF, C_4= 6 pF, C_5= 2 pF, dan C_6= 8 pF. Disambung seperti pada gambar berikut. Berapakah kapasitans dari kapasitor pengganti?

Penyelesaian :

Sambungan 6 kapasitor tersebut adalah kombinasi antara sambungan kombinasi seri dan paralel.

- Sambungan C_2 dan C_3 disambung paralel dan diperoleh C_{p1}= 4 pF
- Sambungan C_4 dan C_5 disambung paralel dan diperoleh C_{p2}= 8 pF
- Pada rangkaian sebelah kanannya C_1 disambung seri dengan C_{p1} dan diperoleh kapasitor pengganti C_{s1}=2 pF
- Pada rangkaian sebelah kanannya C_{p2} disambung seri dengan C_6 dan diperoleh kapasitor pengganti C_{s2}= 4pF
- Langkah terakhir C_{s1} tersambung paralel dengan C_{s2} hasilnya 6 pF
- Jadi kapasitans pengganti ke enam kapasitor tersebut adalah sebuah kapasitor yang memiliki kapasitans sebesar 6 pF

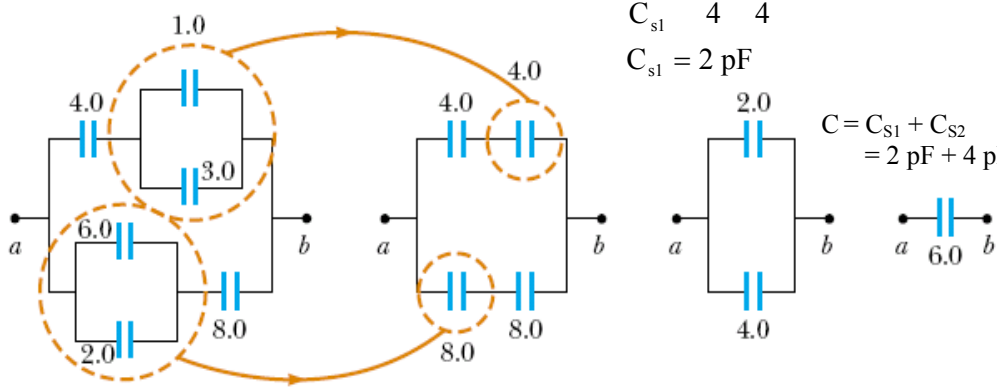

$C_{p1} = C_2 + C_3$
$= 1\text{ pF} + 3\text{ pF} = 4\text{ pF}$

$$\frac{1}{C_{s1}} = \frac{1}{4} + \frac{1}{4}$$

$C_{s1} = 2\text{ pF}$

$C = C_{S1} + C_{S2}$
$= 2\text{ pF} + 4\text{ pF} = \mathbf{6\ pF}$

$C_{p2} = C_4 + C_5$
$= 6\text{ pF} + 2\text{ pF} = 8\text{ pF}$

$$\frac{1}{C_{s2}} = \frac{1}{8} + \frac{1}{8}$$

$C_{s2} = 4\text{ pF}$

13.8.5 Energi Kapasitor.

Jika suatu kapasitor dihubungkan dengan sumber tegangan artinya kapasitor tersebut dimuati. Pada saat itu terjadi perpindahan muatan dari konduktor dengan potensial rendah ke potensial tinggi. Suatu kapasitor yang dimuati dengan dihubungkan dengan sumber tegangan dan kemudian sumber tegangan dilepaskan maka pada kapasitor masih ada beda tegangan akibat muatan pada dua konduktor. Jadi kapasitor dapat disimpan enegi. Berikut akan dihitung energi yang dapat disimpan dalam kapasitor.

Mula-mula jumlah muatan dalam kapasitor adalah nol, maka untuk menambah muatan diperlukan usaha W. Usaha total untuk memuati kapasitor sebanyak Q adalah

$$W = \tfrac{1}{2}\frac{Q^2}{C} \qquad (13.35)$$

Usaha ini tidak hilang melainkan tetap tersimpan dalam kapasitor menjadi energi kapasitor U adalah

$$\mathrm{U} = \tfrac{1}{2}\frac{Q^2}{C} = \tfrac{1}{2}C\,V_{ab}^2 = \tfrac{1}{2}Q\,V_{ab} \qquad (13.36)$$

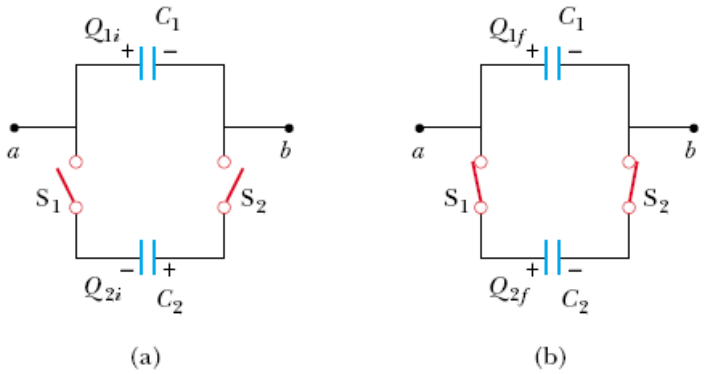

Dua buah kapasitor plat sejajar C_1 dan C_2 dengan $C_1 > C_2$ dimuati dengan beda potensial ΔV_i. Kemudian kapasitor diputuskan dari batere dan setiap plat disambungkan dengan sumber tegangan seperti pada Gambar 13.19a. Kemudian saklar S_1 dan S_2 ditutup seperti pada Gambar 13.19a. Berapa beda potensial ΔV_f antara a dan b setelah saklar S_1 dan S_2 ditutup?

Sebelum saklar ditutup diperoleh hubungan

$$Q_{1i} = C_1.\Delta V_i \qquad Q_{2i} = -C_2.\Delta V_i$$

Total muatan

$$Q = Q_{1i} + Q_{2i} = (C_1 - C_2)\Delta V_i$$

Setelah saklar ditutup

$$Q_{1f} = C_1.\Delta V_f \qquad Q_{2f} = C_2.\Delta V_f \qquad Q_{1f} = \frac{C_1}{C_2} Q_{2f}$$

$$Q = Q_{1f} + Q_{2f} = \frac{C_1}{C_2} Q_{2f} + Q_{2f}$$

$$Q = (\frac{C_1 + C_2}{C_2}) Q_{2f}$$

$$Q_{2f} = (\frac{C_2}{C_1 + C_2}) Q \qquad Q_{1f} = (\frac{C_1}{C_1 + C_2}) Q$$

$$\Delta V_{1f} = \frac{Q_{1f}}{C_1} = \frac{Q\,[C_1/(C_1 + C_2)]}{C_1} = \frac{Q}{C_1 + C_2}$$

$$\Delta V_{2f} = \frac{Q_{2f}}{C_2} = \frac{Q\,[C_2/(C_1 + C_2)]}{C_2} = \frac{Q}{C_1 + C_2}$$

Beda potensial antara *a* dan *b* setelah saklar S_1 dan S_2 ditutup

$$\Delta V_f = \left(\frac{C_1 - C_2}{C_1 + C_2}\right) \Delta V_i \qquad (13.37)$$

Energi yang tersimpan di kapasitor setelah saklar ditutup

$$U_f = \frac{1}{2}C_1(\Delta V_f)^2 + \frac{1}{2}C_2(\Delta V_f)^2 = \frac{1}{2}(C_1 + C_2)(\Delta V_f)^2 \qquad (13.38)$$

Jadi setelah saklar ditutup kapasitor akan menyimpan energi sebanding dengan kapasitansinya beda potensial sumber tegangan.

13.9 UJI KOMPETENSI

Soal pilihan ganda

1. Ada empat buah titik A,B,C dan D bermuatan listrik. Titik A menolak titik B, titik B menarik titik C dan titik C menolak titik D. Jika muatan D negatif, maka muatan yang lain berturut-turut
   A. titik A, positif, B positif, C negatif
   B. titik A, positif, B negatif, C negatif
   C. titik A, negatif, B positif, C positif
   D. titik A, negatif, B negatif, C negatif
   E. titik A, positif, B positif, C positif

2. Tiga titik bermuatan listrik sama jenis dan besarnya, terletak pada sudut – sudut segitiga sama sisi. Bila gaya antara 2 titik bermuatan tersebut adalah F, maka besarnya gaya pada setiap titik adalah :
   A. $F\sqrt{3}$
   B. $\frac{1}{2}F\sqrt{3}$
   C. $\frac{1}{2}F\sqrt{2}$
   D. $F\sqrt{2}$
   E. $\frac{1}{3}F\sqrt{2}$

3. Suatu segitiga sama sisi dengan panjang sisi 30 cm terletak diudara. Pada titik-titik sudut A,B, dan C berturut-turut terdapat muatan listrik sebesar -2 x 10^{-6} C dan 3 x 10^{-6} C, maka besar gaya coulomb dititik C adalah
   A. 0,6 N
   B. 0,7 N
   C. 0,8 N
   D. 0,9 N
   E. 1,0 N

4.

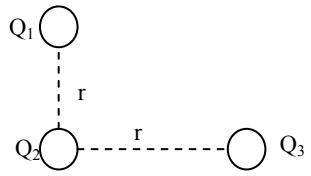

Pada gambar berikut diketahui $Q_1 = Q_2 = 5$ μC, $Q_2 = 40$ μC, dan $r = 2$ m.
   Gaya yang dialami muatan Q_2 adalah

A. $0{,}30\sqrt{2}$
B. $0{,}45\sqrt{2}$
C. $0{,}5\sqrt{2}$
D. $0{,}6\sqrt{2}$
E. $0{,}9\sqrt{2}$

5. Dua partikel masing-masing q_1 dan q_2 yang tidak diketahui besar dan jenisnya, terpisah sejauh *d*. Antara kedua muatan itu dan pada garis penghubungnya terletak titik P dan berjarak 2/3 dari q_1. bila kuat medan dititik P sama dengan nol, maka:
   A. muatan q_1 dan q_2 merupakan muatan-muatan yang tak sejenis
   B. potensial dititik P yang disebabkan oleh q_1 dan q_2 sama
   C. potensial dititik P sama dengan nol
   D. besar muatan $q_1 = 2$ kali besar muatan q_2
   E. besar muatan $q_1 = 4$ kali besar muatan q_2

6. dua buah muatan listrik masing-masing bermuatan $Q_1 = -4$ C dan Q_2 9 C terpisah sejauh 1 m. Q_2 berada disebelah kanan Q_1. sebuah titik yang mempunyai kuat medan listrik nol terletak
   A. 0,5 meter disebelah kanan Q_1
   B. 0,5 meter disebelah kanan Q_2
   C. 1,0 meter disebelah kiri Q_1
   D. 2,0 meter disebelah kanan Q_2
   E. 2,5 meter disebelah kiri Q_1

7.

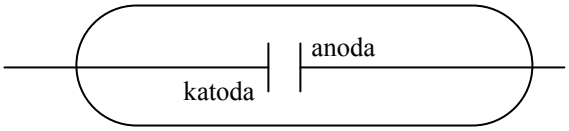

Di dalam tabung dioda, elektron keluar dari katoda dipercepat oleh anoda yang berada pada potensial 300 volt (arus searah) terhadap katoda. Berapa kecepatan elektron waktu sampai di anoda jika massa elektron – elektron 10^{-27} gram dan muatan elektron adalah $1{,}6 \times 10^{-19}$ C? Anggap behwa elektron ke luar dari katoda dengan kecepatan nol

   A. $9{,}8 \times 10^{8}$ cm/detik
   B. $3{,}3 \times 10^{8}$ cm/detik

C. $5,6 \times 10^{8}$ cm/detik
D. $3,3 \times 10^{9}$ cm/detik
E. $2,1 \times 10^{8}$ cm/detik

8. Sebuah titik berada pada jarak r dari sebuah bola konduktor bermuatan *Q*. Jari-jari bola konduktor tersebut 1 cm. Apabila pada titik tersebut kuat medan listriknya 20 V/m dan potensial listriknya 8- Volt, besarnya *Q* =
   A. $2,2 \times 10^{-9}$ C
   B. $2,7 \times 10^{-9}$ C
   C. $2,2 \times 10^{-8}$ C
   D. $2,7 \times 10^{-8}$ C
   E. $4,5 \times 10^{-8}$ C
9. Dua keping logam sejajar diberi muatan listrik yang sama besarnya dan berlawanan tanda. Kuat medan listrik di antara dua keping itu...
   A. Berbanding lurus dengan rapat muatannya
   B. Berbanding terbalik dengan rapat muatannya
   C. Berbanding terbalik dengan jarak kuadrat antara kedua keping
   D. Berbanding lurus dengan jarak antara kedua keping
   E. Arahnya menuju kekeping yang bermuatan positif.
10. Dua keping logam yang sejajar dan jaraknya 0,5 cm satu dari yang lain diberi muatan listrik yang berlawanan, sehingga timbul beda potensial 10.000 volt. Bila muatan elaktron sama dengan $1,6 \times 10^{-19}$ C maka besar dan arah gaya coulomb pada sebuah elektron yang ada diantara kedua keping adalah ....
   A. $0,8 \times 10^{-7}$ N, ke atas
   B. $0,8 \times 10^{-17}$ N, ke bawah
   C. $3,2 \times 10^{-13}$ N, ke atas
   D. $3,2 \times 10^{-13}$ N, ke bawah
   E. $12,5 \times 10^{24}$ N, ke atas

BAB 14
RANGKAIAN ARUS SEARAH

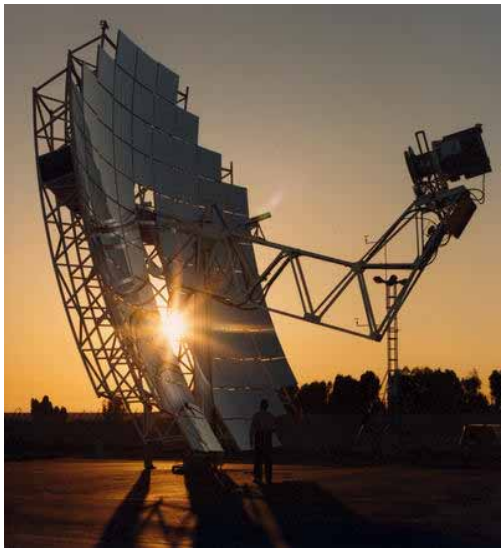

Membahas arus listrik searah tidak terlepas dari pemakaian suatu sumber energi. Sumber energi arus searah yang mudah dijumpai di pasaran adalah berupa batere. Kebutuhan energi listrik untuk rumah tangga biasanya dipenuhi melalui sumber arus bolak balik dari PLN. Untuk memenuhi kebutuhan energi listrik pada kelompok rumah di daerah terpencil yang tidak terjangkau oleh jaringan listrik PLN dapat menggunakan sumber energi dari tenaga surya, yang merupakan energi terbarukan dan tidak menggunakan energi dari fosil, sehingga dapat mengurangi kebergantungan pada kenaikan harga minyak bumi yang kini mencapai 100 dolar Amerika per barel dan berakibat memberatkan negara dalam memberikan subsidi terhadap bahan bakar minyak yang kita pergunakan. Energi surya bersifat bersih lingkungan, karena tidak meninggalkan limbah. Karena harga sel surya cenderung semakin menurun dan dalam rangka memperkenalkan sistem pembangkit yang ramah lingkungan, maka pemanfaatan listrik sel surya dapat semakin ditingkatkan. Di samping itu, terdapat lima keuntungan pembangkit listrik dengan sel surya. Pertama energi yang digunakan adalah energi yang tersedia secara cuma-cuma. Kedua perawatannya mudah dan sederhana. Ketiga tidak menggunakan mesin (peralatan yang bergerak), sehingga tidak perlu penggantian suku cadang dan penyetelan pada pelumasan. Keempat peralatan dapat bekerja tanpa suara dan sehingga tidak berdampak kebisingan terhadap lingkungan. Kelima dapat bekerja secara otomatis.

PETA KONSEP

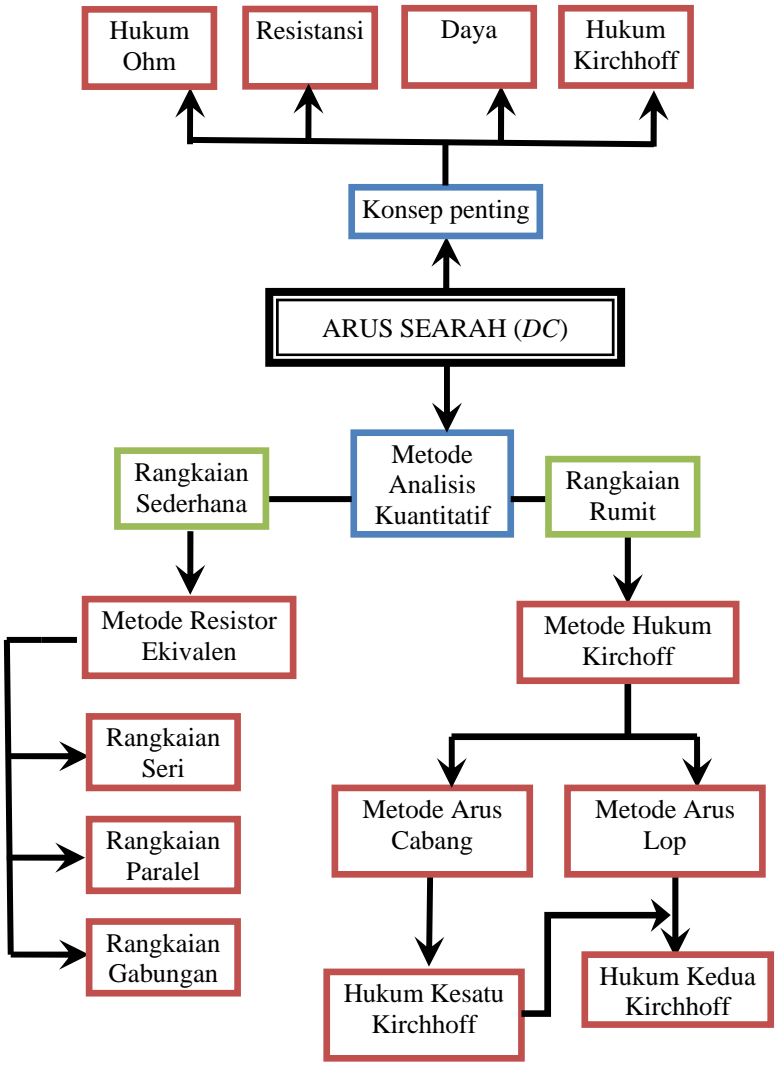
Hukum Ohm
Resistansi
Daya
Hukum Kirchhoff
Konsep penting
ARUS SEARAH (*DC*)
Metode Analisis Kuantitatif
Rangkaian Sederhana
Rangkaian Rumit
Metode Resistor Ekivalen
Metode Hukum Kirchoff
Rangkaian Seri
Rangkaian Paralel
Rangkaian Gabungan
Metode Arus Cabang
Metode Arus Lop
Hukum Kesatu Kirchhoff
Hukum Kedua Kirchhoff

Pra Syarat

Pada bab ini dibahas tentang resistansi, konduktansi, hukum Ohm, konsep arus searah kaitannya dengan kecepatan derip, jenis sambungan resistor. Juga daya pada resistor, Hukum Kesatu Kirchhoff, Hukum Kedua Kirchhoff untuk loop sederhana maupun yang rumit.

Cek Kemampuan Anda, apakah :

- Anda telah memahami konsep mengapa muatan listrik dapat bergerak.
- Anda telah memahami konsep resistansi pada suatu bahan.
- Anda telah memahami dan dapat menuliskan rumusan untuk beda tegangan pada kedua ujung untuk resistor yang dilewatkan arus I dan suatu batere yang memiliki gaya gerak listrik (ggl) ε.
- Anda memahami konsep daya pada rangkaian listrik tersebut.

Konduktor (misalkan logam) memiliki sifat mudah melepaskan elektron untuk bergerak dari satu atom ke atom lain apabila ada medan listrik $\boldsymbol{E}$. Konduktor yang baik sekaligus menjadi penghantar panas yang baik pula. Sebaliknya, bahan isolator tidak mudah melepaskan elektronnya, sehingga bukan merupakan penghantar yang baik. Namun, isolator padat dapat berubah menjadi konduktor apabila dipanasi karena sifat cairnya yang menghasilkan ion bebas sehingga dapat menghantarkan muatan listrik.

Semikonduktor merupakan suatu bahan yang dicirikan oleh kemampuannya untuk menghantarkan arus listrik yang kecil. Resistansi *(R)* merupakan ukuran daya hambat (perlawanan) bahan terhadap aliran arus listrik, (diukur dalam satuan Ohm, Ω). Resistansi menghambat aliran muatan listrik. Aliran muatan listrik dalam bahan menghasilkan tumbukan yang ditandai berupa kenaikan temperatur bahan. Hal ini mirip dengan timbulnya panas akibat gesekan antar benda.

Dengan kata lain, konduktor memiliki resistansi rendah, namun isolator memiliki resistansi yang tinggi. Resistansi dapat dinyatakan dengan rumusan $R = \rho L/A$, yang berarti bahwa resistansi suatu kawat

- bergantung pada panjang kawat, yaitu makin panjang kawat makin besar pula resistansinya.
- berbanding terbalik dengan luas penampang kawat
- berbanding lurus dengan jenis bahan. Misal kawat tembaga memiliki resistansi yang rendah. Dalam rumusan di atas dinyatakan dengan besaran ρ (rho) yaitu resistivitas.

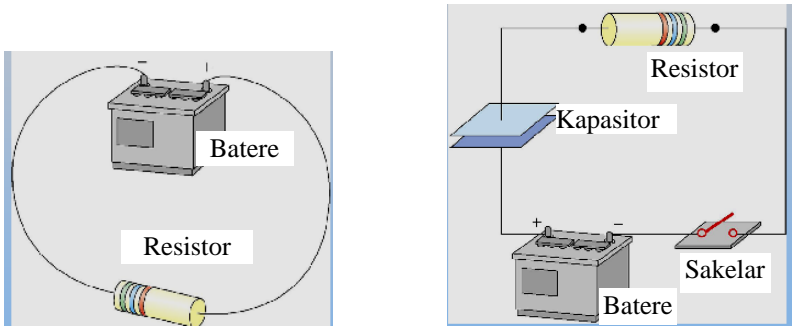

Arus listrik searah (*direct current, DC*) adalah aliran arus listrik yang konstan dari potensial tinggi ke potensial rendah. Sebagai contoh batere *Accu* yang biasa dipasang pada mobil atau motor merupakan sumber arus searah yang digunakan sebagai penggerak motor atau sebagai pemanas. Untuk kepentingan tertentu diperlukan tegangan yang lebih besar sehingga diperlukan modifikasi yaitu dengan menambahkan kapasitor sebagai penyimpan muatan sementara dari batere. Pada saat sakelar ditutup muatan batere mengalir untuk mengisi muatan pada kapasitor seperti pada Gambar 14.1.

(a) (b)

Gambar 14.1 (a) Resistor dihubungkan dengan batere (sumber tegangan searah. (b) Resistor dan kapasitor disambungkan seri dan dihubungkan dengan batere lewat sakelar *S*.

14.1 Arus Searah dalam Tinjau Mikroskopis

Pengertian arus adalah jumlah muatan yang mengalir per satuan waktu. Secara umum, arus rerata adalah perbandingan antara jumlah muatan ΔQ yang mengalir terhadap waktu Δt.

$$I_{rerata} = \frac{\Delta Q}{\Delta t}$$

Hal ini berarti bahwa arus sesaat merupakan tinjauan dalam yaitu sejumlah kecil muatan ΔQ yang mengalir secara tegak lurus terhadap penampang kawat yang luasnya A dalam waktu Δt yang sangat singkat.

Karena besar dan arah arus sesaat tersebut tidak berubah terhadap waktu, maka untuk selanjutnya istilah arus sesaat dinyatakan dengan

arus searah (biasa disebut arus *DC*), yang disimbolkan dengan I ditulis dengan huruf besar.

Satuan arus listrik adalah Coulomb/sekon atau Ampere. Arah arus adalah sama dengan arah gerak muatan positif yaitu kebalikan arah gerak muatan negatif.

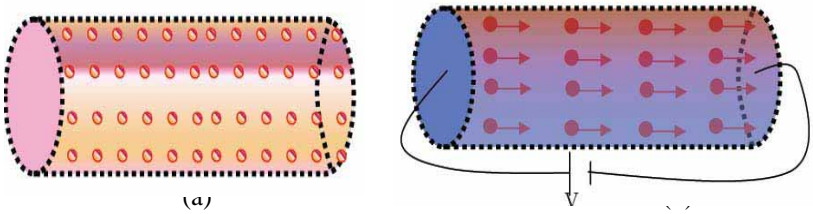

Gambar 14.2 (a) Kondisi muatan dalam bahan tanpa pengaruh batere luar. (b) Kondisi muatan dalam bahan dengan diberikan pengaruh batere luar.

Perhatikan Gambar 14.2 (a) yang menyatakan kondisi muatan dalam bahan tanpa pengaruh batere luar, sehingga tidak ada muatan di dalam konduktor, semua terdistribusi di bagian luar permukaan bahan. Gerakan muatan listrik di dalam bahan adalah gerakan akibat temperatur bahan (efek termal), namun secara rerata posisi partikel pembawa muatan tidak berubah. Kecepatan gerak elektron pada bahan dengan temperatur sekitar 300K adalah 10^5 m/s. Berikutnya tinjau kondisi lain, yaitu pada bahan dikenakan batere luar seperti Gambar 14.2 (b) ternyata muatan akan terkena gaya dorong akibat medan listrik dari batere. Pada prinsipnya, batere luar akan memberikan medan listrik di dalam bahan. Apabila medan listrik tersebut mengenai muatan maka akan memberikan gaya pada muatan tersebut sehingga mengakibatkan muatan positif bergerak searah dengan arah medan listrik, sebaliknya muatan negatif akan bergerak berlawanan dengan arah medan listrik. Gabungan antara gaya dorong dari batere dan kemampuan gerak akibat temperatur bahan menghasilkan kecepatan derip v_d yaitu kecepatan rerata muatan bergerak di dalam bahan. Arah arus listrik diperjanjikan mengikuti arah gerakan muatan positif, atau kebalikan dari arah gerak muatan negatif.

Untuk memahami arus listrik dengan mudah, gunakan n untuk menyatakan jumlah partikel pembawa muatan per satuan volume, q untuk muatan tiap partikel, v menyatakan kecepatan derip muatan, A adalah luas penampang lintang kawat yang dilalui muatan.

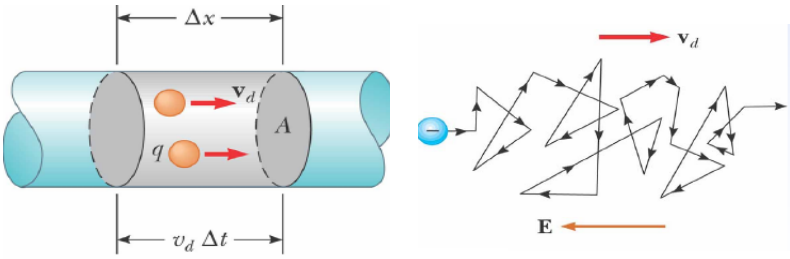

(*a*) (*b*)

Gambar 14.3 (*a*) Gerak muatan di dalam bahan luas penampang lintang *A*, kecepatan derip v_d (*b*) Arah gerak muatan di dalam bahan secara acak dikenai medan listrik *E*.

Gambar 14.3 (*a*) menunjukkan gerak muatan di dalam bahan dengan luas penampang lintang *A* dengan kecepatan derip (laju aliran) v_d yang merupakan resultan kecepatan gerak muatan sehingga dalam waktu Δt mampu menempuh jarak $\Delta L = \Delta t\, v_d$. Sedangkan Gambar 14.3 (*b*) memperlihatkan arah gerak muatan di dalam bahan secara acak dan dipengaruhi medan listrik *E*. Bagi elektron yang bermuatan negatif arah gerak berlawanan dengan arah medan listriknya.

Tinjaulah perpindahan partikel pembawa muatan dalam waktu Δt. Bila dalam waktu Δt terdapat *n* partikel per satuan volume dan tiap partikel bermuatan *q* maka jumlah muatan per satuan volume yang berpindah dalam waktu Δt adalah *nq*. Karena selama Δt muatan menempuh jarak $v\Delta t$ dengan luas penampang lintang *A*, maka jumlah muatan yang berpindah dalam waktu Δt adalah $nq(Av\Delta t)$. Volume kawat yang memberikan andil muatan yang bergerak dalam waktu Δt adalah $Av\Delta t$. Jadi jumlah muatan yang berpindah posisi per satuan waktu Δt adalah *nqvA*. Jadi besar arus listrik pada kawat dengan luas penampang lintang *A* dapat dinyatakan dengan *nqvA*.

Satuan arus listrik adalah

$$[I] = \frac{[Q]}{[t]} = \frac{1\ \text{Coulomb}}{1\ \text{s}} = 1\ \text{Ampere} = 1\ \text{Amp} = 1\ \text{A}$$

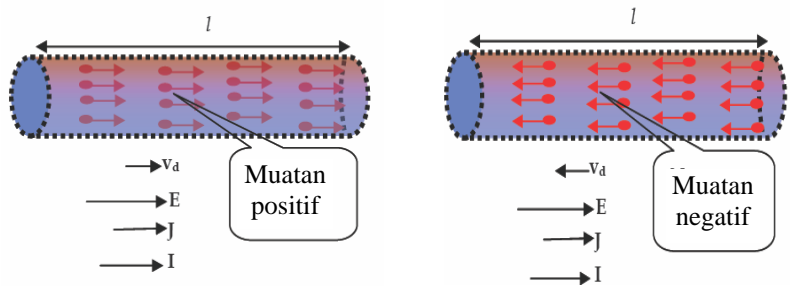

Besaran rapat arus ***J*** yang didefinisikan sebagai arus per satuan luas. Untuk $\hat{n}$ adalah vektor normal bidang luasan *dA*

Gambar 14.4 (a) Arah gerak muatan positif (b) Arah gerak muatan negatif. [Diambil dari *Gaziantep University Faculty of Engineering Department of Engineering Physics*]

Satuan rapat arus adalah Coulomb/m^2 dan arah rapat arus sama dengan arah arus.

Bila panjang kawat L dilalui elektron dengan kecepatan derip v dalam waktu t detik maka berlaku:

$$\Delta t = \frac{\Delta L}{v}$$

Dari rumusan arus listrik searah

$$I = \frac{\Delta Q}{\Delta t} = \frac{nqA(v\Delta t)}{\Delta t} = nqvA$$

Sehingga rapat arus dapat ditulis

$$J = \frac{I}{A} = nqv$$

Dan kecepatan derip adalah

$$v = \frac{I}{Anq} = \frac{J}{nq}$$

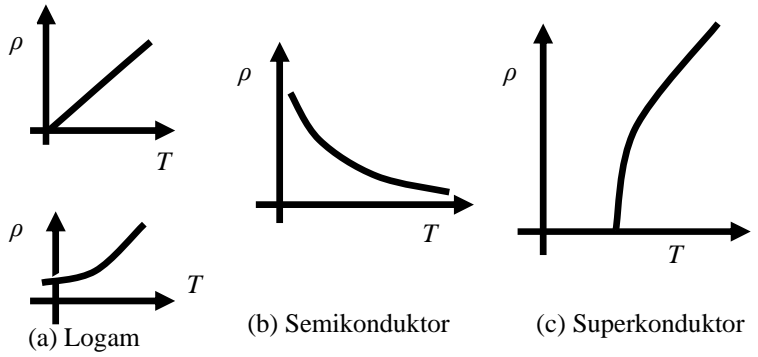

Gambar 14.5 Hubungan antara resistansi dengan temperatur.

Dari berbagai eksperimen dapat ditunjukkan bahwa resistivitas suatu bahan pada µmumnya bergantung pada temperatur, seperti ditunjukkan pada Gambar 14.5 yang menyatakan hubungan antara resistansi dengan temperatur.

(a) Pada Logam. (b) Pada Semikonduktor dan (c) Pada Superkonduktor.

<u>Contoh Soal 14.1</u>

Suatu kawat aluminum memiliki luas penampang lintang 4×10^{6} m^2 mengalirkan arus sebesar 5 A. Tentukan kecepatan derip (laju aliran) elektron dalam kawat. Rapat massa aluminum adalah 2,7 g/cm^3. Anggap setiap atom aluminum menyumbang satu elektron bebas.

<u>Penyelesaian</u>

Melalui kecepatan derip (laju aliran) elektron v_d, maka arus dalam konduktor logam adalah

$$I = nqv_dA$$

untuk n adalah jumlah elektron bebas per satuan volume dan A adalah luas penampang lintang kawat konduktor. Karena anggapan tiap atom memberikan andil satu elektron maka jumlah atom per satuan volume dalam bahan aluminum juga sama dengan n.

$$n = \frac{\text{massa per satuan volume}}{\text{massa per atom}} = \frac{\text{rapat massa}}{\text{massa per atom}}$$

$$m_{atom} = \frac{\text{massa per mol}}{\text{atom per mol}} = \frac{\text{berat molekul}}{\text{bilangan Avogadro}}$$

$$m_{atom} = \frac{27\ \text{g}}{6{,}02\times10^{23}} = 4{,}5\times10^{-23}\ \text{g}$$

Rapat massa elektron bebas adalah

$$n = \frac{\rho}{m_{atom}} = \frac{27\ \text{g/cm}^3}{4{,}5\times10^{-23}\ \text{g}} = 6\times10^{22}\ \text{cm}^{-3}$$

$$n = (6\times10^{22}\ \text{cm}^{-3})\left(\frac{10^6\ \text{cm}^3}{1\text{m}^3}\right) = 6\times10^{28}\ \text{m}^{-3}$$

Kecepatan derip (laju aliran) v_d elektron dalam kawat aluminum adalah

$$v_d = \frac{5\ \frac{\text{C}}{\text{s}}}{(6\times10^{28}\ \text{m}^{-3})(1{,}6\times10^{-19}\ \text{C})(4\times10^{-6}\ \text{m}^2)}$$

$$= 1{,}3\times10^{-4}\ \text{m/s}$$

Contoh Soal 14.2

Tentukan kecepatan derip elektron pada kawat tembaga berdiameter 4 mm yang dialiri arus listrik 1 A. Bila jumlah elektron pada kawat tembaga per m^3 adalah 8,5 x 10^{28} elektron/m^3.

Penyelesaian :

Rapat arus adalah nilai arus dibagi dengan luas penampang lintang kawat

$$J = \frac{I}{A} = \frac{1}{\pi(2 \times 10^{-3})^2} = 79545{,}45\ \frac{\mathrm{A}}{\mathrm{m}^2}$$

$$v = \frac{I}{Anq} = \frac{J}{nq} = \frac{\left(79545{,}45\ \frac{\mathrm{A}}{\mathrm{m}^2}\right)}{\left(8{,}85 \times 10^{28}\ \frac{\mathrm{C}^2}{\mathrm{Nm}^2}\right)(1{,}6 \times 10^{-19}\ \mathrm{C})}$$

$$= 5{,}6 \times 10^{-6}\ \frac{\mathrm{m}}{\mathrm{s}}$$

Kegiatan:

Dari perhitungan kecepatan derip elektron didapat sekitar $5{,}6 \times 10^{-6}\mathrm{m/s}$ yang tampak sangat kecil, padahal kalau kita menyalakan lampu melalui sakelar, maka lampu begitu cepat menyala. Carilah penjelasannya di berbagai literatur atau internet kemudian diskusikanlah dengan temanmu.

Berikut adalah beberapa nilai resistivitas.

Tabel 14.1 Nilai resistivitas untuk kelompok bahan yang bersifat sebagai isolator, semikonduktor dan konduktor

Bahan	Resistivitas	Sifat
Kaca	$>10^{10}$	Isolator
Air Murni	2×10^{5}	
Karbon	$3{,}5\times10^{5}$	Semikonduktor
Silikon	2300	
Air Laut	0,2	Elektrolit
Emas	$2{,}4\times10^{8}$	Konduktor
Tembaga	$1{,}7\times10^{8}$	

Latihan :

Bagaimana resistivitas suatu bahan berubah terhadap temperatur? Berikan ulasannya dengan menggunakan pengertian bahwa bila temperatur bahan bertambah maka muatan muatan di dalam bahan juga bertambah energinya.

Adapun rumusan yang memberikan hubungan antara resistivitas dan temperatur

$$\rho = \rho_0[1 + \alpha(T - T_0)]$$

Simbol simbol yang akan digunakan dalam pembahasan selanjutnya adalah seperti ditunjukkan pada Gambar 14.6

Voltage Source	+ −
Resistor	
Switch	

Gambar 14.6 Simbol yang digunakan dalam rangkaian arus listrik.

14.2 Hukum Ohm

Secara makroskopis hukum Ohm dinyatakan dalam hubungan $V = IR$

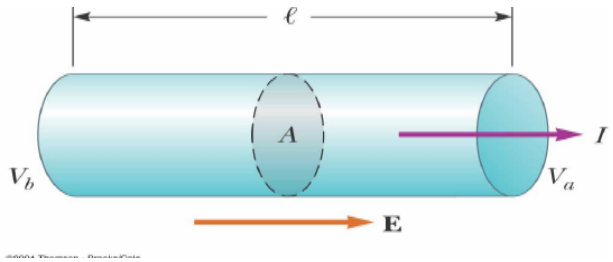

Gambar 14.7 Arah gerak muatan positif, sesuai dengan arah arus *I* dan medan *E*. [Diambil dari *PY212 R. D. Averitt 2007*]

Tinjau kawat konduktor dari titik A ke B sepanjang *l*, dengan luas penampang lintang *A*, dalam pengaruh medan listrik *E* yang memiliki beda potensial $V_a - V_b = \Delta V = V_{ab}$. Dengan tanpa melakukan pembahasan secara rinci untuk menghindarkan rumusan matematis yang rumit maka kita dapat menggunakan rumusan yang memberikan hubungan antara potensial listrik dengan medan listrik yaitu

$$V = EL$$

Karena $J = \frac{I}{A}$ maka $R = \rho \frac{L}{A}$

Kegiatan:

Carilah dua kawat tembaga yang biasa digunakan untuk kabel listrik. Potonglah kawat tersebut sehingga panjang kawat 2 adalah dua kali panjang kawat 1. Hubungkan kawat 1 dengan batere dan bohlam lampu kecil hingga menyala, amatilah nyala lampu. Lakukan hal yang sama dengan menggunakan kawat 2. Diskusikan kaitannya dengan rumusan resistansi yang telah kamu pelajari.

Latihan :

Kawat 1 memiliki resistansi R_1, Kawat 2 berasal dari bahan yang sama dengan bahan kawat pertama, namun memiliki luas penampang lintang 4 kali luas penampang lintang kawat pertama. Tentukan resistansi kawat 2 (R_2) terhadap resistansi R_1.

14.3 GGL dan Resistansi Dalam

Untuk menjaga agar arus yang memiliki besar dan arahnya konstan, maka pada rangkaian tertutup tersebut harus diberikan energi listrik. Sumber energi listrik yang biasa disebut gaya gerak listrik (ggl) dengan simbol ε, sebagai contoh batere, sel surya, dan termokopel. Sumber energi listrik tersebut dapat "memompa" muatan sehingga muatan bergerak dari tempat dengan potensial listrik rendah ke tempat dengan potensial listrik yang lebih tinggi.

Adapun hubungan antara gaya gerak listrik dengan kerja yaitu diperlukan kerja sebesar satu joule agar muatan sebesar satu Coulomb dapat bergerak ke tempat yang memiliki potensial listrik lebih tinggi akibat ggl sebesar satu volt. Suatu batere adalah merupakan generator atau sumber energi listrik yang memiliki gaya gerak listrik (ggl) sebesar

ε volt. Gaya gerak listrik suatu batere bernilai sama dengan beda potensial listrik di antara kedua ujung batere apabila tidak ada arus yang mengalir. Apabila ada arus yang mengalir, beda potensial menjadi lebih kecil dari pada ggl ε tersebut karena adanya resistansi dalam *r* pada batere. Bila arus sebesar *I* mengalir pada resistansi dalam batere *r* maka turunnya potensial di dalam sumber adalah *rI*. Jadi, bila tegangan pada kedua ujung batere adalah *V* sedangkan tegangan pada ggl batere adalah ε maka berlaku

$$V = \varepsilon - rI$$

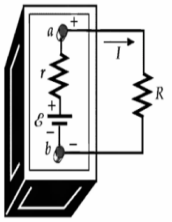

Gambar 14.8 Gambaran komponen suatu batere dalam kaitannya dengan resistansi internal dan resistansi luar *R*.

Tegangan pada kedua ujung batere sama dengan tegangan ggl batere ε dikurangi tegangan akibat resistansi dalam *rI*. Sehingga apabila sebuah batere dengan ggl ε dan memiliki resistansi dalam *r* dihubungkan dengan resistor luar *R* maka arus yang mengalir adalah

$$I = \frac{\varepsilon}{r + R}$$

Bila tegangan antara kedua ujung batere dengan ggl sebesar ε adalah $V_a - V_b$ yang dihubungkan dengan resistor luar *R* seperti pada gambar

$$V_a - V_b = IR = \varepsilon - rI$$

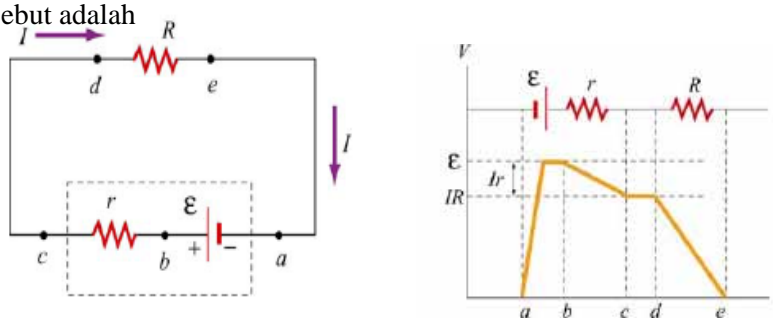

Gambar 14.9 Nilai tegangan di antara komponen batere dalam kaitannya dengan resistansi internal dan resistansi luar *R*.

Kegiatan:

Adapun grafik tegangan untuk komponen komponen dalam rangkaian tersebut adalah

Untuk lebih memahami penerapan hukum Ohm, cobalah gunakan internet dan kunjungi situs berikut.
http://www.sciencejoywagon.com/physicszone/otherpub/wfendt/ohmslaw.htm
Di situs ini kamu dapat melakukan perubahan nilai terhadap salah satu besaran beda potensial *V*, resistansi *R* atau nilai arus *I*. Amati perubahannya. Ulangilah untuk besaran yang berbeda. Untuk dapat menjalankan program tersebut hendaknya komputer yang digunakan berinternet dan sudah diinstal program Java terlebih dahulu.

Contoh Soal 14.3

Suatu resistor 11 Ω dihubungkan dengan batere 6 *V* yang memiliki resistansi dalam *r* = 1 Ω. Tentukan :

a. Arus pada rangkaian,
b. tegangan pada kedua ujung batere
c. daya yang diberikan oleh sumber ggl
d. daya yang digunakan untuk resistor luar *R*
e. daya yang hilang akibat adanya resistansi dalam
f. jumlah energi batere, bila batere memiliki kemampuan 150 Ampere–jam,

Penyelesaian

a. Arus yang mengalir pada rangkaian adalah

$$I = \frac{\varepsilon}{r + R} = \frac{6\ V}{(1 + 11)\Omega} = 0{,}5\ A$$

b. Gunakan nilai arus tersebut untuk menghitung tegangan pada kedua ujung batere

$$V_a - V_b = IR = \varepsilon - rI = 6\ V - (1\ \Omega)(0{,}5\ A) = 5{,}5\ V$$

c. Daya yang diberikan oleh sumber ggl adalah

$$P = I\varepsilon = (0{,}5\ A)(6\ V) = 3\ VA = 3\ \frac{J}{s} = 3\ W$$

d. Daya yang digunakan untuk resistor luar *R* adalah

$$P = RI^2 = (11\ \Omega)(0{,}5\ A)^2 = 2{,}75\ W$$

e. Daya yang hilang akibat adanya resistansi dalam adalah

$$P = rI^2 = (1\ \Omega)(0{,}5\ A)^2 = 0{,}25\ W$$

f. Jumlah energi yang tersimpan dalam batere adalah

$$W = q\varepsilon = (150\ \text{Amp.jam})\left(\frac{360\ \text{Coulomb}}{1\ \text{Amp.jam}}\right)(6\ V) = 3{,}24\ MJ$$

14.4 Hukum Kirchhoff

Dalam melakukan analisis rangkaian terdapat dua hukum dasar yaitu hukum kesatu Kirchhoff dan hukum kedua Kirchhoff.

14.4.1. Hukum Kesatu Kirchhoff

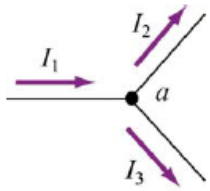

Gambar 14.10 Pada setiap titik cabang berlaku jumlah arus masuk sama dengan jumlah arus keluar.

Biasa juga dikenal sebagai hukum titik cabang, yang artinya jumlah arus yang masuk suatu titik cabang sama dengan jumlah arus yang keluar titik cabang tersebut. Pengertian ini sama dengan kalau dikatakan bahwa jumlah muatan adalah tetap, tidak ada penambahan ataupun pengurangan muatan selama muatan melewati titik cabang, seperti pada Gambar 14.10.

$$\sum I_{\text{masuk A}} = \sum I_{\text{keluar A}}$$

sehingga di titik cabang A berlaku $I_1 = I_2 + I_3$

14.4.2. Hukum Kedua Kirchhoff

Secara matematis, hukum kedua Kirchhoff menyatakan bahwa jumlah beda potensial di antara kedua ujung setiap elemen dalam rangkaian tertutup adalah nol.

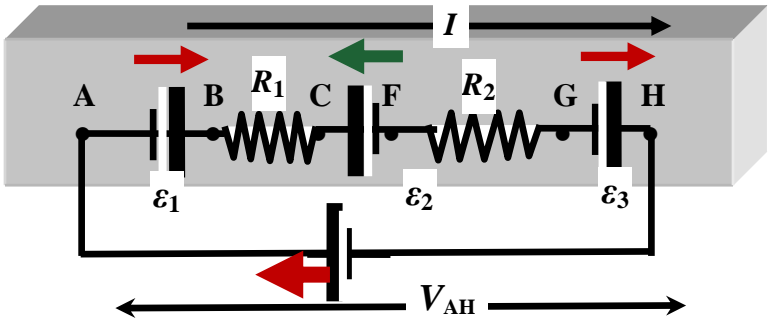

Penerapan hukum kekekalan energi pada rangkaian arus listrik diberikan oleh hukum kedua Kirrhoff. Tinjaulah rangkaian listrik seperti pada Gambar 14.11 yang terdiri atas: Tiga batere ε_1, ε_2 dan ε_3 disusun seri dengan dua resistor R_1 dan R_2, kemudian dihubungkan dengan batere luar V_{AB}. Perhatikan arah kutub batere seperti arah anak panah.

Gambar 14.11 Tiga batere ε_1, ε_2 dan ε_3 disusun seri dengan dua resistor R_1 dan R_2, kemudian dihubungkan dengan batere luar V_{AB}. Perhatikan arah batere seperti arah anak panah.

Dari rumusan daya pada resistor R yang dilalui arus I adalah I^2R dan daya pada batere ε adalah $I\varepsilon$**.** maka daya listrik pada keseluruhan rangkaian tersebut adalah memenuhi hukum kekekalan energi (daya). Bahwa daya yang diberikan batere luar V_{AH} sama dengan daya yang dipergunakan pada setiap elemen di dalam rangkaian *A-B-C-F-G-H*

$$IV_{AH} = I(V_{AB} + V_{BC} + V_{CF} + V_{FG} + V_{GH})$$
$$IV_{AH} = -I\varepsilon_1 + I^2R_1 + I\varepsilon_2 + I^2R_2 - I\varepsilon_3$$
$$IV_{AH} = I^2R_1 + I^2R_2 - I\varepsilon_1 + I\varepsilon_2 - I\varepsilon_3$$
$$V_{AH} = IR_1 + IR_2 - (+\varepsilon_1 - \varepsilon_2 + \varepsilon_3)$$

Perjanjian yang berlaku untuk arus dan tegangan adalah sebagai berikut

- V_{AH} = bertanda positif, karena arah ggl pada V_{AH} adalah searah dengan arah penelusuran, maka $V_{AH} = IR - \sum\varepsilon = 0 - (-V_{AH})$
- ε_1 = bertanda positif, karena arah batere ε_1 adalah searah dengan arah penelusuran demikian juga ε_3.
- ε_2 = bertanda negatif, karena arah batere ε_2 adalah berlawanan arah dengan arah penelusuran.

Jadi secara umum, hukum kedua Kirchhoff dapat ditulis

$$V_{ab} = \sum_{s=1}^{N} I_s R_s - \sum_{s=1}^{M} \varepsilon_s$$

bila di antara titik A dan B, terdapat *N* buah resistor, dan *M* buah batere untuk arah penelusuran dari A ke B dan perjanjian tanda bahwa arus atau tegangan bertanda positif bila arah *I* atau ε searah dengan arah penelusuran. Sebaliknya *I* atau ε akan bertanda negatif bila arah *I* atau ε adalah berlawanan dengan arah penelusuran.

Tabel 14.2 Hubungan antara arah penelusuran, arah batere, arah arus dengan pemakaian tanda plus atau minus.

Perjanjian Tanda untuk Arus *I*	
Arah Penelusuran A ke B	Arah Penelusuran A ke B
Arah arus A ke B	Arah arus A ke B
$V_{ab} = V_a - V_b = +IR$	$V_{ab} = V_a - V_b = -IR$
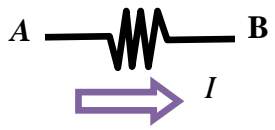	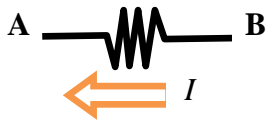
Arus bertanda positif karena searah dengan arah penelusuran.	Arus bertanda negatif karena berlawanan dengan arah penelusuran.
Perjanjian Tanda untuk Batere ε	
Arah Penelusuran A ke B	Arah Penelusuran A ke B
Arah tegangan A ke B	Arah tegangan B ke A
$V_{ab} = V_a - V_b = +\varepsilon$	$V_{ab} = V_a - V_b = -\varepsilon$
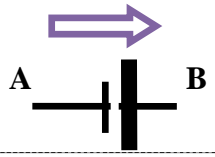	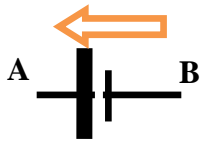
Batere ε bertanda positif karena searah dengan arah penelusuran.	Batere ε bertanda negatif karena berlawanan dengan arah penelusuran.

Tampak bila arus atau tegangan melawan arah penelusuran, maka beda tegangan di antara kedua ujung adalah negatif. Dan sebaliknya, bilangan arah arus maupun tegangan searah dengan arah penelusuran maka nilai beda tegangan di antara kedua ujung adalah positif.

Selanjutnya kita tinjau pemakaian hukum pertama dan kedua Kirrhoff untuk menghitung besar arus pada suatu cabang dan beda tegangan atau beda potensial di antara dua titik pada rangkaian listrik.

14.5 Sambungan Resistor

Dalam rangkaian sederhana yang dicirikan dengan adanya sambungan dari beberapa komponen sejenis, sering kali menjadi lebih mudah bila dilakukan penggabungan terhadap komponen sejenis tersebut. Hal ini berlaku pula untuk resistor. Terdapat dua tipe sambungan resistor yaitu sambungan seri dan sambungan paralel.

Dalam menganalisis rangkaian listrik sederhana hal hal yang perlu dilakukan adalah

a. Kelompokkan resistor-resistor yang tersambung secara seri dan paralel.
b. Lakukan penyederhanaan rangkaian dengan mengganti kelompok resistor tersebut dengan resistor pengganti atau resistansi ekivalennya.
c. Bila masih terdapat beberapa resistor dalam satu cabang upayakan agar tergantikan dengan satu resistor pengganti. Ulangi langkah tersebut sampai hanya ada resistor pengganti dalam setiap cabang.

14.5.1 Sambungan Seri

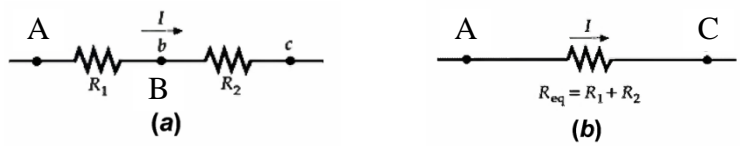

Tinjau rangkaian dua resistor yang disambung secara seri kemudian dihubungkan dengan batere dengan ggl sebesar ε yang resistansi dalamnya dapat diabaikan seperti pada Gambar 10.12.

Gambar 14.12 (a) Gambaran secara sederhana dua resistor R_1 dan R_2 disambungkan seri dan dilalui arus I. (b) Resistansi ekivalen atau resistansi pengganti menyatakan semua arus dalam rangkaian seri adalah sama.

Sesuai dengan hukum Ohm $V = IR$ maka berlaku

$$V_{ac} = V_{ab} + V_{bc}$$

Arus yang melalui R_1 dan R_2 sama besar, karena jumlah muatan yang melewati suatu alur tertentu haruslah besarnya konstan.

$$V_{ac} = IR_{ab} + IR_{bc} = I(R_{ab} + R_{bc}) = IR_{seri}$$

$$R_{ac} = R_{ab} + R_{bc}$$

atau bila dalam rangkaian terdapat dua resistor R_1 dan R_2 yang disambung seri maka resistansi ekivalen atau resistansi total adalah

$$R_{seri} = R_1 + R_2$$

Kegiatan:
Rangkailah sebuah bohlam lampu senter dengan batere dan amatilah terang dari nyala lampu tersebut. Ulangi lagi hal tersebut dengan menggunakan dua bohlam lampu yang diserikan, bandingkan terangnya nyala kedua lampu ini dengan apabila hanya satu lampu. Mengapa hal ini terjadi, diskusikanlah dengan temanmu.

Latihan :
Suatu batere sebagai sumber arus searah yang memiliki ggl ε = 3 volt dengan resistansi dalam r = 0,48 Ω yang kemudian dihubungkan seri dengan bohlam lampu senter dengan karakteristik 250 mW apabila dikenai tegangan 3 volt..Tentukan resistansi bohlam lampu senter tersebut. [Gunakan hukum Ohm $V = IR$ sehingga daya $P = IV = \frac{V^2}{R}$]

14.5.2 Sambungan Paralel

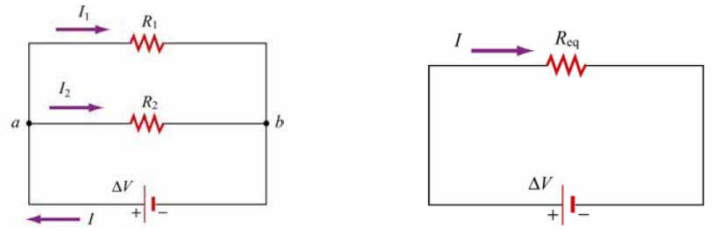

Tinjau dua resistor yang dihubungkan sejajar kemudian dihubungkan dengan batere yang memiliki beda potensial di antara kedua ujung adalah ΔV. Misalkan arus searah yang keluar dari kutub positif batere adalah I menuju ke R_1 dan R_2 lewat titik A yang kemudian bertemu kembali di titik B yang besar arus masing masing secara bertutut–turut adalah I_1 dan I_2 seperti pada Gambar 14.13 (a).

Dengan prinsip jumlah muatan yang masuk harus sama dengan yang keluar di A ataupun B, sehingga kedua resistor dapat digabung seperti Gambar 14.13 (b).

$$I = I_1 + I_2$$

Berlaku hukum Ohm pada tiap cabang

$$\frac{\Delta V}{R_{par}} = \frac{\Delta V_1}{R_1} + \frac{\Delta V_2}{R_2}$$

karena $\Delta V = \Delta V_1 = \Delta V_2$

$$\frac{1}{R_{par}} = \frac{1}{R_1} + \frac{1}{R_2}$$

sehingga jika terdapat N resistor yang disambungkan paralel maka resistansi ekivalennya adalah:

$$\frac{1}{R_{par}} = \frac{1}{R_1} + \frac{1}{R_2} + \cdots\cdots\cdots + \frac{1}{R_N} = \sum_{s=1}^{N} \frac{1}{R_s}$$

(a) (b)

Gambar 14.13 (a) Gambaran sederhana dua resistor R_1 dan R_2 disambungkan paralel dan arus I dari batere ε, terpecah menjadi I_1 an I_2. (b) Resistansi ekivalen atau pengganti pada sambungan paralel menyatakan bahwa semua sambungan paralel memiliki beda potensial yang sama.

Kegiatan:

Rangkailah sebuah bohlam lampu senter dengan batere dan amatilah terang dari nyala lampu tersebut. Ulangi lagi hal tersebut dengan menggunakan dua bohlam lampu yang diparalelkan, bandingkan terangnya nyala kedua lampu ini dengan apabila hanya satu lampu. Mengapa hal ini terjadi, diskusikanlah dengan temanmu.

Latihan :

Suatu batere sebagai sumber arus searah yang memiliki ggl ε = 3 volt dengan resistansi dalam r = 0,48 Ω yang kemudian dihubungkan seri dengan empat bohlam lampu senter yang disambung paralel dengan karakteristik 250 mW apabila dikenai tegangan 3 volt..Tentukan resistansi bohlam lampu senter tersebut. [Gunakan hukum Ohm $V = IR$ dan $\frac{1}{R_{par}} = \frac{1}{R_1} + \frac{1}{R_2} + \frac{1}{R_3}$ sehingga daya $P = IV = \frac{V^2}{R_{par}}$]

Berikut adalah contoh berbagai bentuk resistor .

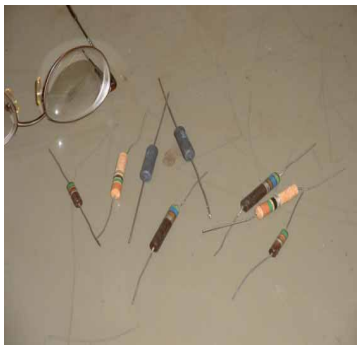

Gambar 14.14 Berbagai bentuk dan ukuran resistor, sesuai keperluan, kebanyakan rang–kaian elektronika menggunakan resistor karbon. Berbentuk

silindris kecil terbuat dari karbon, dan kedua kakinya keluar dari kedua ujung resistor. Biasanya nilai resistansi ditampakkan sebagai urutan warna cat.

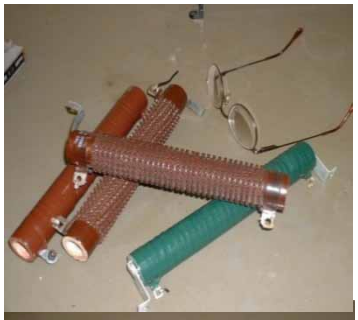

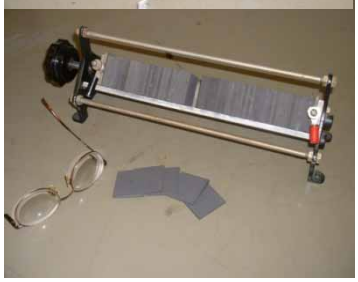

Gambar 14.15 Suatu resistor daya, biasanya berbentuk lebih panjang terbuat kawat tebal yang digulung pada tabung keramik agar dapat melewati arus yang besar tanpa melelehkan resistor. Arus yang besar tentu menghasilkan panas yang besar pula.

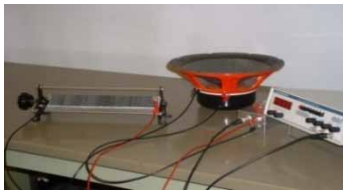

Gambar 14.17 Resistor pelat karbon yng terhubung dengan pengeras suara. Resistor ini berfungsi mengatur kuat lemahnya suara dari pengeras suara.

Gambar 14.16 Resistor pelat karbon merupakan resistor daya yang dibuat khusus untuk mampu melewatkan arus yang besar karena terdiri atas pelat karbon yang disusun berderet. Bila susunan rapat maka lebih banyak titik kontak di antara pelat karbon. Jadi panjang resistor ini konstan, tetapi luas permukaan kontak yang dapat diubah–ubah sesuai yang dibutuhkan.

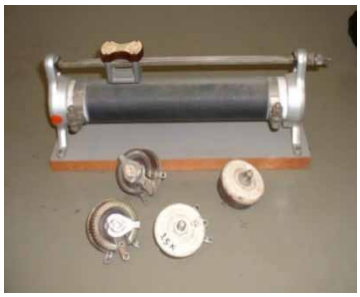

Gambar 14.18 Resistor gulungan kawat yang disebut rheostats, terbuat dari kawat panjang digulung memben-tuk *loop*. Nilai resistansi bergantung pada rumusan

$$\text{Resistansi} = \frac{(\text{Resistivitas})(\text{Panjang})}{\text{Luas}}$$

Tampak ada yang berbentuk mirip donat, misalkan untuk pengatur volume radio analog (non digital).

Kegiatan:

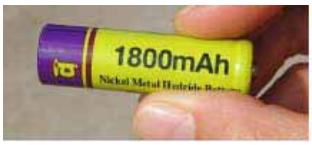

Carilah batere yang dapat diisi ulang. Misalkan batere yang diperoleh adalah Batere 1,2V seperti gambar berikut dan pada batere terdapat petunjuk 1800 miliAmpere-jam (mAh). Carilah penjelasan cara kerja batere tersebut. Kemudian diskusikan dengan kawan kawanmu. Selanjutnya tentukan energi maksimum yang daap disimpan dalam batere tersebut.

Penjelasan :

Ampere-jam adalah satuan untuk besar muatan yang dapat disimpan dalam batere.

Contoh Soal 14.4

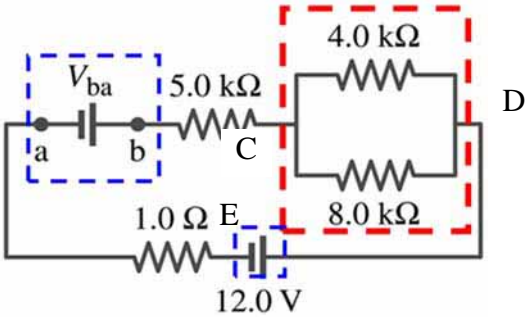

Arus mengalir melalui resistor 4 kΩ adalah 3.50 mA. Berapakah tegangan di antara kedua ujung ba (V_{ba}) ?

Penyelesaian

a. Buat loop seperti pada gambar. Dua resistor paralel di antara titik CD diganti dengan nilai penggantinya yaitu

$$\frac{1}{R_{cd}} = \frac{1}{4} + \frac{1}{8} = \frac{3}{8}$$

b. Karena arus mengalir melalui resistor 4 kΩ adalah 3.50 mA, sehingga beda potensial di antara titik *cd* adalah

$$V_{CD} = I_{CD}R_{CD} = I_{4k\Omega}R_{4k\Omega} = (3{,}5 \times 10^{-3}\,\text{A})(4 \times 10^{3}\,\Omega) = 14\ \text{volt}$$

Karena paralel maka berlaku

$$V_{CD} = V_{4k\Omega} = V_{8k\Omega}$$

$$V_{CD} = I_{8k\Omega} R_{8k\Omega} = 14 \text{ volt} = I_{8k\Omega}(8 \times 10^3 \Omega) = 14 \text{ volt}$$

$$I_{8k\Omega} = \frac{14 \text{ volt}}{(8 \times 10^3 \Omega)} = 1{,}75 \text{ mA}$$

$$I = I_{tot} = I_{4k\Omega} + I_{8k\Omega} = 3{,}5 \text{ mA} + 1{,}75 \text{ mA} = 5{,}25 \text{ mA}$$

untuk *I* adalah arus pada rangkaian untuk *loop* tertutup *abcda*.

c. Gunakan hukum kedua Kirchhoff pada *loop* tertutup yang intinya adalah jumlah beda potensial dalam rangkaian tertutup harus nol.

$$V_{abcdea} = \sum I_s R_s - \sum \varepsilon_s$$

$$I(R_{bc} + R_{cd} + R_{ea}) - (-12 + V_{ba}) = 0$$

$$I(5 + 2{,}67 + 1) \times 10^3 \Omega = (-12 + V_{ba})$$

$$(5{,}25 \times 10^{-3} A)(8{,}67 \times 10^3 \Omega) = (-12 + V_{ba})$$

$$45{,}5 = (-12 + V_{ab})$$

$$V_{BA} = \boxed{57{,}5 \; volt}$$

<u>Contoh Soal 14.5</u>

a.

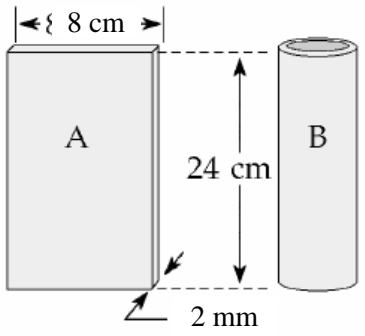

Keping tembaga (resistivitas $\rho = 1{,}7 \times 10^{-8}$ Ω.m) memiliki rapat masa $8{,}92 \times 10^3 \frac{kg}{m^3}$ dengan ketebalan 2 mm dan ukuran permukaan 8 cm × 24 cm. Jika kedua tepi panjang tersebut digulung hingga membentuk seperti tabung yang panjangnya 24 cm, seperti tampak dalam gambar berikut. Berapakah resistansi di antara kedua ujung.

b. Berapakah massa tembaga yang diperlukan untuk menghasilkan gulungan kabel tembaga dengan resistansi total 4,5 Ω.

<u>Penyelesaian :</u>

a. Apabila bagian tepi panjangnya keping tembaga (A) digabungkan sepanjang 24 cm sehingga membentuk silinder berrongga (B) dengan keliling sepanjang 8 cm panjang 24 cmdan tebalnya 2 mm. Luas penampang lintang adalah sama dengan luas bagian atas silinder, yaitu

$$A = (2 \times 10^{-2} m)(8 \times 10^{-2} m) = 1{,}6 \times 10^{-4} m$$

Resistivitas tembaga adalah $\rho = 1{,}7 \times 10^{-8}$ Ω.m, sehingga resistansi di antara kedua ujung silinder berrongga adalah

$$R = \frac{\rho L}{A} = (1{,}7 \times 10^{-8}\ \Omega.\mathrm{m})\left(\frac{24 \times 10^{-2}\ \mathrm{m}}{1{,}6 \times 10^{-4}\ \mathrm{m}^2}\right) = 2{,}6 \times 10^{-8}\ \Omega$$

b. Suatu kabel tembaga silinder padat yang panjang 1500 m memiliki resistansi 4,5 Ω. Volume tembaga yang diperlukan adalah

$$Vol = AL$$

gunakan

$$A = \frac{Vol}{L}$$

untuk

$$Vol = \frac{\text{massa}}{\text{rapat massa}} = \frac{\mathrm{m}}{8{,}92 \times 10^3\ \frac{\mathrm{kg}}{\mathrm{m}^3}}$$

$$R = \frac{\rho L}{A} = \frac{\rho L^2}{Vol}$$

$$m = \rho L^2 \left(\frac{\text{rapat massa}}{R}\right)$$

$$= (1{,}7 \times 10^{-8}\ \Omega\mathrm{m})(1500\ \mathrm{m})^2 \left(\frac{8{,}92 \times 10^3\ \frac{\mathrm{kg}}{\mathrm{m}^3}}{4{,}5\ \Omega}\right) = 76\ \mathrm{kg}$$

adalah massa tembaga yang diperlukan untuk membuat kabel tembaga dengan spesifikasi resistansi total 4,5 Ω.

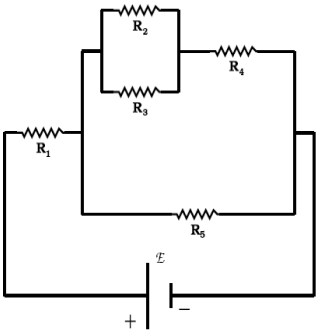

Contoh Soal 14.6

Diketahui lima buah resistor dirangkai seperti gambar, untuk $R_1 = 3\ \Omega$; $R_2 = 10\ \Omega$; $R_3 = 5\ \Omega$; $R_4 = 4\ \Omega$; dan $R_5 = 3\ \Omega$;

a. tentukan resistansi ekivalen (resistansi pengganti)
b. tentukan gaya gerak listrik (ggl) batere bila daya listrik total pada rangkaian adalah 400 W.

Penyelesaian :

Hasil Paralel R_2 dan R_3 memberikan

$$\frac{1}{R_{23}} = \frac{1}{R_2} + \frac{1}{R_3}$$

$$\frac{1}{R_{23}} = \frac{1}{10} + \frac{1}{5} = \frac{3}{10}$$

Serikan R_{23} dengan R_4 menghasilkan

$$R_{234} = R_{23} + R_4 = \frac{10}{3} + 4 = \frac{22}{3} = 7{,}33\ \Omega$$

Paralelkan R_{234} dengan R_5 didapat

$$\frac{1}{R_{2345}} = \frac{1}{R_{234}} + \frac{1}{R_5}$$

$$\frac{1}{R_{2345}} = \frac{3}{22} + \frac{1}{3} = \frac{9 + 22}{66} = \frac{31}{66}$$

$$R_{2345} = \frac{66}{31}\ \Omega$$

Akhirnya serikan R_{2345} dengan R_1 sehingga diperoleh

$$R_{total} = R_{2345} + R_1 = \left(\frac{66}{31} + 3\right)\Omega = \left(\frac{66+93}{31}\right)\Omega = \frac{159}{31}\Omega$$
$$= \boxed{5{,}13\ \Omega}$$

Daya total pada rangkaian adalah

$$P = I \times V = I \times \varepsilon = I^2 \times R_{total} = 400\ W$$

untuk ε adalah gaya gerak listrik (ggl) batere, dan gunakan hukum Ohm sehingga

$$I = \frac{V}{R} = \frac{\varepsilon}{R}$$

$$I = \sqrt{\frac{P}{R_{total}}} = \sqrt{\frac{400\ W}{5{,}13\ \Omega}} = 8{,}83\ A$$

Atau

$$\varepsilon = I \times R_{total} = (8{,}83\ A)(5{,}13\ \Omega) = 45{,}3\ V$$

<u>Contoh Soal 14.7</u>

Tinjau rangkaian ter-diri atas lima resistor yang disambung se-perti pada gambar disamping. Diketahui $R_1 = R_3 = R_5 = 1\ \Omega$; $R_2 = 3\Omega$; dan R_4=5 Ω.
Tentukan resistansi total rangkaian (R_{ab}).

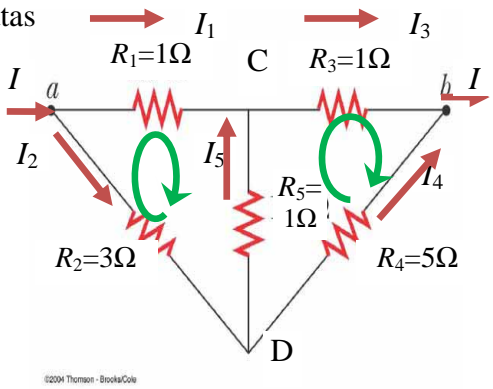

<u>Penyelesaian:</u>

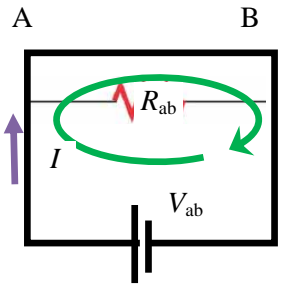

Misal resistansi total R_{ab} dan terhubung dengan batere ε, maka dapat digambarkan seperti gambar disamping.

Gunakan metode arus cabang. Buat arus cabang I_1, I_2, I_3, I_4 dan I_5.

Pada titik (A) berlaku

$$I = I_1 + I_2 \qquad (1)$$

Pada titik (B) berlaku

$$I = I_3 + I_4 \qquad (2)$$

Pada titik (C) berlaku

$$I_3 = I_1 + I_5 \qquad (3)$$

Pada titik (D) berlaku

$$I_2 = I_4 + I_5 \qquad (4)$$

Buat dua buah *loop* dengan arah searah jarum jam, yaitu *loop* kiri (1) *acda* dan *loop* kanan (2) *cbdc*. Gunakan hukum kedua Kirchhoff untuk kedua *loop* yaitu

loop (1) $V_{acda} = \sum I_s R_s - \sum \boldsymbol{\varepsilon_s}$

$$0 = I_1 R_1 - I_5 R_5 - I_2 R_2$$

$$0 = I_1 - I_5 - 3I_2 \qquad (5)$$

loop (2) $V_{cbdc} = \sum I_s R_s - \sum \boldsymbol{\varepsilon_s}$

$$0 = I_3 R_3 - I_4 R_4 + I_5 R_5$$

$$0 = I_3 + I_5 - 5I_4 \qquad (6)$$

Substitusikan I_5 dari persamaan (3) ke (5) sehingga

$$0 = I_1 - (I_3 - I_1) - 3I_2$$

$$I_1 = 1{,}5\, I_2 + 0{,}5\, I_3 \qquad (5)$$

Gabungkan persamaan (1) dan (2) didapat

$$I_1 = -I_2 + I_3 + I_4 \qquad (6)$$

Gabungkan persamaan (5) dan (6) didapat

$$1{,}5\, I_2 + 0{,}5\, I_3 = -I_2 + I_3 + I_4$$

$$0 = -\,2{,}5\, I_2 + 0{,}5\, I_3 + I_4 \qquad (7)$$

Substitusikan I_5 dari persamaan (4) ke (6)

$$0 = I_3 + (I_2 - I_4) - 5I_4$$

$$I_2 = 6\, I_4 - I_3 \qquad (8)$$

Substitusikan I_5 dari persamaan (8) ke (7)

$$0 = -\,2{,}5\,(6\, I_4 - I_3) + 0{,}5\, I_3 + I_4$$

$0 = 14\ I_4 - 3\ I_3$

$I_3 = (14/3)\ I_4$ (9)

Substitusikan I_3 dari persamaan (9) ke (8)

$I_2 = 6\ I_4 - (14/3)\ I_4$

$I_2 = (4/3)\ I_4$ (10)

Substitusikan I_3 dari persamaan (9) ke (2)

$I = (14/3)\ I_4 + I_4 = (17/3)\ I_4$

karena $I = V/R$

maka

$$\frac{V}{R} = \frac{17}{3} I_4 \quad (11)$$

Dari hubungan seri dan substitusikan I_4 dari persamaan (10)

$$\begin{aligned} V &= V_{ab} = V_{ad} + V_{db} \\ &= I_2 R_2 + I_4 R_4 \\ &= 3\ I_2 + 5\ I_4 \\ &= 3\ (4/3)\ I_4 + 5\ I_4 = 9\ I_4 \quad (12) \end{aligned}$$

Dari (1) dan (12)

$$\frac{V}{R} = \frac{17}{3} I_4 = 9 \frac{I_4}{R}$$

Jadi

$$R = \boxed{\frac{27}{17}\Omega}$$

<u>Contoh Soal 14.8</u>

Tinjau rangkaian listrik yang terdiri atas dua batere ε_1 = 12 V dan ε_2 = 5 V, serta tiga resistor yaitu $R_1 = 4\Omega$; $R_2 = 2\Omega$ dan $R_3 = 3\Omega$. Hitunglah

a. Arus pada masing masing cabang, dengan menggunakan metode arus cabang.
b. Beda potensial di antara *be; cd* dan *ef*
c. Lakukan penyelesaian yang sama menggunakan arus *loop*.

<u>Penyelesaian :</u>

a. Dengan menggunakan hukum pertama Kirchhoff bahwa pada suatu titik cabang maka jumlah arus masuk sama dengan jumlah arus keluar sehingga di titik B berlaku $I = I_1 + I_2$

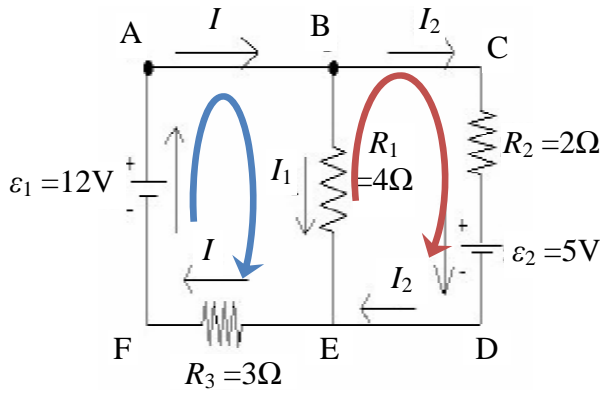

   Selanjutnya gunakan hukum kedua Kirchhoff untuk *loop* kiri dan *loop* kanan.Gunakan arah *loop* dan arah penelusuran yang sama yaitu searah jarum jam, sehingga

$$V_{fabef} = 0 = \sum IR - \sum \varepsilon$$

Tinjau *loop* kiri *fabef*: $+ I_1 R_1 + IR_3 - \varepsilon_1 = 0$

Tinjau *loop* kanan *cdebc*: $+ I_2 R_2 - I_1 R_1 - (-\varepsilon_2) = 0$

Substitusikan I dengan $I_1 + I_2$ maka persamaan pada B dan C dapat ditulis

$$+ 4 I_1 + 3(I_1 + I_2) - 12 = 0 \qquad (1)$$

$$+ 2 I_2 - 4 I_1 + 5 = 0 \qquad (2)$$

$$I = I_1 + I_2 \qquad (3)$$

persamaan (1) x2 $\quad + 8I_1 + 6(I_1 + I_2) - 24 = 0$

persamaan (2) x3 $\quad \underline{+ 6I_2 - 12I_1 + 15 = 0}$

$\quad + 26I_1 - 39 = 0$

kurangkan kedua persamaan tersebut maka diperoleh $I_1 = 1{,}5$A; substitusikan I_1 tersebut ke persamaan (2) didapat

$$+ 2 I_2 - 4 (1{,}5\text{A}) + 5 = 0$$

$$+ 2 I_2 = 1 \qquad \text{atau} \qquad I_2 = 0{,}5\text{A}.$$

Gunakan persamaan (3) $I = I_1 + I_2$ didapat $I = 1{,}5 + 0{,}5 = 2$ A

$$V_{be} = I_1 R_1 = (1{,}5\text{A})\times(4\ \Omega) = 6\ \text{V};$$

Untuk menghitung V_{cd} gunakan hukum kedua Kirchhoff

$$V_{cd} = \sum I_s R_s - \sum \boldsymbol{\varepsilon_s}$$

$$V_{cd} = I_2 R_2 - (-\boldsymbol{\varepsilon_2}) = (0{,}5\ \text{A})(2\ \Omega) + 5 = 6\ \text{V}$$

$$V_{ef} = IR_3 = (2\ \text{A})\times(3\ \Omega) = 6\ \text{V}$$

<u>Penyelesaian :</u> Menggunakan Arus *Loop*

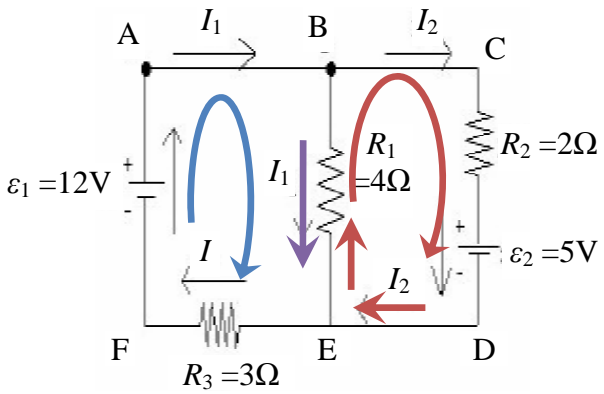

Buat *loop* 1 dan *loop* 2 sama dengan cara arus cabang. Namun, di sini hanya ada dua arus, yaitu arus *loop* 1 = I_1 dan arus *loop* 2 = I_2. Pilih arah arus *loop* sama dengan arah penelusuran yaitu searah jarum jam.

Perbedaan utama yaitu untuk arus pada cabang *be* bukan lagi I_1 tetapi $I_{be} = I_1 - I_2$

Hukum kedua Kirchhoff $V_{abefa} = 0 = \sum IR - \sum \varepsilon$

Loop 1: ***abefa*** $+ I_1 (R_1 + R_3) - I_2 R_1 - \boldsymbol{\varepsilon_1} = 0$

Loop 2: *cdebc* $I_2 (R_1 + R_2) - I_1 R_1 - (-\boldsymbol{\varepsilon_2}) = 0$

Masukan nilai resistornya sehingga

$$+ I_1 (R_1 + R_3) - I_2 R_1 - \boldsymbol{\varepsilon_1} = 0$$

$$+ 7I_1 - 4I_2 - 12 = 0 \qquad (1)$$

dan

$$I_2 (R_1 + R_2) - I_1 R_1 - (-\boldsymbol{\varepsilon_2}) = 0$$

$$6 I_2 - 4 I_1 + 5 = 0 \qquad (2)$$

Hilangkan I_2 dengan menambah Pers. (1)×3 dengan (1)×3

$$+ 21I_1 - 12I_2 - 36 = 0 \qquad (1)\times 3$$

$$\underline{12I_2 - 8 I_1 + 10 = 0} \quad + \qquad (2)\times 2$$

$$13 I_1 = 26 \text{ A}$$

Jadi $I_1 = \boxed{2 \text{ A}}$

Substitusikan I_1 ke (1)

$$+ 7I_1 - 4I_2 - 12 = 0$$

$$14 - 4 I_2 - 12 = 0$$

Jadi $I_2 = \boxed{0{,}5\ \text{A}}$

Arus pada cabang *be* adalah

$$I_{BE} = I_1 - I_2 = (2 - 0{,}5)\text{A} = 1{,}5\ \text{A}$$

Untuk menentukan beda potensial antara dua titik gunakan hukum kedua Kirchhoff $V_{BE} = \sum I\,R - \sum \varepsilon$

$$V_{BE} = I_1\,R_1 = (1{,}5\ \text{A})\times(4\ \Omega) = 6\ \text{volt}$$

$$V_{EF} = I_1\,R_3 = (2\ \text{A})\times(3\ \Omega) = 6\ \text{volt}$$

Dengan ini pula terbukti bahwa

$$V_{AF} = V_{AB} + V_{BE} + V_{EF} = 0 + 6\ \text{volt} + 6\ \text{volt}$$

yaitu $V_{AF} = \boldsymbol{\varepsilon_1} = 12$ volt.

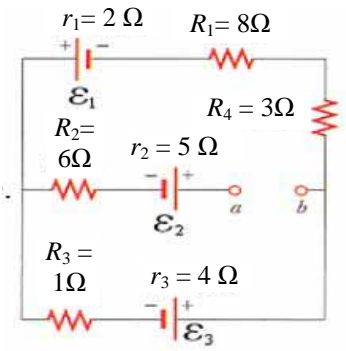

<u>Contoh Soal 14.9</u>

Rangkaian listrik terdiri atas tiga batere $\boldsymbol{\varepsilon_1} = 18$V; $\boldsymbol{\varepsilon_1} = 12$V; $\boldsymbol{\varepsilon_1} = 36$V yang masing masing memiliki hambatan dalam $\boldsymbol{r_1} = 2\Omega$; $\boldsymbol{r_2} = 5\ \Omega$; $\boldsymbol{r_3} = 4\ \Omega$ yang selanjutnya dirangkai dengan empat resistor $R_1 = 8\Omega$; $R_2 = 6\Omega$; $R_3 = 1\Omega$; $R_4 = 3\Omega$. Hitunglah :

a. Arus yang melewati R_1
b. Arus yang melewati R_2
c. Arus yang melewati R_3
d. Beda potensial antara titik A dan B

<u>Penyelesaian :</u>

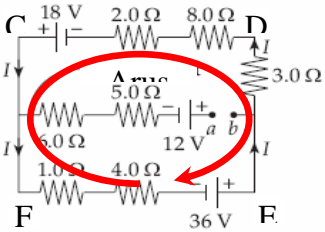

Rangkaian diatas dapat digambar ulang sebagai berikut. Resistansi internal batere digambarkan di luar batere. Buat *loop* dengan arah searah jarum jam seperti arah penelusuran Arus *loop* dimisalkan dalam arah kebalikan arah jarum jam.

Karena cabang tengah dari rangkaian tersebut tidak kontinu maka tidak dilewati arus listrik. Gunakan hukum kedua Kirchhoff untuk *loop* rangkaian bagian luar. Ambil arah penelusuran adalah kebalikan arah

jarum jam. Sehingga arus *I* bertanda positif yaitu searah dengan arah penelusuran.
Sedangkan batere ε_1 = 18V dan ε_3 = 36V bertanda negatif karena berlawanan dengan arah penelusuran yaitu kebalikan arah jarum jam.

$$V_{CDEFC} = V_C - V_C = 0 = \sum I_s R_s - \sum \varepsilon_s$$
$$I(1 + 4 + 3 + 8 + 2) - (-18 - 36) = 0$$
$$I = (54/18)\ A = 3A$$

Jadi, arus yang melewati R_1 sama dengan arus yang melewati R_3 yaitu 3A. Sedangkan arus yang melewati R_2 adalah nol karena rangkaian terputus di antara titik A dan B.

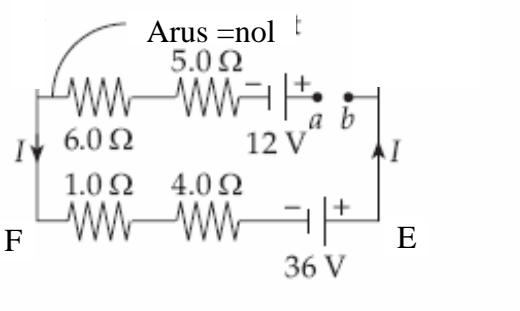

Selanjutnya lakukan penelusuran sesuai arah *afeb* yaitu dari titik A ke arah kebalikan arah jarum jam melalui rang kaian bagian bawah menuju ke B. Guna–kan hukum kedua Kirchhoff yaitu

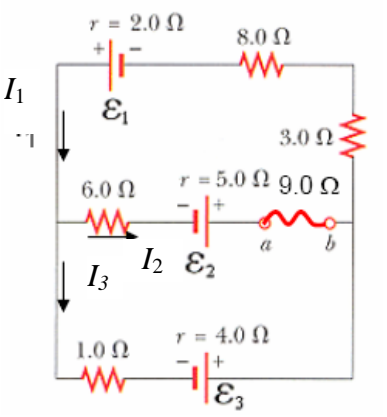

Bila antara titik A dan B diberikan resistansi sebesar 9 Ω, tentukan arus pada setiap cabang dengan menggunakan metode arus cabang.

<u>Penyelesaian :</u>:
Gunakan hukum kedua Kirchhoff untuk kedua *loop*. Tinjau *loop* atas (*loop* 1), lakukan penelusuran dengan arah sejajar dari A kembali ke A, pilih arah arus pada *loop* 1 kebalikan arah jarum jam, seperti pada gambar.

Secara lebih mudah dapat digambar sebagai berikut

Yang memberikan persamaan

$$V_{ACDBA} = 0 = \sum I_s R_s - \sum \varepsilon_s$$

$$0 = -I_1(2 + 8 + 3) - I_2(9 + 5 + 6) - (-\varepsilon_1 - \varepsilon_2)$$

$$I_1(2 + 8 + 3) + I_2(9 + 5 + 6) = -(-18 - 12)$$

$$13I_1 + 20I_2 = 30 \qquad (1)$$

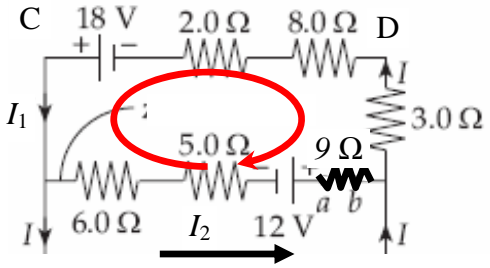

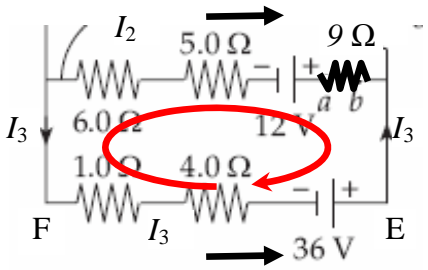

Dengan cara yang sama dilakukan untuk *loop* bawah (kedua) memberikan persamaan

$$V_{ABEFA} = 0 = \sum I_s R_s - \sum \varepsilon_s$$

$$0 = +I_2(9 + 5 + 6) - I_3(1 + 4) - (12 - 36)$$

$$0 = +20\, I_2 - 5\, I_3 + 24 \qquad (2)$$

Hilangkan I_2 dengan mengurangkan (1)×1 dengan (2)×1

$$13I_1 + 20I_2 = 30 \qquad (1)$$

$$\underline{+20\, I_2 - 5\, I_3 = -24} \quad -$$

$$+13\, I_1 + 5\, I_3 = 54 \qquad (3)$$

Dari Hukum Kesatu Kirchhoff di titik cabang berlaku

$$I_1 = I_2 + I_3 \qquad (4)$$

Substitusikan (4) ke Persamaan (3) sehingga

$$+13\,(I_2 + I_3) + 5\,I_3 = 54$$

$$+13\,I_2 + 18\,I_3 = 54 \qquad (5)$$

Hilangkan I_3 dengan menambahkan (5)×5 dengan (3)×18

$$65\,I_2 + 90\,I_3 = 270$$

$$\underline{360\,I_2 - 90\,I_3 = -432} \quad +$$

Jadi $I_2 = -(162/425)$ A = $\boxed{-0{,}38\text{ A}}$ (6)

Substitusikan (6) ke (1) didapat

$$13I_1 + 20I_2 = 30$$

$$13I_1 + 20(-0{,}38\text{ A}) = 30$$

$$I_1 = \frac{20(0{,}38\text{ A})+30}{13} = \boxed{2{,}89\text{ A}} \qquad (7)$$

Jadi $I_1 = 2{,}89$ A

Substitusikan (7) ke (3) didapat

$$+13\,I_1 + 5\,I_3 = 54$$

$$+13\,(2{,}89\text{ A}) + 5\,I_3 = 54$$

$$I_3 = \frac{54 - 13\,(2{,}89\text{ A})}{5} = \boxed{3{,}28\text{ A}}$$

<u>Contoh Soal 14.10</u>

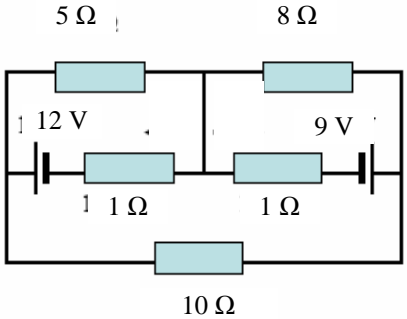

Rangkaian arus searah terdiri atas dua batere $\varepsilon_1 = 12$V; $\varepsilon_2 = 9$V dan lima resistor yang dirangkai seperti pada gambar. Tentukan besar arus pada cabang yaitu I_1, I_2 dan I_3.

<u>Penyelesaian :</u>

Buat tiga *loop* dengan arah searah

Gunakan hukum kedua Kirchhoff untuk masing-masing *loop*.

Untuk *loop* 1, sehingga didapat

$V_{aefa} = 0 = \sum I_s R_s - \sum \varepsilon_s$

$6I_1 - I_3 = 12 \qquad (1)$

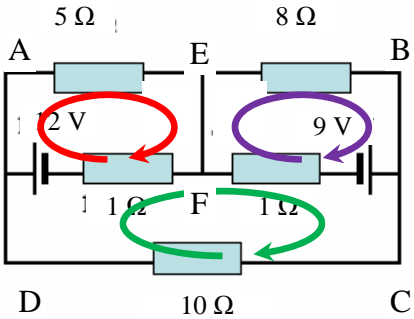

Untuk *loop* kedua

$V_{ebfe} = 0 = \sum I_s R_s - \sum \boldsymbol{\varepsilon_s}$

$(8 + 1)I_2 - I_3 = -9$

$9I_2 - I_3 = -9$ (2)

Untuk *loop* ketiga

$V_{fcdf} = 0 = \sum I_s R_s - \sum \boldsymbol{\varepsilon_s}$

$(1 + 1 + 10)I_3 - I_1 - I_2 = 9 - 12$

$12I_3 - I_1 - I_2 = -3$ (3)

Langkah berikutnya adalah menghilangkan I_3 dengan cara mengurangkan persamaan (1) dengan persamaan (2)

$6I_1 - I_3 = 12$ (1)

$\underline{9I_2 - I_3 = -9}$ (2)

$6I_1 - 9I_2 = 21$

atau

$2I_1 - 3I_2 = 7$ (4)

Hal yang sama dilakukan dengan cara mengurangkan persamaan (1) yang telah dikalikan dengan 12 terhadap persamaan (3)

$72I_1 - 12I_3 = 144$ (1)x12

$\underline{12I_3 - I_1 - I_2 = -3}$ + (3)

$71I_1 - I_2 = 141$

atau

$I_2 = 71\ I_1 - 141$ (5)

Selanjutnya, substitusikan I_2 dari persamaan (5) ke (4) didapat

$2I_1 - 3I_2 = 7$ (4)

$2\ I_1 - 3(71\ I_1 - 141) = 7$

$2\ I_1 - 213\ I_1 = -416$

Jadi $I_a = I_1 = 416/211$ A = $\boxed{1{,}97\text{ A}}$

adalah arus yang lewat titik A. Substitusikan I_1 ke (3) didapat

$I_2 = 71\ I_1 - 141$

$I_2 = 71(416/211\text{ A}) - 141\text{ A} =$

Jadi $I_b = I_2 = \boxed{-1{,}02\text{ A}}$

Tanda (–) menyatakan bahwa arah I_b adalah kebalikan arah jarum jam.

Arus I_3 didapat dengan substitusikan I_1 ke (1) sehingga

$6I_1 - I_3 = 12$

$6(416/211 \text{ A}) - I_3 = 12$

Jadi $I_c = I_3 = \boxed{-0{,}17 \text{ A}}$

Tanda (–) menyatakan bahwa arah I_c adalah kebalikan arah jarum jam.

Contoh Soal 14.11

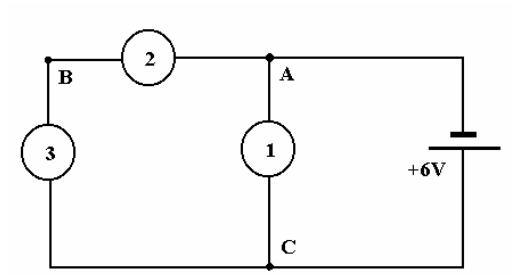

Tiga buah lampu bohlam masing masing dengan resistansi $R = 15\ \Omega$. dihubungkan sebuah batere $\varepsilon = 6$ V.

a. Tentukan resistansi ekivalen (hambatan pengganti) untuk ketiga lampu bohlam.
b. Tentukan arus dari batere
c. Bila kecerahan lampu sebanding dengan daya pada resistor yaitu IR^2, jelaskan lampu bohlam mana yang paling terang nyalanya

Penyelesaian :

Serikan resistor R_2 dan R_3, didapat

$$R_{23} = R_2 + R_3 = 30\ \Omega$$

Kemudian hasil gabungan tersebut paralelkan dengan R_1 yaitu

$$\frac{1}{R_{tot}} = \frac{1}{R_{23}} + \frac{1}{R_1} = \frac{1}{30} + \frac{1}{15} = \frac{1}{10}$$

Jadi nilai resistansi ekivalen (hambatan pengganti) ketiga lampu bohlam tersebut adalah 10 Ω.

Arus daya batere adalah

$$I = \frac{\varepsilon}{R_{tot}} = \frac{6}{10} = 0{,}6\ A$$

Gunakan prinsip dasar bahwa pada sambungan paralel maka nilai tegangannya adalah sama besar, gabungkan dengan hukum Ohm $V = IR$. Untuk kasus ini, berlaku tegangan paralel

$$V_1 = V_{23} = \varepsilon = 6\,V$$

atau

$$I_1 \times R_1 = I_{23} \times R_{23} = 6\,V$$

sehingga

$$I_1 = \frac{V_1}{R_1} = \frac{\varepsilon}{R_1} = \frac{6}{15} = 0{,}4\,A$$

$$I_{23} = \frac{V_{23}}{R_{23}} = \frac{\varepsilon}{R_{23}} = \frac{6}{30} = 0{,}2\,V$$

Terlihat bahwa besarnya I_1 dua kali lebih besar dibandingkan dengan I_{23}.

Karena terangnya sebuah lampu bergantung pada daya $P = RI^2$

Sehingga daya lampu dengan resistor R_1 adalah

$$P_1 = (I_1)^2 \times R_1 = (0{,}4)^2 15 = 2{,}4\,J$$

daya lampu dengan resistor R_2 adalah

$$P_2 = (I_{23})^2 \times R_2 = (0{,}2)^2 15 = 0{,}6\,J$$

daya lampu dengan resistor R_3 adalah

$$P_3 = (I_{23})^2 \times R_3 = (0{,}2)^2 15 = 0{,}6\,J$$

Jadi cabang rangkaian yang memiliki resistansi kecil yaitu dengan resistor R_1 yang dilalui arus yang dua kali lebih besar sehingga memiliki nyala lampu empat kali lebih terang dibandingkan dengan terangnya lampu 2 ataupun lampu 3.

<u>Kegiatan:</u>

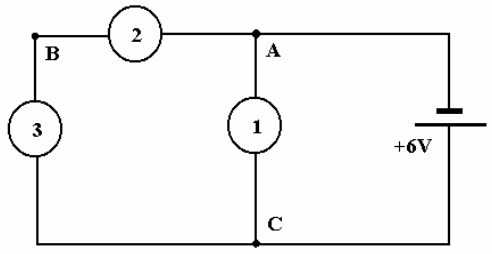

Rangkailah tiga lampu bohlam seperti gambar. Lakukanlah hal hal berikut kemudian amati dan diskusikanlah dengan kawan kawanmu.

a. Setelah ketiga lampu bohlam terpasang dan teramati terangnya. Copotlah lampu bohlam kedua. Catatlah apakah terang lampu bohlam 1 dan 3 berubah terhadap semula. Jelaskan.
b. Hubungkan antara titik A dan B dengan kawat secara langsung, amati dan bandingkanlah terang lampu bohlam 1,2 dan 3. Catatlah apakah terang lampu bohlam 1,2 dan 3 berubah terhadap semula. Jelaskan.

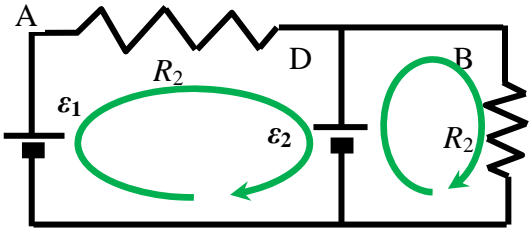

Soal:
Rangkaian arus searah (*dc*) terdiri atas dua batere $\boldsymbol{\varepsilon_1}$ = 12 V; $\boldsymbol{\varepsilon_2}$ = 9 V yang hambatan dalamnya dapat diabaikan, disambungkan dengan dua resistor R_1 =150 Ω ; R_2 = 50 Ω seperti pada gambar.

a. Berapakah beda potensial pada R_2?
b. Berapakah arus pada resistor R_2?
c. Lakukan perhitungan yang sama untuk R_1.

<u>Contoh Soal 14.12</u>

Sebuah batere mobil dengan ggl $\boldsymbol{\varepsilon}$ = 12,6 *volt* memiliki resistansi dalam sebesar 0,08 Ω digunakan menyalakan lampu depan yang memiliki resistansi total 5 Ω (anggap konstan). Berapakah beda potensial di antara kedua ujung lampu bohlam depan.
a. Apabila hanya dibebankan pada batere saja

b. Apabila motor starter digunakan akan mengambil tambahan 35 A dari batere.

Penyelesaian :

a.

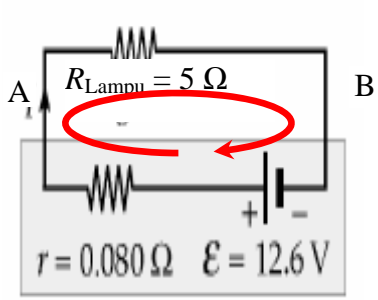

Apabila lampu depan hanya dibebankan pada batere, seperti pada gambar. Gunakan hukum kedua Kirchhoff untuk *loop* tertutup $V_{aba} = \sum I_s R_s - \sum \varepsilon_s$ yaitu

$$+Ir + IR_{lampu} - \varepsilon = 0$$

$$I = \frac{\varepsilon}{r + R_{lampu}} = \frac{12{,}6}{0{,}08 + 5} = \boxed{2{,}48\ A}$$

Sehingga beda potensial pada kedua ujung lampu bohlam adalah

$$\Delta V_{lampu} = IR_{lampu} = (2{,}48A)(5\ \Omega) = \boxed{12{,}4\ V}$$

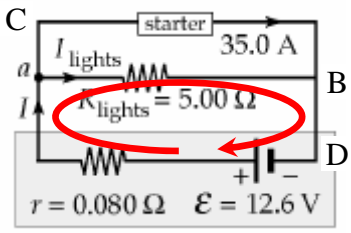

Apabila motor strter dinyalakan, rangkaian listrik yang terjadi adalah seperti pada gambar.

Gunakan hukum pertama Kirchhoff bahwa jumlah arus yang masuk pada titik cabang harus sama dengan jumlah arus yang keluar, yaitu

$$I = I_{lampu} + I_{starter} = I_{lampu} + 35\ A$$

Selanjutnya gunakan hukum kedua Kirchhoff untuk *loop* tertutup bagian bawah rangkaian

$$V_{ABA} = 0 = \sum IR - \sum \varepsilon$$

$$0 = +Ir + I_{lampu}R_{lampu} - \varepsilon$$

Gabungkan kedua persamaan di atas sehingga didapat

$$+(I_{lampu} + 35\ A)r + I_{lampu}R_{lampu} - \varepsilon = 0$$

atau

$$I_{lampu} = \frac{\varepsilon - (35\ A)r}{r + R_{lampu}} = \frac{12{,}6\ V - (35\ A)(0{,}08\ \Omega)}{5\ \Omega + 0{,}08\ \Omega} = \boxed{1{,}93\ A}$$

Beda potensial di antara kedua ujung lampu bohlam mobil adalah

$$\Delta V_{lampu} = I_{lampu}R_{lampu} = (1{,}93\ A)(5\ \Omega) = \boxed{9{,}65\ V}$$

<u>Contoh Soal 14.13</u>

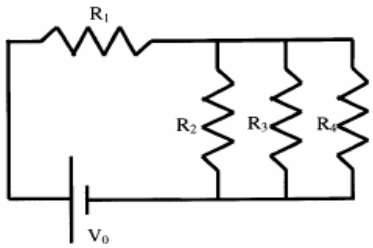

Tiga buah resistor R_2, R_3 dan R_4 dihubungkan secara paralel kemudian diserikan dengan satu resistor R_1 dan diserikan juga dengan batere V_m = 12 V, seperti pada gambar berikut.
Diketahui $R_1 = R$; $R_2 = 2R$; $R_3 = 3R$ dan $R_4 = 6R$. Tentukan

a. Resistansi ekivalen, nyatakan dalam R.
b. Arus I_2 ; I_3 dan I_4 masing masing adalah arus yang secara bertutut–turut melewati R_2, R_3 dan R_4, bila arus yang melewati R_1 adalah I_1 = 6 A

<u>Penyelesaian :</u>

a. Resistansi ekivalen untuk resistor yang diparalel adalah

$$\frac{1}{R_{234}} = \frac{1}{R_2} + \frac{1}{R_3} + \frac{1}{R_4} = \frac{1}{2R} + \frac{1}{3R} + \frac{1}{6R} = \frac{6}{6R} = \frac{1}{R}$$

$$R_{234} = R$$

Resistansi total adalah $R_{tot} = R_1 + R_{234} = R + R = 2R$

Arus total dalam rangkaian adalah

$$I_{tot} = \frac{V_{tot}}{R_{tot}} = \frac{12\ volt}{2R}$$

$$V_{tot} = V_{R_1} + V_{R_{234}} = 12\ volt$$

Karena arus yang lewat R_1 adalah 6 A, maka

$$V_{tot} = V_{R_1} + V_{R_{234}} = 12\ volt$$

$$12 = I_1R_1 + I_{234}R_{234} = 6R + 6R$$

$$R = \boxed{1\Omega}$$

$$V_{234} = 12 - V_1 = 12 - 6 = 6volt$$

$$V_{234} = V_2 = V_3 = V_4 = 6volt$$

$$I_2R_2 = I_3R_3 = I_4R_4 = 6volt$$

$$I_2 = \frac{6\ volt}{2\ \Omega} = \boxed{3\ A}\ ;\quad I_3 = \frac{6\ volt}{3\ \Omega} = \boxed{2\ A}\ ;\ I_4 = \frac{6\ volt}{6\ \Omega} = \boxed{1\ A}$$

<u>Contoh Soal 14.14</u>

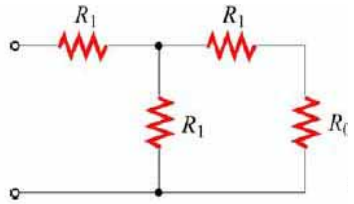

Tinjau rangkaian empat buah resistor, seperti gambar berikut, tentukan nilai R_1 agar nilai total resistansi dalam rangkaian tersebut sama dengan R_0

$$\frac{1}{R'} = \frac{1}{R_1} + \frac{1}{R_0 + R_1}$$

$$= \frac{R_0 + 2R_1}{R_1(R_0 + R_1)}$$

$$R' = \frac{R_1(R_0 + R_1)}{R_0 + 2R_1}$$

Kemudian serikan R' dengan R_1 sehingga didapat

$$R_{total} = R_1 + R' = R_1 + \frac{R_1(R_0 + R_1)}{R_0 + 2R_1}$$

$$= \frac{R_1(R_0 + 2R_1) + R_1(R_0 + R_1)}{R_0 + 2R_1}$$

$$R_{total} = R_0 = \frac{3R_1^2 + 2R_1R_0}{R_0 + 2R_1}$$

$$R_0(R_0 + 2R_1) = 3R_1^2 + 2R_1R_0$$

$$R_0^2 = 3R_1^2$$

$$R_1 = \boxed{\frac{R_0}{\sqrt{3}}}$$

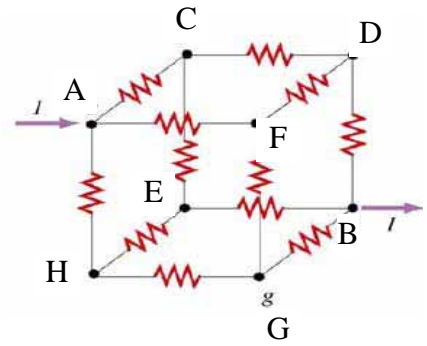

Contoh Soal 14.15

Dua belas resistor dirangkai seperti pada gambar.Tunjukkan bahwa resistansi di antara A dan B adalah $R_{tot\ ab} = 5R/6$

Penyelesaian

Misal arus masuk *I* di A keluar menjadi 3 arus yaitu ac, af, ah masing masing adalah *I/3*, keluar C menuju D dan E menjadi arus CE dan CD sebesar *I/6* sampai di D dilanjutkan ke B kembali menjadi *I/*3 berasal dari EB*;* GB dan DB

$$I_a = 3\,I_{ac} = 6\,I_{cd} = I_{fd} + I_{cd} =$$

$$V_{ab} = V_{ac} + V_{cd} + V_{db} = \frac{I}{3}R + \frac{I}{6}R + \frac{I}{3}R = \frac{5R}{6}I$$

$$V_{ab} = IR_{ab} = \frac{5R}{6}I$$

$$R_{ab} = \boxed{\frac{5R}{6}}$$

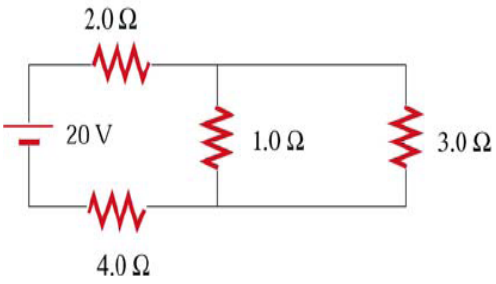

Soal:

a. Dengan mengabaikan resistansi dalam

batere, tentukan arus pada tiap cabang.

b. Hitunglah daya yang setiap resistor

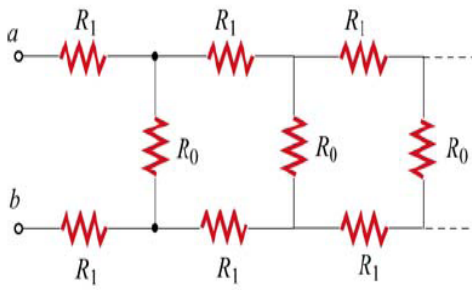

Soal:

Tunjukkan resistansi total adalah $R_{tot} = R_1 + \sqrt{R_1^2 + 2R_1R_0}$

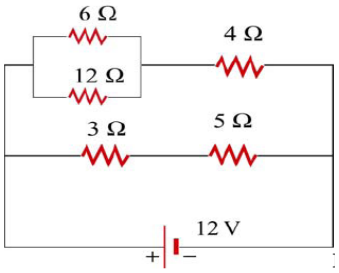

Soal:

Lima resistor disusun seperti gambar berikut, dihubungkan dengan batere ε = 12 volt, tentukan beda potensial pada kedua ujung resistor 5 Ω. (7,5volt)

14.6 Rangkuman

b. Bahan isolator tidak mudah melepaskan ikatan elektronnya, bukan merupakan penghantar yang baik.

c. Isolator padat dapat berubah menjadi konduktor apabla dipanasi. Sifat cairnya memberikan ion bebas sehingga dapat menghantarkan muatan listrik.

d. Resistansi (R) merupakan ukuran daya hambat (perlawanan) bahan terhadap aliran arus listrik, (diukur dalam satuan Ohm (Ω)). Resistansi menghambat aliran muatan listrik.
e. Aliran muatan listrik dalam bahan menghasilkan proses tumbukan yang ditandai berupa kenaikan temperatur bahan, timbulnya panas adalah seperti pada proses terjadinya gesekan antar benda.
f. Kondukor memiliki resistansi rendah, namun isolator memiliki resistansi yang tinggi.
g. Resistansi dapat dinyatakan dengan rumusan $R = \rho L/A$, L adalah panjang dan A adalah luas penampang kawat
h. Arus Listrik Searah (*dc*) adalah arus yang besar dan arah alirnya selalu sama. Arah arus listrik diperjanjikan sama dengan arah gerak muatan positif. Kecepatan derip v_d dapat dipandang sebagai aliran muatan positif yang arahnya sesuai dengan arah medan atau sebagai aliran muatan negatif dalam arah yang berlawanan dengan arah medan listrik E.
i. Jadi resistansi total atau resistansi ekivalen untuk sambungan seri adalah dijumlahakan langsung seluruh resistor yang disambungkan tersebut.

$$R_{seri} = R_1 + R_2$$

j. Sedangkan resistansi rang–kaian resistor yang disambungkan secara paralel adalah

$$\frac{1}{R_{par}} = \frac{1}{R_1} + \frac{1}{R_2}$$

14.7 SOAL UJI KOMPETENSI

Soal 14.1.

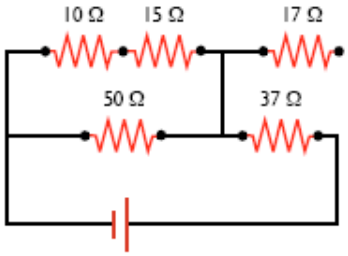

Tentukan resistansi ekivalen (resistansi pengganti) dari lima resistor pada rangkaian disamping.

a. 28 Ω
b. 74 Ω
c. 22 Ω
d. 54 Ω

Soal 14.2.

Hukum Kirchhoff dihasilkan dari dua hukum dasar dalam Fisika yaitu
a. Hukum Kekekalan Energi dan perhitungan Muatan
b. Hukum Kekekalan Energi dan Kekekalan Momentum

c. **Hukum Kekekalan Muatan dan Hukum Kekekalan Energi**
d. Hukum Coulomb dan Hukum Kekekalan Muatan.

Soal 14.3.

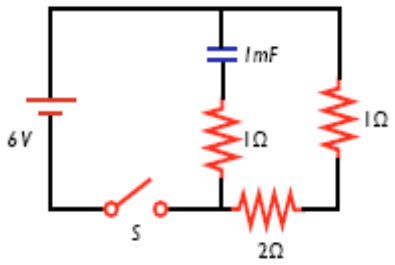

Tinjau rangkaian sebuah kapasitor dirangkai dengan tiga resistor seperti gambar berikut. Bila sakelar *S* ditutup, kemudian dibiarkan dalam waktu yang lebih lebih besar daripada tetapan waktu kapasitor, maka arus pada resistor 2 Ω adalah

a. **2 A**
b. 4 A
c. 3 A
d. 1 A

Soal 14.4.

Tinjau kawat pertama berbentuk silindris dari bahan tembaga, kawat kedua juga terbuat dari bahan yang sama tetapi ukuran panjang dan jejarinya dibuat dua kali ukuran kawat pertama, maka kawat kedua memiliki resistansi

a. sama dengan resistansi kawat pertama
b. dua kali resistansi kawat pertama
c. **setengah resistansi kawat pertama**
d. empat kali resistansi kawat pertama
e. seperempat kali resistansi kawat pertama

Soal 14.5.

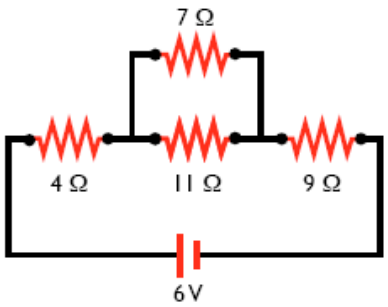

Arus yang melewati resistor 9 Ω pada rangkaian disamping adalah

a. **347 mA**
b. 581 mA
c. 716 mA
d. 1,32 A

Soal 14.6.

Suatu kawat yang dialiri arus listrik memiliki luas penampang irisan yang berubah semakin kecil secara bertahap sepanjang kawat, sehingga bentuk kawat mirip corong yang sangat panjang. Bagaimanakah perubahan kecepatan derip terhadap panjang kawat.

a. Mengecil secara bertahap mengikuti perubahan luas penampang irisan yang juga semakin kecil.
b. Semakin bertambah besar bila luas penampang irisan mengecil
c. Tidak berubah
d. Berubah secara kuadratis terhadap perubahan luas penampang irisan kawat

Soal 14.7.

Suatu pemanggang roti dengan nilai daya 550 W dihubungkan dengan sumber 130 V. Maka arus yang melewati pemanggang adalah

a. 5,04 A
b. 1,83 A
c. 2,12 A
d. 4,23 A

Soal 14.8.

Suatu beda potensial sebesar 11 volt digunakan untuk menghasilkan arus sebesar 0,45 A pada kawat sepanjang 3,8 m. Resistivitas kawat adalah

a. 204 Ω.m
b. $2{,}04\times10^{6}$ Ω.m
c. 2,94 Ω.m
d. $2{,}94\times10^{-4}$ Ω.m

Soal 14.9.

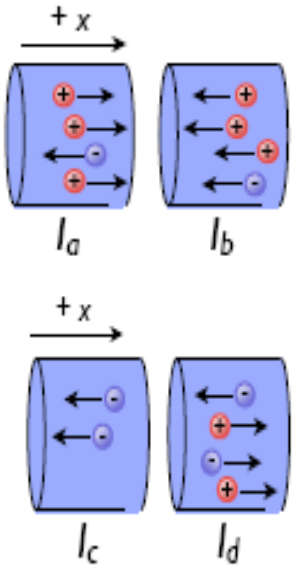

Tinjau muatan positif dan muatan negatif yang bergerak horisontal melalui empat daerah seperti pada gambar. Bila arus positif didefinisikan sebagai muatan positif yang bergerak dalam arah X+. Susunlah urutan besar arus yang melewati empat daerah tersebut dari yang paling tinggi

sampai dengan yang paling
rendah.

a. $I_a > I_c = I_d > I_b$
b. $I_a > I_d > I_c > I_b$
c. $I_d > I_a > I_b > I_c$
d. $I_a > I_d = I_b > I_c$

Soal 14.10.

Dalam rentang waktu 1,37 s muatan berjumlah 1,73 C melewati lampu bohlam. Berapakah jumlah elektron yang lewat dalam waktu 5 s?

a. $8{,}47\times10^{19}$
b. $4{,}58\times10^{17}$
c. $3{,}95\times10^{19}$
d. $7{,}90\times10^{18}$

Penjelasan :

Arus yang mengalir I = (1,73C)/1,37 s = Jumlah muatan per detik.
Muatan satu elektron $1{,}6\times10^{-19}$ C/elektron
Jumlah elektron yang mengalir = $[5\times(1{,}73\text{C})/1{,}37\text{ s}]/[1{,}6\times10^{-19}\text{ C/elektron}]$
= **$3{,}95\times10^{19}$ elektron**

Soal 14.11.

Suatu beda potensial 11 volt digunakan menghasilkan arus 0,45 A dalam kawat serbasama sepanjang 3,8 m dengan jejari 3,8 mm. Tentukan resistivitas kawat tersebut.

a. 200 Ω·m
b. 2,9 Ω·m
c. 2×10^{6} Ω·m
d. $2{,}9\times10^{-4}$ Ω·m

Penjelasan :
Resistansi

$$R = \rho\frac{L}{A}$$

atau

$$\rho = R\frac{A}{L} = \frac{\Delta V}{I}\frac{A}{L} = \left(\frac{11\ volt}{0{,}45\ A}\right)\frac{\pi(3{,}8\times10^{-3}\text{ m})^2}{3{,}8\text{ m}}$$

$$= 2{,}9\times10^{-4}\ \frac{\text{volt.m}}{\text{A}}$$

$$\rho = \boxed{2{,}9\times10^{-4}\ \Omega.\text{m}}$$

Soal 14.12.

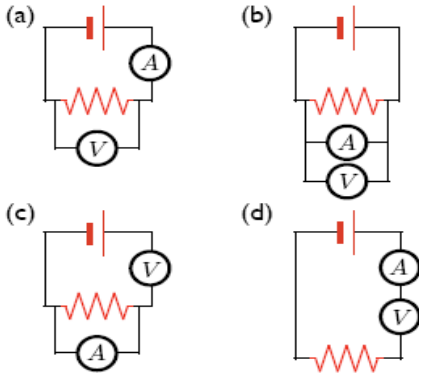

Tinjau salah satu dari empat rangkaian yang tepat apabila digunakan mengukur arus dan tegangan pada resistor? Anggaplah voltmeter, amperemeter dan batere adalah ideal.

- **a. rangkaian (a)**
- b. rangkaian (b)
- c. rangkaian (c)
- d. rangkaian (d)

Soal 14.13.

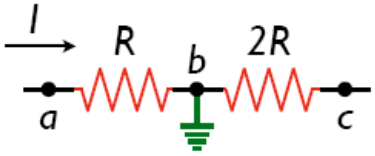

Suatu arus I mengalir pada dua resistor yang besarnya masing masing adalah R dan $2R$ yang terangkai seri seperti pada gambar. Di titik B pada kawat penghubung kedua resistor dikaitkan dengan tanah (*ground*). Tentukan beda potensial antara titik A dan C relatif terhadap tanah.

- a. $V_a = -I\,R$ $\quad V_c = -2I\,R$
- b. $V_a = 0$ $\quad V_c = -3I\,R$
- c. $V_a = +I\,R$ $\quad V_c = +2I\,R$
- **d. $V_a = +I\,R$ $\quad V_c = -2I\,R$**

Penjelasan : $V_{ab} = V_a - V_b = I\,R$ dan $V_b = 0$ sehingga $\boldsymbol{V_a = +I\,R}$
$V_{cb} = V_c - V_b = -2I\,R$ dan $V_b = 0$ sehingga $\boldsymbol{V_c = -2I\,R}$

Soal 14.14.

Untuk mengisi kembali batere 9 volt diperlukan energi $3{,}6\times10^6$ J. Tentukan jumlah elektron yang harus bergerak melewati beda potensial 9 volt hingga penuh.

- a. 1×10^{25} elektron
- **b. 2×10^{24} elektron**
- c. 4×10^{12} elektron
- d. 81×10^{13} elektron

Penjelasan :
Prinsipnya Hukum Kekekalan Energi, energi total untuk mengisi batere sama dengan jumlah energi untuk menggerakkan satu elektron melewati beda potensial 9 volt dikalikan dengan jumlah elektron *n*.
Energi Potensial = $ne\,\Delta V = n\,(1{,}6\times10^{-19}$ Coulomb)(9 volt) = $3{,}6\times10^{6}$ J
Jumlah elektron yang bergerak = n = $(3{,}6\times10^{6}$ J)/$(1{,}6\times10^{-19}$ Coulomb)(9 volt) = **2×10^{24} elektron**

Soal 14.15.

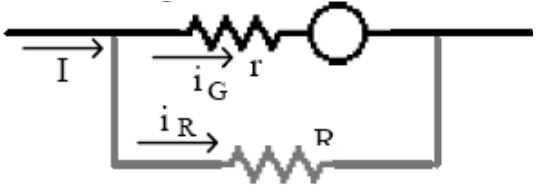

Suatu Glvanometer memiliki resistansi dalam 0,12 Ω; Arus maksimum yang dapat dile– watkan galvanometer adalah 15 μA. Bila galvanometer diran– cang untuk dapat digunakan membaca arus sebesar 1 A, tentukan hambatan *R* yang harus digunakan. [Jawab: 1,8 μΩ]

Soal 14.16.

Dengan mengabaikan resis–tansi dalam batere, tentukan arus pada tiap cabang.

Soal 14.17.

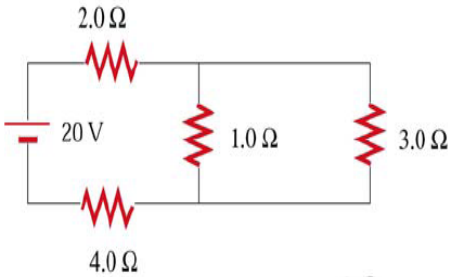

Hitunglah beda potensial pada resistor 2 Ω dan resistor 4 Ω untuk rangkaian pada soal no 2. [Jawab: 160/27) volt dan 320/27) volt]

Soal 14.18.

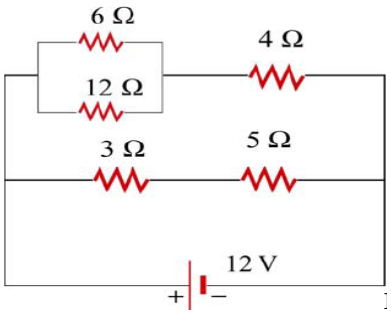

Lima resistor disusun seperti gambar berikut, dihubung-kan dengan batere ε = 12 volt.

Tentukan beda poten-sial
pada kedua ujung resistor
5 Ω. [Jawab: 7,5volt]

Soal 14.19.

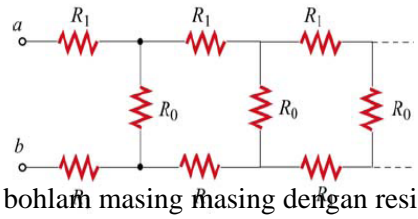

Tunjukkan bahwa resistansi total untuk rangkaian pada Gambar berikut adalah :

$$R_{tot} = R_1 + \sqrt{R_1^2 + 2R_1R_0}$$

Soal 14.20.

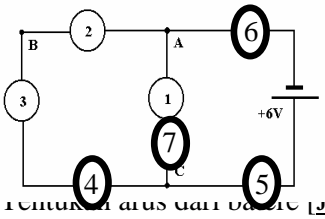

Tujuh buah lampu bohlam masing masing dengan resistansi $R = 15\ \Omega$. dihubung-kan sebuah batere $\varepsilon = 6$ V.

a. en (hambatan pengganti) untuk ketiga
Ω]
b. [Jawab: 0,125 A]

Soal 14.21.

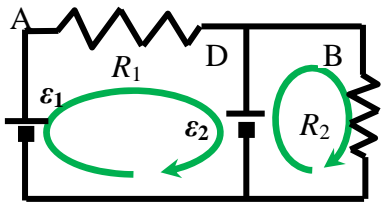

Rangkaian arus searah (*dc*) terdiri atas dua batere $\varepsilon_1 = 12$ V; $\varepsilon_2 = 9$ V yang hambatan dalamnya dapat diabaikan, disambungkan dengan dua resistor $R_1 = 150\ \Omega$; $R_2 = 50\ \Omega$ seperti pada gambar.

a. Berapakah beda potensial pada R_2?
b. Berapakah arus pada resistor R_2?
c. Lakukan perhitungan yang sama untuk R_1.

Soal 14.22.

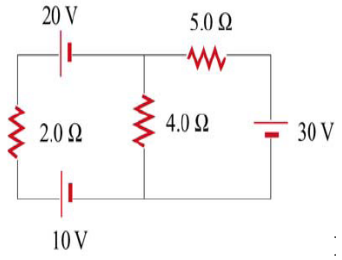

a. Dengan mengabaikan resistansi dalam batere, tentukan arus pada tiap cabang.
   Jawab: $I_1 = -5{,}53\ A$; $I_2 = -5{,}79\ A$

b. Hitunglah beda potensial V_{af} ; V_{be} ; V_{bd}
   Jawab: $V_{af} = 11{,}06\ volt$;
   $V_{be} = 1{,}05$ volt; $V_{bd} = 1{,}05$ volt

DAFTAR PUSTAKA

Tippler, Paul A, 1998, ***Fisika Untuk Sains dan Teknik***, Alih Bahasa Lea Prasetio, Rahmat W Adi, Penerbit Erlangga, Jakarta.

Douglas C Giancoli, ***FISIKA***, Jilid 1 Edisi 5, Alih Bahasa Yulhiza Hanum, Penerbit Erlangga, Jakarta.

Marthen Kanginan, 2006, ***Fisika Untuk SMA Kelas IX,X, dan XI-***, Penerbit Erlangga, Jakarta.

Raymond Serway, et. al, ***Physics for Scientists and Engineers***, Saunders College Publishing, New york.

Dosesn-Dosen Fisika FMIPA ITS, 1998, ***Diktat Fisika Dasar I***, Yanasika ITS.

Lawrence H Van Vlack, ***"Elements of Materials Science and Engineering"*** Addison-Wesley Publishing Company, USA, 1985

William D Callister Jr, ***"Materials Science and Engineering" An Introduction,*** John Willey and Sons, Singapore, 1986

O'Dwyer, John J, 1984, ***College Physics***, Wadsworth, Inc, USA

Lawrence H Van Vlack, ***"Elements of Materials Science and Engineering"*** Addison-Wesley Publishing Company, USA, 1985

William D Callister Jr, ***"Materials Science and Engineering" An Introduction,*** John Willey and Sons, Singapore, 1986

Dikmenjur, ***Bahan Ajar Modul Manual Untuk SMK Bidang Adaptif Mata Pelajaran Fisika***, 2004.

Dra. Etty Jaskarti S, Drs. Iyep Suryana, 1994, ***Fisika untuk SMK Kelompok Teknologi dan Industri Program Studi Belmo***, Tingkat 1 Catur wulan 1,2, dan 3, Penerbit ANGKASA Bandung.

A2

Glosarium

Akurasi: Berkaitan dengan ketepatan, hasil pengukuran yang mendekati nilai sebenarnya.
Angka penting: Angka-angka hasil pengukuran yang terdiri dari angka pasti dan angka taksiran.
Besaran: Sesuatu yang memiliki kuantitas/nilai dan satuan.
Besaran pokok: Besaran yang satuannya didefinisikan sendiri melalui konferensi internasional.
Besaran turunan: Besaran-besaran yang satuannya diturunkan dari besaran pokok.
Dimensi: Salah satu bentuk deskripsi suatu besaran.
Jangka sorong: Alat ukur panjang dengan nonius geser, umumnya memiliki ketelitian hingga 0,1 mm atau 0,05 mm.
Kilogram (kg) Satuan SI untuk massa.
Massa benda: Jumlah materi yang terkandung dalam suatu benda.
Meter (m): Satuan SI untuk panjang.
Mikrometer sekrup: Alat ukur panjang dengan nonius putar, umumnyavmemiliki ketelitian hingga 0,01 mm.
Neraca lengan: Alat ukur massa.
Neraca pegas: Alat ukur gaya, termasuk gaya berat.
Newton (N): Satuan SI untuk gaya.
Nonius: Skala tambahan yang membagi skala utama menjadi nilai/kuantitas lebih kecil.
Panjang: Jarak antara dua titik.
Paralaks: Kesalahan yang terjadi karena pemilihan posisi atau sudut pandang yang tidak tegak lurus.
Pengukuran: Kegiatan membandingkan suatu besaran dengan besaran lain sejenis yang digunakan sebagai satuan.
Presisi: Berkaitan dengan ketelitian, pengukuran yang mengandung ketidak pastian kecil.
Sekon: Satuan SI untuk waktu.
Skala terkecil: Skala pada alat ukur yang nilainya paling kecil, dibatasi oleh dua garis skala yang paling dekat.

SI Sistem Internasional: sistem satuan yang berbasis sistem metrik.
Stopwatch: Alat pengukur waktu.
Termometer: Alat pengukur temperatur.
Waktu: Selang antara dua kejadian atau peristiwa.

Besaran: Sesuatu yang dapat diukur dan dinyatakan dengan angka.
Besaran scalar:

- Besaran yang cukup dinyatakan dengan suatu angka.
- Besaran yang hanya memiliki besar (nilai) saja.

Besaran vector:

- Besaran yang harus dinyatakan dengan suatu angka dan arah
- Besaran yang memiliki arah dan besar (nilai)

Gerak jatuh bebas: Gerak suatu benda yang dijatuhkan dari suatu ketinggian tanpa kecepatan awal
Gerak lurus beraturan: Gerak benda pada garis lurus yang pada selang waktu sama akan menempuh jarak yang sama.
Gerak lurus berubah beraturan Gerak benda yang lintasannya pada garis lurus dengan perubahan kecepatan tiap selang waktu adalah tetap.
Gerak vertical: Gerak suatu benda pada arah vertikal terhadap tanah, yang selama geraknya benda itu dipengaruhi oleh gaya gravitasi bumi.
Gerak vertikal ke atas: Gerak benda yang dilempar vertikal ke atas dengan kecepatan awal tertentu. Pada kasus gerak vertical ke atas terdapat dua kejadian yaitu gerak vertical naik dan gerak vertikal turun.
Gerak vertikal ke bawah: Gerak benda yang dilempar vertikal ke bawah dengan kecepatan awal tertentu
Gradien: Kemiringan suatu garis/kurva
Jarak: Panjang lintasan sesungguhnya yang ditempuh oleh suatu benda dalam waktu tertentu, dan tidak bergantung pada arah sehingga jarak selalu memiliki tanda positif (+).
Kedudukan: Letak suatu materi yang dinyatakan terhadap suatu titik sembarang (titik acuan).
Kuadran: Daerah pada sumbu koordinat yaitu di atas sumbu x positif dan di sebelah kanan sumbu y positif.

Lintasan:

- Jalan yang dilalui suatu materi/benda yangbergerak.
- Titik berurutan yang dilalui suatu benda yang bergerak.

Percepatan: Penambahan kecepatan per satuan waktu.

Perpindahan: Perubahan kedudukan awal dan akhir suatu benda karena adanya perubahan waktu dan tidak bergantung pada jalan mana yang ditempuh oleh benda.

Pewaktu ketik (ticker timer): Alat yang dapat digunakan untuk menentukan kelajuan sesaat dan percepatan suatu benda yang bergerak.

Titik acuan: Titik pangkal pengukuran.

Perlambatan: Pengurangan kecepatan per satuan waktu.

Gerak melingkar beraturan Gerak yang lintasannya melingkar dengan kelajuan konstan.

Kecepatan linier: Kecepatan gerak melingkar yang arahnya selalu tegak lurus jari-jari lingkaran.

Kecepatan sudut: Perpindahan sudut persatuan waktu

Percepatan sentripetal: Perubahan kecepatan persatuan waktu pada gerak melingkar yang arahnya selalu ke pusat lingkaran.

Gaya sentripetal: Gaya yang mengakibatkan percepatan sentripetal.

Percepatan sentrifugal: Percepatan yang dihasilkan adanya gaya sentrifugal.

Gaya sentrifugal: Gaya inersial yang besarnya sama dan arahnya berlawanan dengan gaya sentripetal. Berdasarkan hukum III Newton gaya setrifugal dan gaya sentripetal merupakan pasangan gaya aksi dan reaksi.

Kelembaman: Mempertahankan dalam keadaan semula baik dalam keadaan bergerak maupun diam.

Gaya Merupakan besaran vektor yang mempunyai nilai besar dan arah, misalnya berat mempunyai nilai 10 m/s^2 arahnya menuju kepusat bumi.

Gaya aksi: Gaya yang diberikan oleh benda pertama kepada benda kedua.

Gaya reaksi: Gaya yang diberikan benda kedua sebagai akibat adanya gaya oleh benda pertama, yang mempunyai besar sama dengan gaya aksi tetapi arahnya berlawanan.

Percepatan: Merupakan vektor yang dapat menyebabkan kecepatan berubah seiring perubahan waktu.
Gaya Normal: Gaya yang ditimbulkan oleh suatu benda pada suatu bidang dan bidang memberikan gaya reaksi yang besarnya sama dengan berat benda yang arahnya tegak lurus bidang.
Gaya Gesek: Merupakan gaya akibat dari gesekan dua buah benda atau lebih yang arah berlawanan dengan arah gerak benda.
Koefisien gesek: Perbandingan antara gaya gesek dengan gaya normal.
Massa: Jumlah materi yang dikandung suatu benda.
Berat: Merupakan gaya yang disebabkan adanya tarikan bumi, sehingga arahnya menuju ke pusat dan besarnya merupakan perkalian antara massa dan percepatan grafitasi.
Usaha: Hasil kali besar perpindahan dengan komponen gaya yang sejajar dengan perpindahan benda.
Gaya: Suatu tarikan atau dorongan yang dapat mengakibatkan perubahan bentuk dan arah gerak pada suatu benda.
Perpindahan: Perubahan kedudukan suatu benda karena mendapat pengaruh gaya.
Joule: Satuan energi dalam MKS atau SI.
Erg: Satuan energi dalam CGS.
Daya: Usaha persatuan waktu.
Watt: Salah satu satuan daya.
Pk: Satuan daya kuda.
Energi Potensial: Energi yang dimiliki oleh suatu benda karena kedudukan.
Energi Kinetik: Energi yang dimiliki oleh suatu benda karena kecepatan.
Energi Mekanik: Penjumlahan antara energi potensial dengan energi
kinetik pada sistem tertentu.
Gaya Konservatif: Gaya yang tidak bergantung pada lintasannya namun hanya pada posisi awal dan akhir.
Gaya non Konservatif: Gaya yang bergantung pada lintasannya.
Momentum: Ukuran kesukaran untuk memberhentikan suatu benda yang sedang bergerak.
Impuls: Perubahan momentum yang dialami benda.
Koefisien Restitusi: Ukuran Kelentingan atau elastisitas suatu

Arus Listrik Searah : Jumlah muatan positif yang mengalir dalam suatu bahan atau media per satuan waktu dari suatu titik yang memiliki potensial listrik tinggi ke titik yang berpotensial listrik rendah.

Medan Listrik: Besar Medan Listrik disuatu titik P didefini-sikan sebagai besar gaya listrik per satuan muatan di titik P tersebut.

Resistor merupakan salah satu elemen listrik yang memiliki sifat mngubah energi listrik menjadi energi panas. Sehingga energi listrik tersebut tidak dapat dipulihkan menjadi energi listrik kembali secara langsung.

Resistansi merupakan sifat intrinsik suatu bahan yang memberikan hambatan terha-dap aliran muatan listrik di dalam suatu bahwa atau materi.

Resistivitas merupakan sifat suatu bahwa untuk mem-berikan hambatan terhadap laju aliran muatan listrik di dalam suatu bahwa. Resis-tivitas merupakan sifat intrin-sik yang tidak bergantung pada ukuran dan berat benda.

Beda Potensial Listrik: dapat dimengerti secara lebih mudah dengan cara sebagai berikut Bila diantara dua titik memiliki Beda Potensial sebesar satu volt, berarti bahwa untuk memindahkan muatan satu Coulomb diantara kedua titik tersebut diperlukan energi sebesar satu joule.

Kecepatan derip merupakan nilai laju total perjalanan muatan di dalam suatu bahan atau materi.

Dielektrik: zat yang dapat digunakan untuk memperbesar kapasitansi kapasitor

Kapasitor: piranti elektronik yang terbuat dari dua buah bahan konduktor dan berfungsi untuk menyimpan energi.

Permitivitas: kemampuan suatu bahan untuk menerima fluks listrik

Generator Listrik pada arus bolak balik merupakan sumber tegangan yang digunakan memberikan aliran arus listrik bolak balik. Pengertian bolak balik terkait dengan nilai arus atau tegangan yang dihasilkan selalu berubah terhadap waktu secara sinusoida. Tegangan yang dihasilkan bernilai $+V_{\text{maks}}$ sampai dengan $-V_{\text{maks}}$. Atau kalau yang dihasilkan generator adalah arus listrik maka akan bernilai antara $+I_{\text{maks}}$ sampai dengan $-I_{\text{maks}}$.

Arus listrik bolak balik dapat dihasilkan oleh adanya jumlah fluks magnet yang dilingkupi oleh suatu kumparan. Agar proses perubahan fluks magnet tersebut dapat dilakukan secara berulang maka digunakan sistem pemutaran terhadap kumparan tersebut. Hal ini pulalah yang mengakibatkan arus atau tegangan yang dihasilkan adalah sinusoida.

Hukum Kirchhoff dapat dikelompokkan menjadi dua yaitu Hukum Kesatu Kirchhoff yang menyatakan bahwa muatan yang masuk suatu titik cabang adalah kekal. Artinya jumlah muatan yang masuk sama dengan jumlah muatan yang keluar. Rumusan ini banyak digunakan menyelesaikan soal dengan tipe rangkaian sederhana. Tetapi bila terkait dengan rangkaian yang rumit, dapat digunakan hukum kedua Kirchhoff. Hukum kedua Kirchhoff pada prinsipnya merupakan penerapan hukum kekekalan energi listrik dalam suatu rangkaian. Artinya energi yang diberikan oleh baterei atau suatu sumber energi listrik maka seluruhnya akan digunakan oleh rangkaian tersebut.

Gaya gerak listrik (GGL) merupakan kemampuan suatu bahan untuk memberikan beda potensial contohnya adalah baterei. Artinya bila kedua ujung baterei dihubungkan dengan suatu resistor maka akan terdapat beda potensial pada kedua ujung resistor tersebut. Hal ini berarti baterei memberikan energi pada resistor yaitu untuk menggerakkan muatan listrik di dalam resistor.

“Halaman ini sengaja dikosongkan”

ISBN 978-602-8320-26-9
ISBN 978-602-8320-29-0

Buku ini telah dinilai oleh Badan Standar Nasional Pendidikan (BSNP) dan telah dinyatakan layak sebagai buku teks pelajaran berdasarkan Peraturan Menteri Pendidikan Nasional Nomor 45 Tahun 2008 tanggal 15 Agustus 2008 tentang Penetapan Buku Teks Pelajaran yang Memenuhi Syarat Kelayakan untuk digunakan dalam Proses Pembelajaran.

HET (Harga Eceran Tertinggi) Rp. 17,402,00